Leer la Hora en Relojes Analógicos (H)

Nombre: _____ Fecha: _____

Lea cada hora y escríbala en el espacio debajo del reloj.

1.

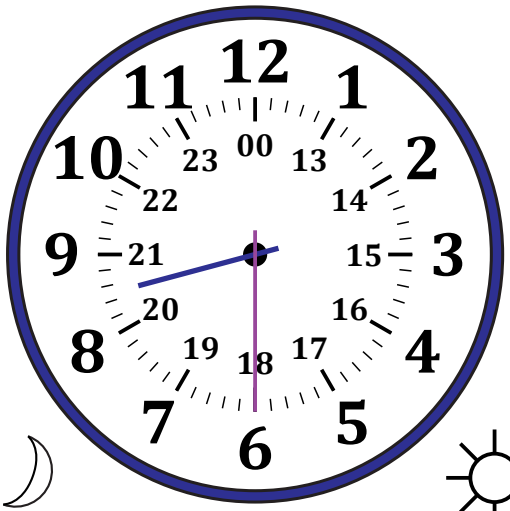

Medianoche Mediodía

_____

2.

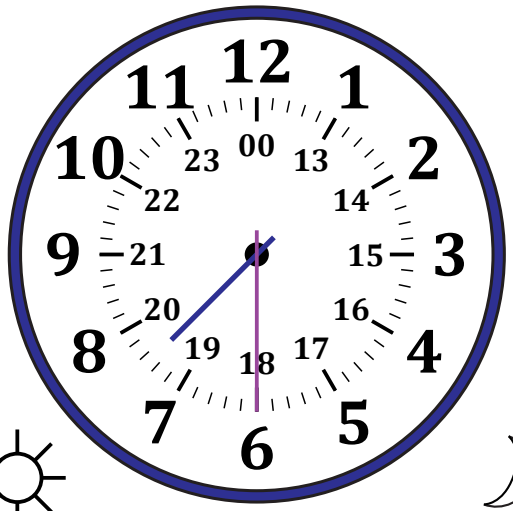

Mediodía Medianoche

_____

3.

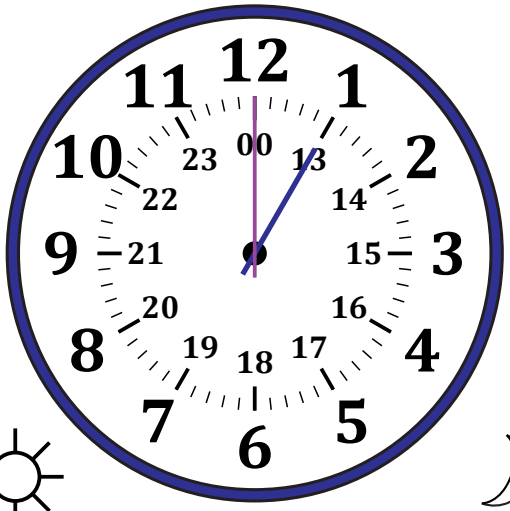

Mediodía Medianoche

_____

4.

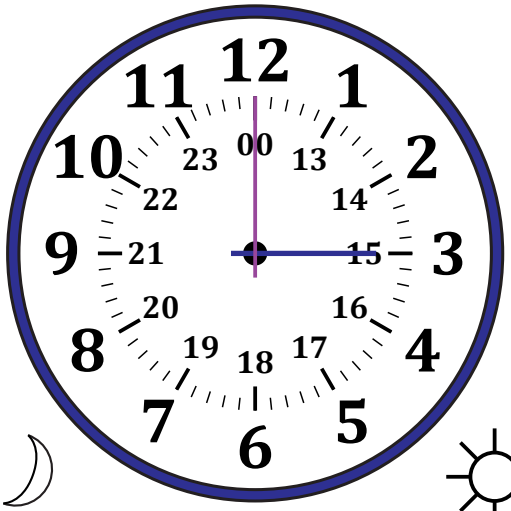

Medianoche Mediodía

_____

Leer la Hora en Relojes Analógicos (H) Respuestas

Nombre: _____ Fecha: _____

Lea cada hora y escríbala en el espacio debajo del reloj.

1.

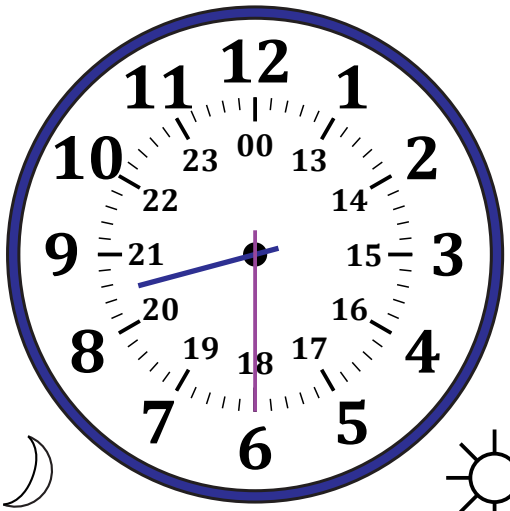

Medianoche Mediodía

08:30

2.

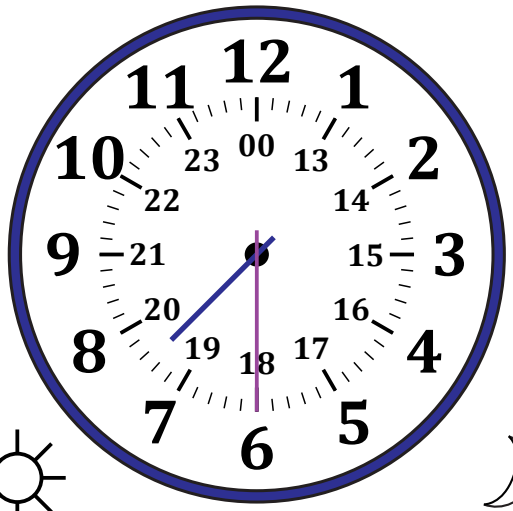

Mediodía Medianoche

19:30

3.

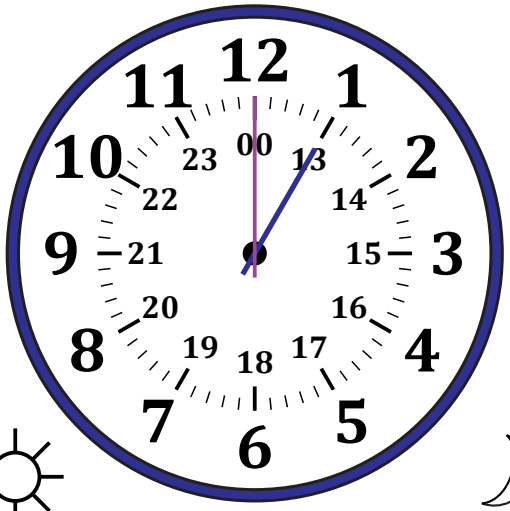

Mediodía Medianoche

13:00

4.

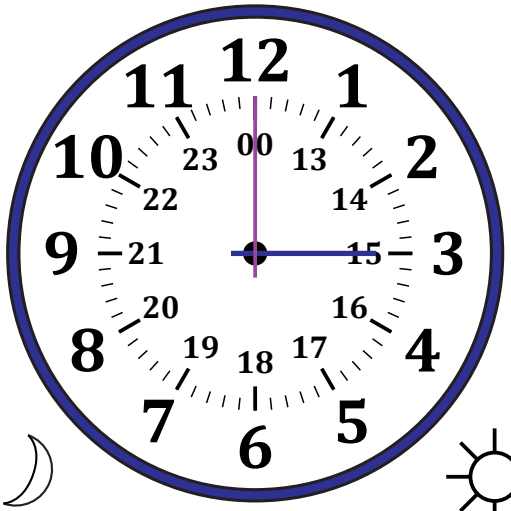

Medianoche Mediodía

03:00