Dibujar la Hora en Relojes Analógicos (I)

Nombre: _____ Fecha: _____

Dibuje cada hora en el reloj que tiene encima.

1.

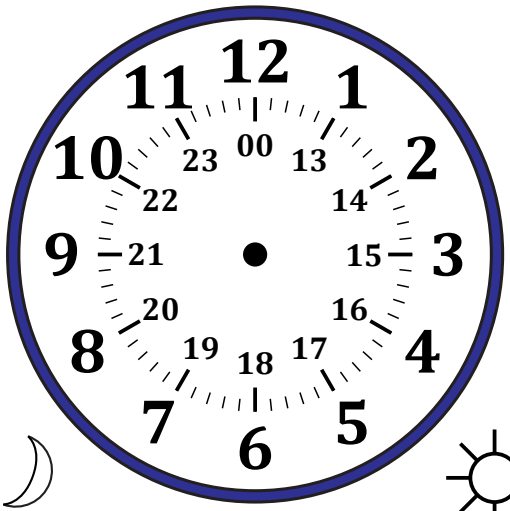

Medianoche Mediodía

00:00

2.

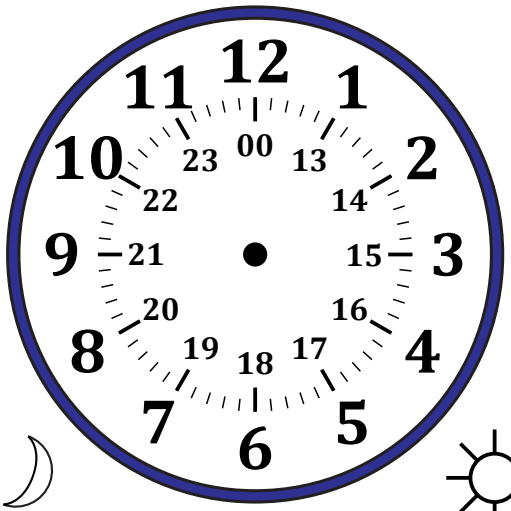

Medianoche Mediodía

11:00

3.

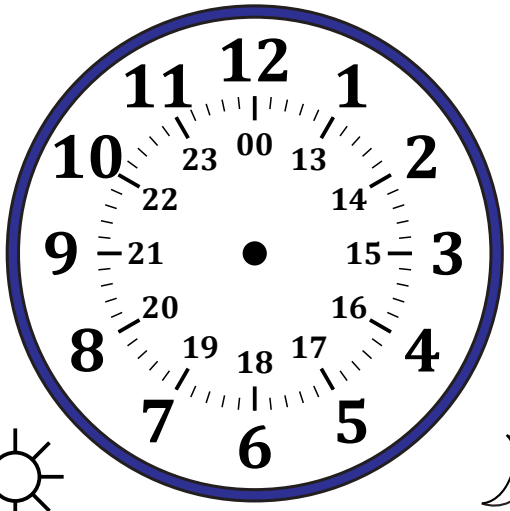

Mediodía Medianoche

12:00

4.

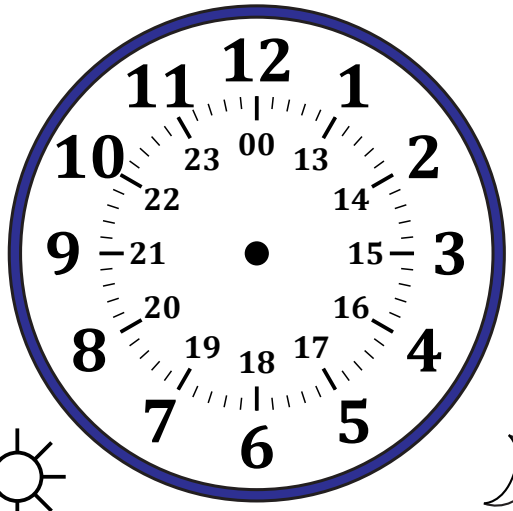

Mediodía Medianoche

21:00

Dibujar la Hora en Relojes Analógicos (I) Respuestas

Nombre: _____ Fecha: _____

Dibuje cada hora en el reloj que tiene encima.

1.

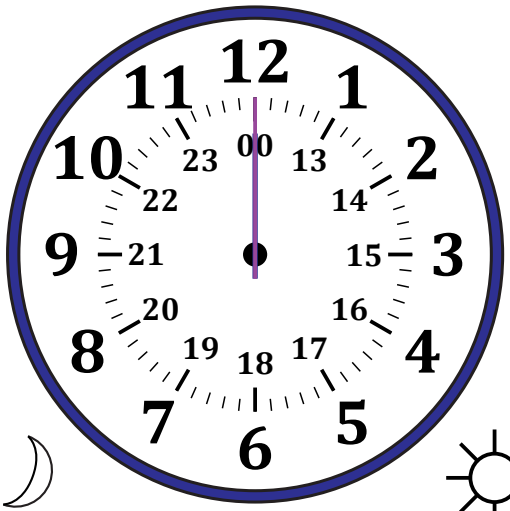

Medianoche Mediodía

00:00

2.

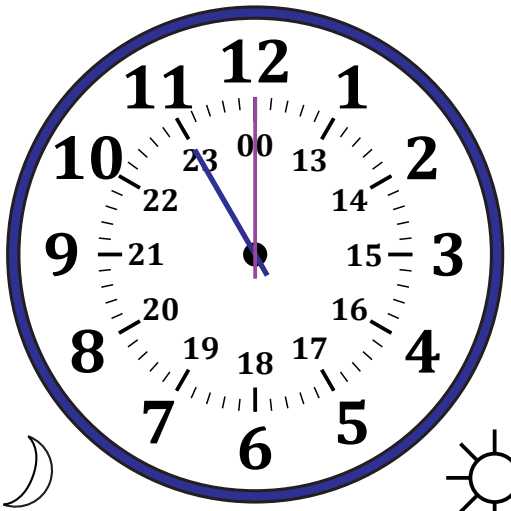

Medianoche Mediodía

11:00

3.

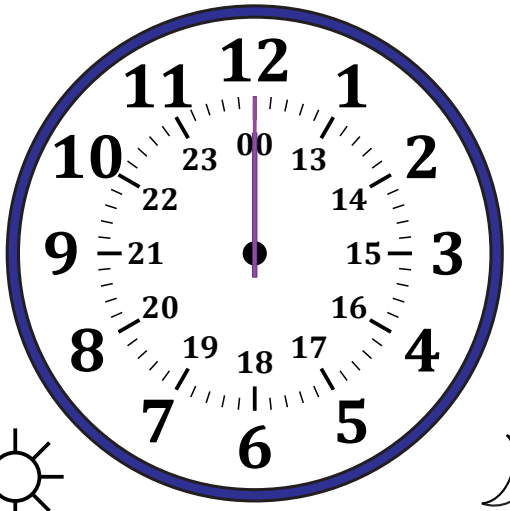

Mediodía Medianoche

12:00

4.

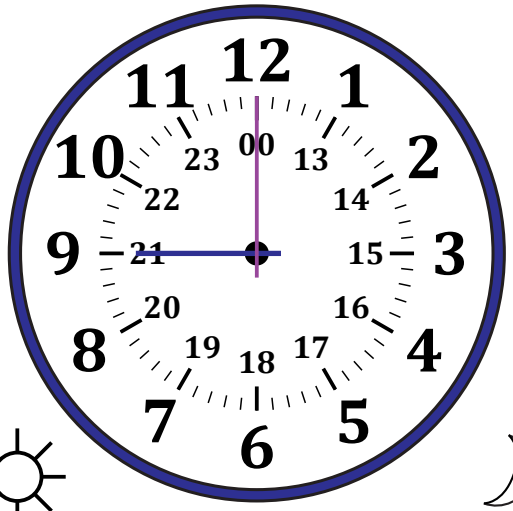

Mediodía Medianoche

21:00