Dibujar la Hora en Relojes Analógicos (C)

Nombre: _____ Fecha: _____

Dibuje cada hora en el reloj que tiene encima.

1.

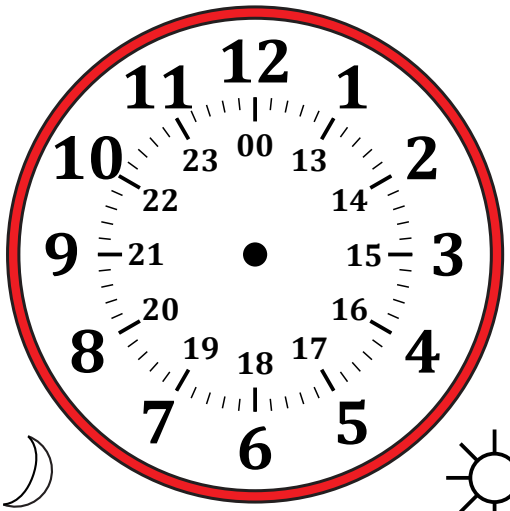

Medianoche Mediodía

02:05:00

2.

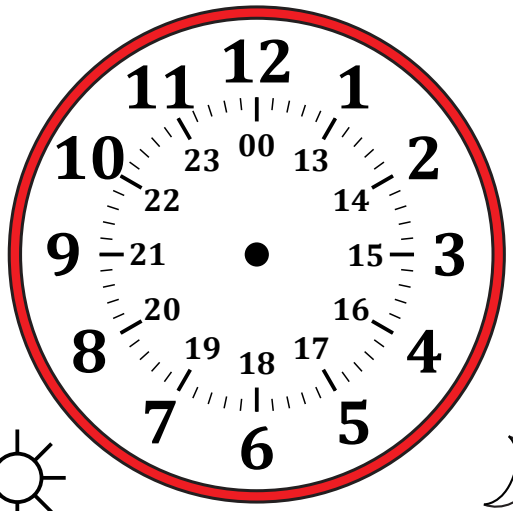

Mediodía Medianoche

19:09:30

3.

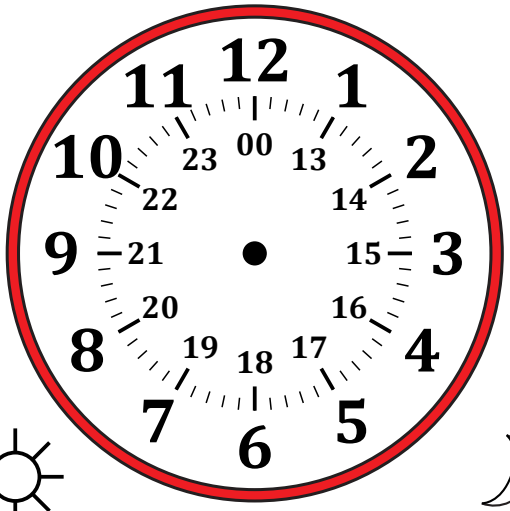

Mediodía Medianoche

15:45:00

4.

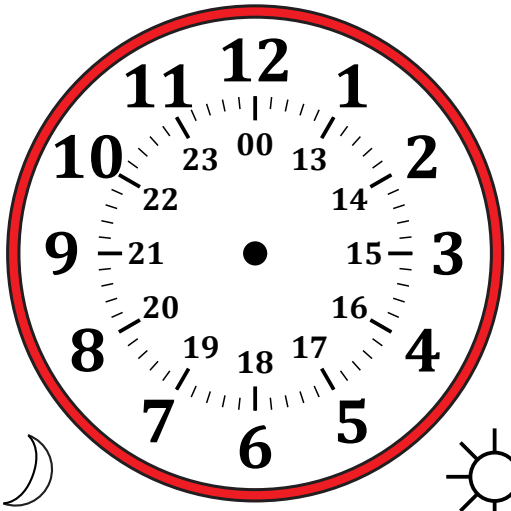

Medianoche Mediodía

07:40:30

Dibujar la Hora en Relojes Analógicos (C) Respuestas

Nombre: _____ Fecha: _____

Dibuje cada hora en el reloj que tiene encima.

1.

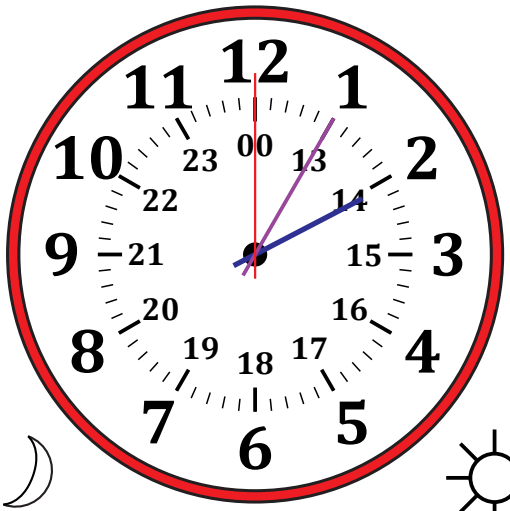

Medianoche Mediodía

02:05:00

2.

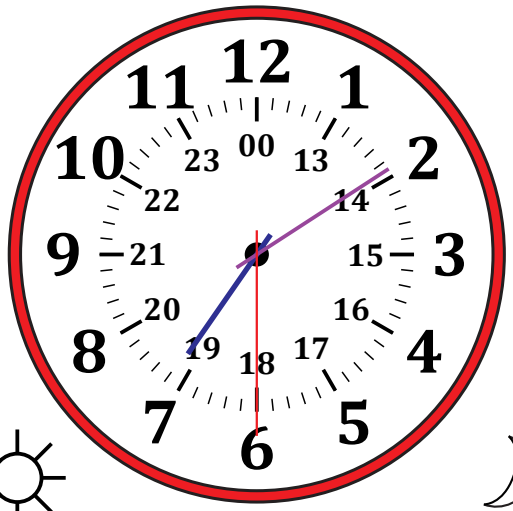

Mediodía Medianoche

19:09:30

3.

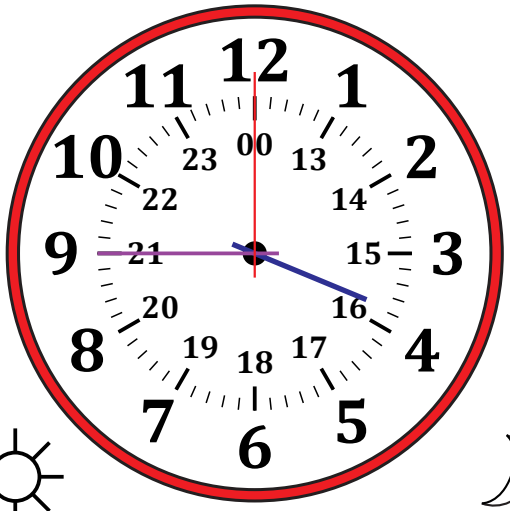

Mediodía Medianoche

15:45:00

4.

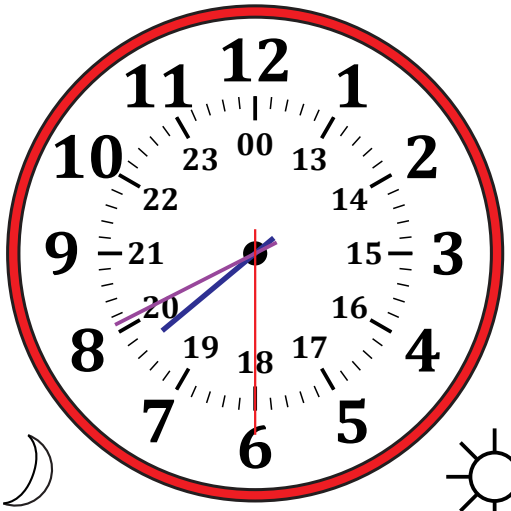

Medianoche Mediodía

07:40:30