Dibujar la Hora en Relojes Analógicos (B)

Nombre: _____ Fecha: _____

Dibuje cada hora en el reloj que tiene encima.

1.

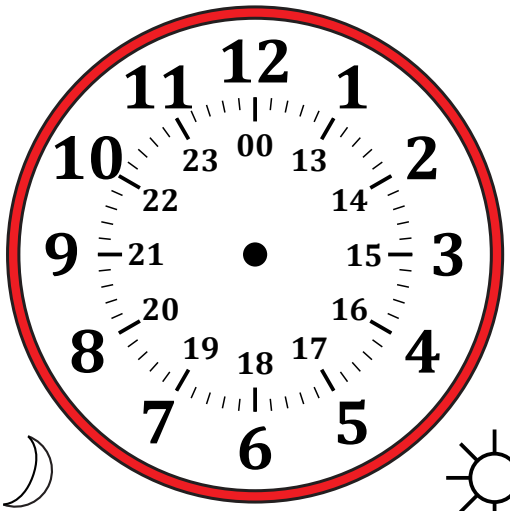

Medianoche Mediodía

05:14:00

2.

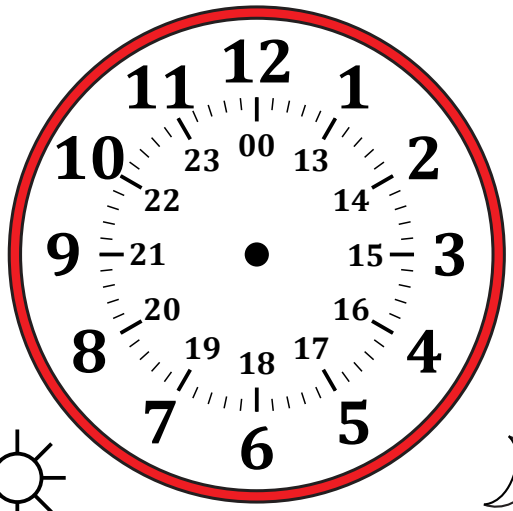

Mediodía Medianoche

13:38:00

3.

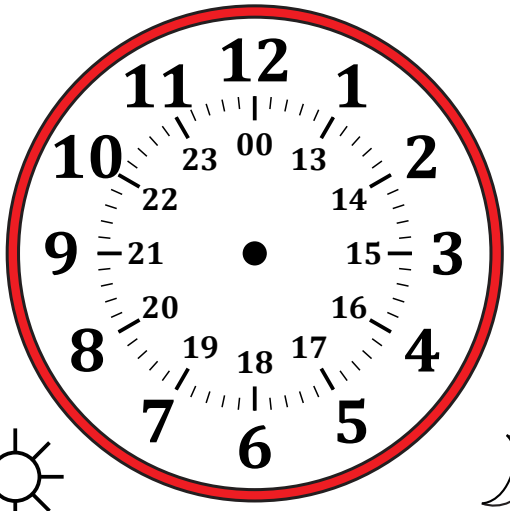

Mediodía Medianoche

22:32:30

4.

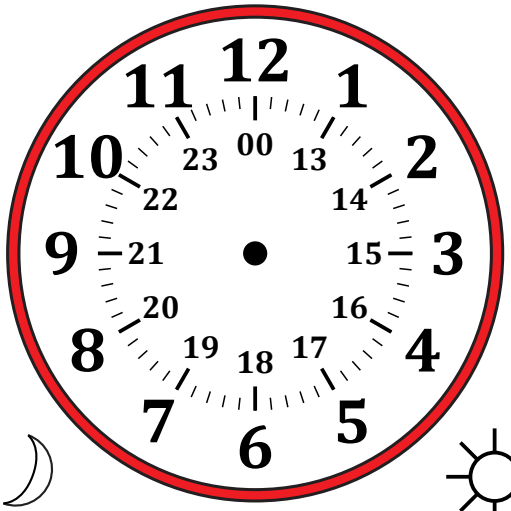

Medianoche Mediodía

08:11:30

Dibujar la Hora en Relojes Analógicos (B) Respuestas

Nombre: _____ Fecha: _____

Dibuje cada hora en el reloj que tiene encima.

1.

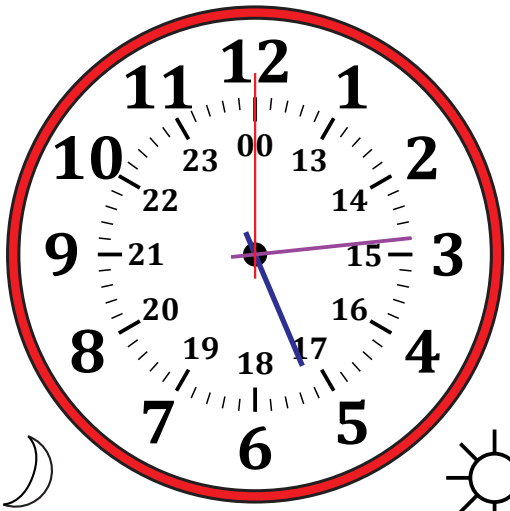

Medianoche Mediodía

05:14:00

2.

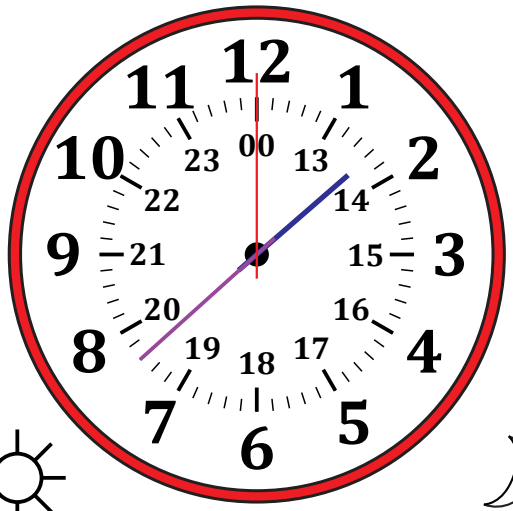

Mediodía Medianoche

13:38:00

3.

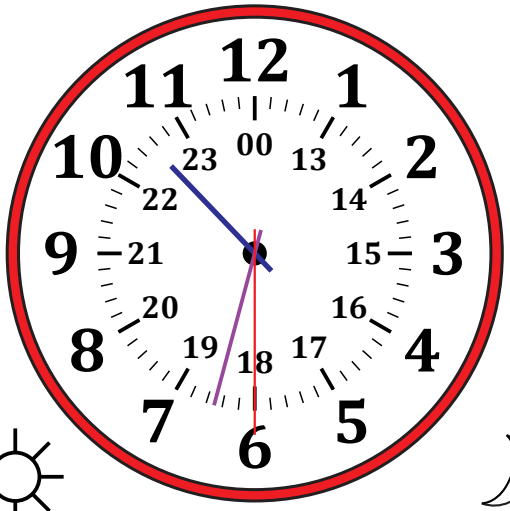

Mediodía Medianoche

22:32:30

4.

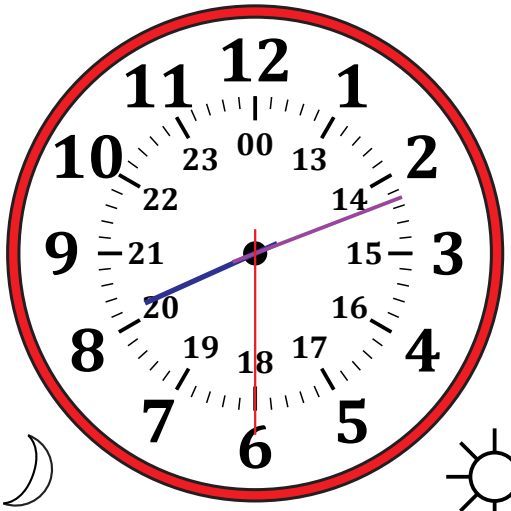

Medianoche Mediodía

08:11:30