Dibujar la Hora en Relojes Analógicos (A)

Nombre: _____ Fecha: _____

Dibuje cada hora en el reloj que tiene encima.

1.

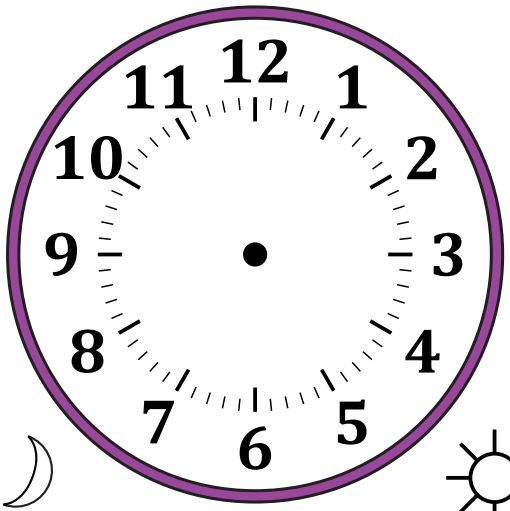

Medianoche Mediodía

9:03 AM

2.

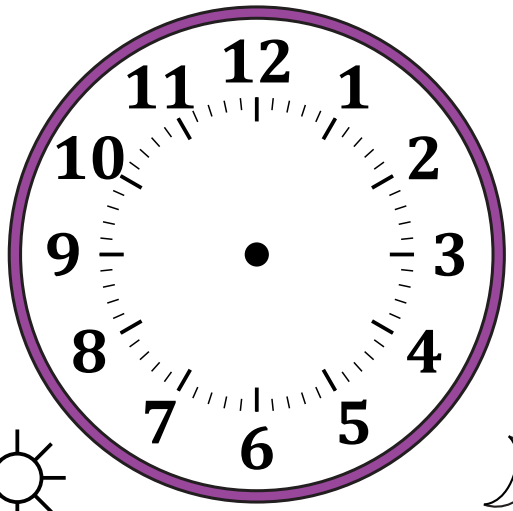

Mediodía Medianoche

1:40 PM

3.

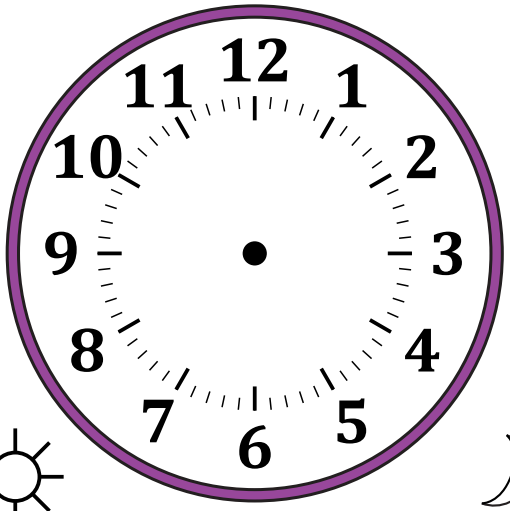

Mediodía Medianoche

6:08 PM

4.

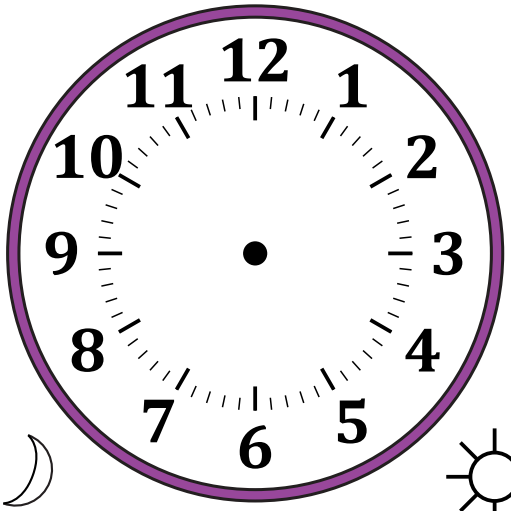

Medianoche Mediodía

3:40 AM

Dibujar la Hora en Relojes Analógicos (A) Respuestas

Nombre: _____ Fecha: _____

Dibuje cada hora en el reloj que tiene encima.

1.

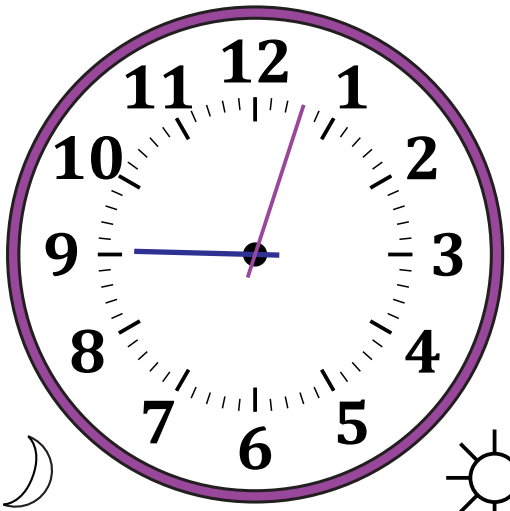

Medianoche Mediodía

9:03 AM

2.

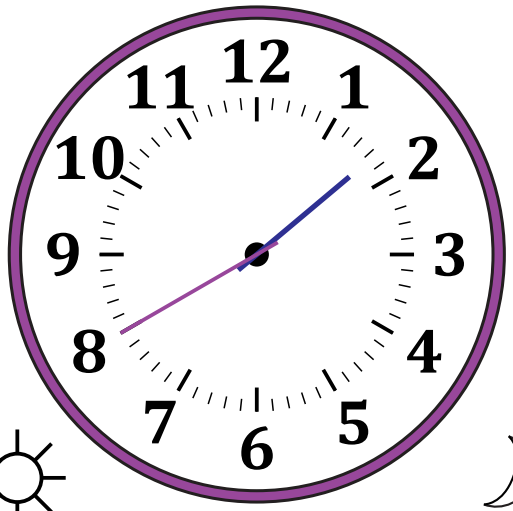

Mediodía Medianoche

1:40 PM

3.

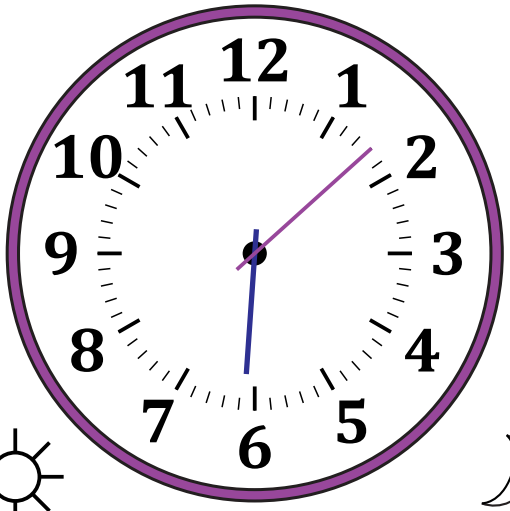

Mediodía Medianoche

6:08 PM

4.

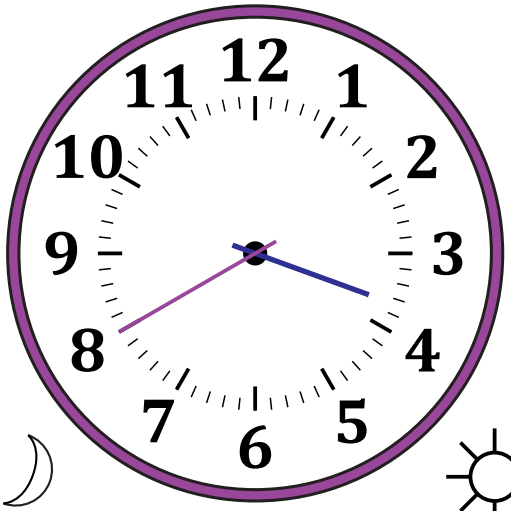

Medianoche Mediodía

3:40 AM

Dibujar la Hora en Relojes Analógicos (B)

Nombre: _____ Fecha: _____

Dibuje cada hora en el reloj que tiene encima.

1.

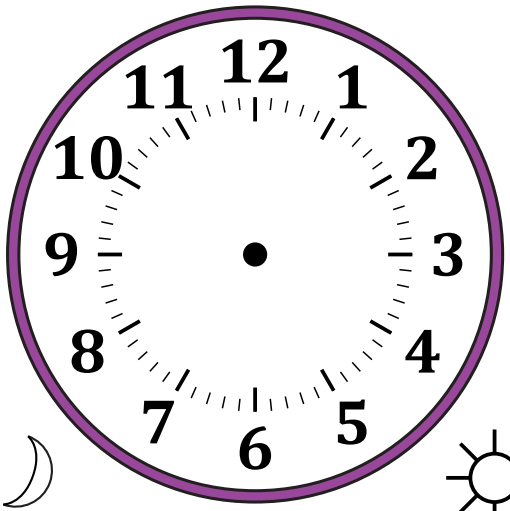

Medianoche Mediodía

6:18 AM

2.

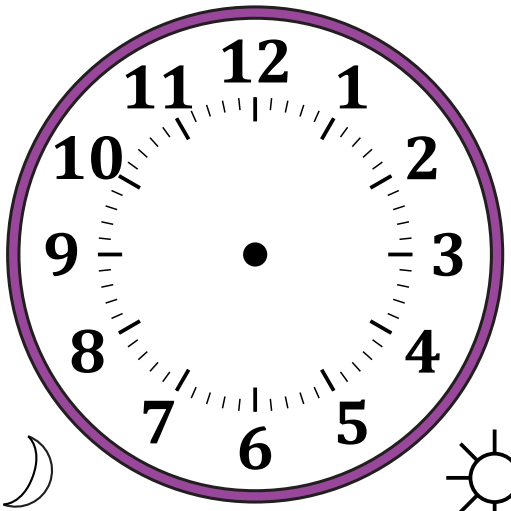

Medianoche Mediodía

4:51 AM

3.

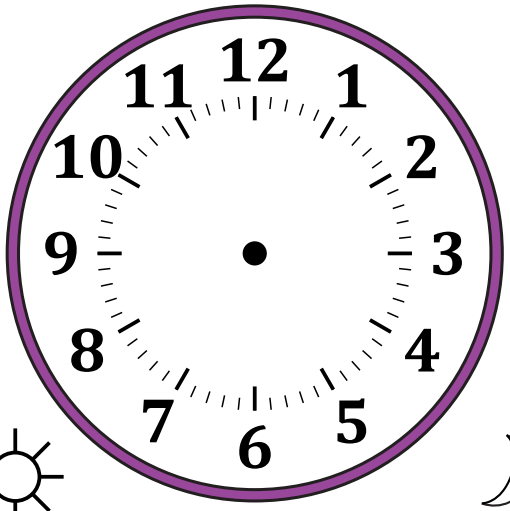

Mediodía Medianoche

1:51 PM

4.

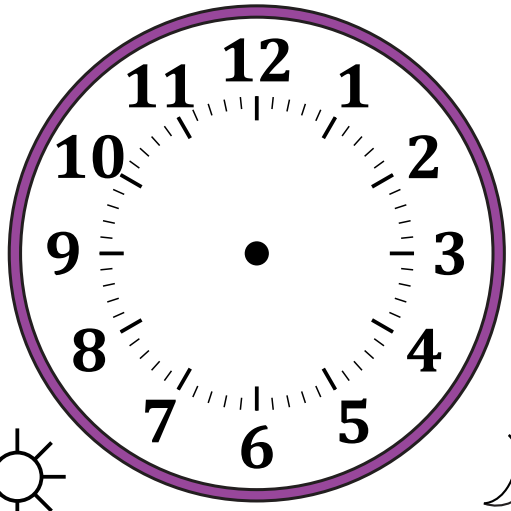

Mediodía Medianoche

11:32 PM

Dibujar la Hora en Relojes Analógicos (B) Respuestas

Nombre: _____ Fecha: _____

Dibuje cada hora en el reloj que tiene encima.

1.

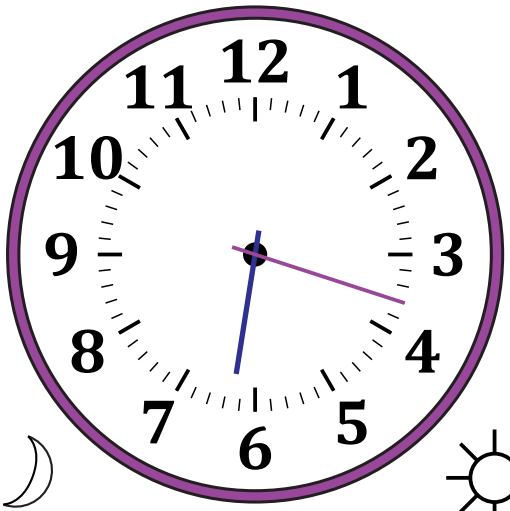

Medianoche Mediodía

6:18 AM

2.

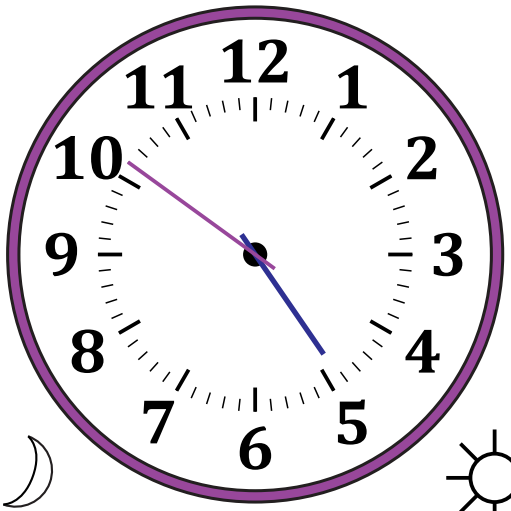

Medianoche Mediodía

4:51 AM

3.

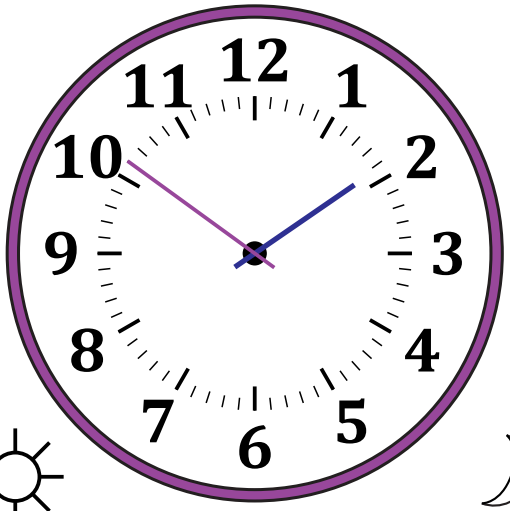

Mediodía Medianoche

1:51 PM

4.

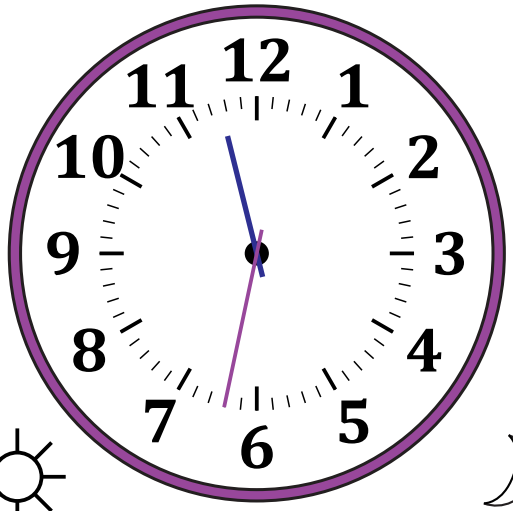

Mediodía Medianoche

11:32 PM

Dibujar la Hora en Relojes Analógicos (C)

Nombre: _____ Fecha: _____

Dibuje cada hora en el reloj que tiene encima.

1.

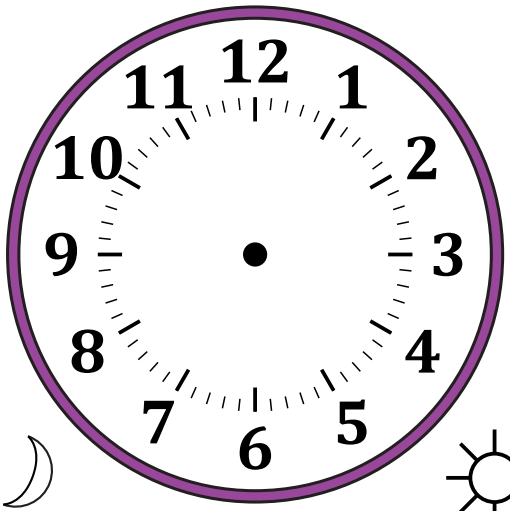

Medianoche Mediodía

11:53 AM

2.

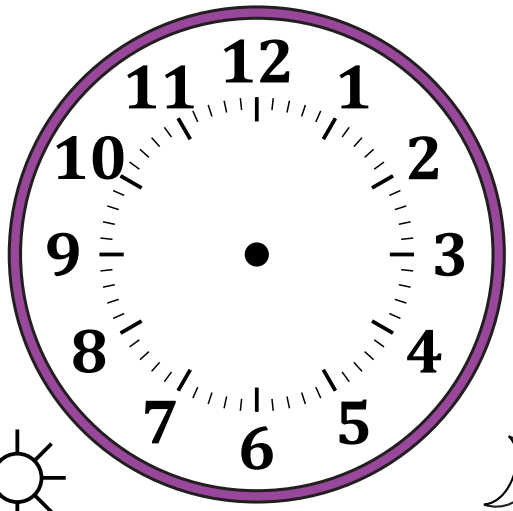

Mediodía Medianoche

10:15 PM

3.

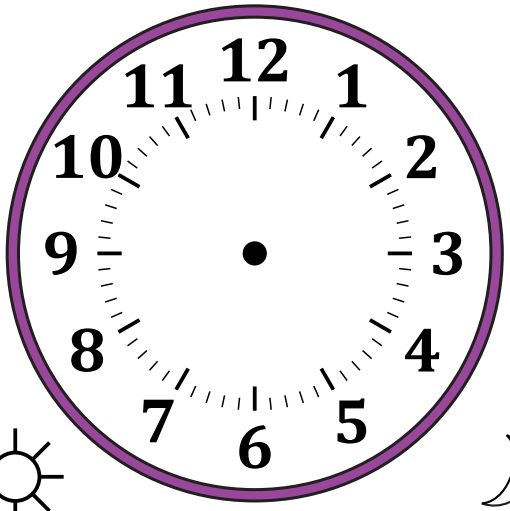

Mediodía Medianoche

5:05 PM

4.

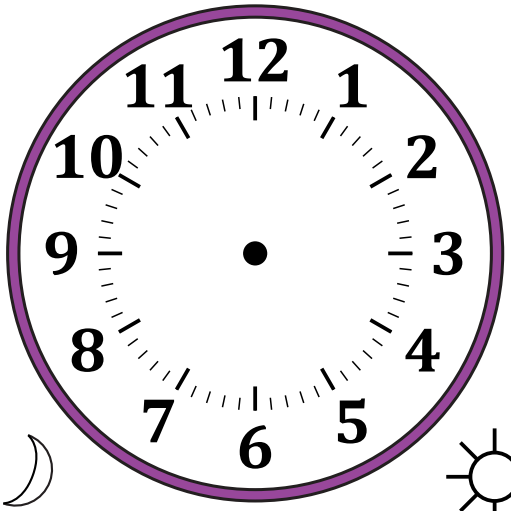

Medianoche Mediodía

1:09 AM

Dibujar la Hora en Relojes Analógicos (C) Respuestas

Nombre: _____ Fecha: _____

Dibuje cada hora en el reloj que tiene encima.

1.

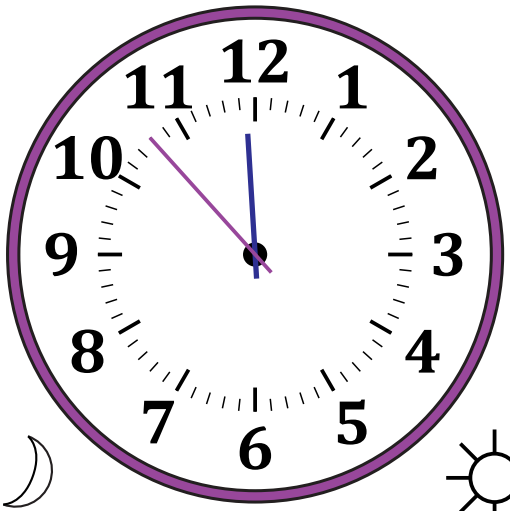

Medianoche Mediodía

11:53 AM

2.

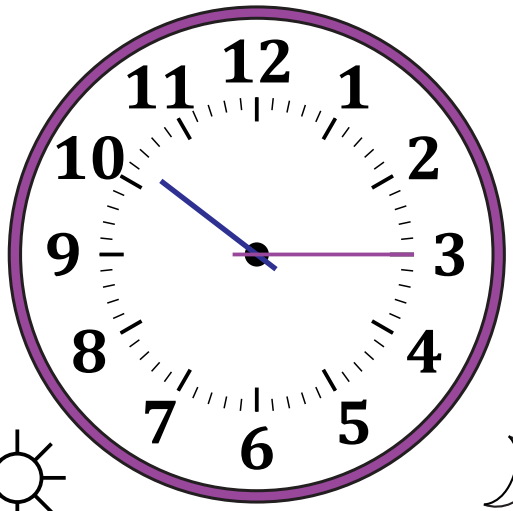

Mediodía Medianoche

10:15 PM

3.

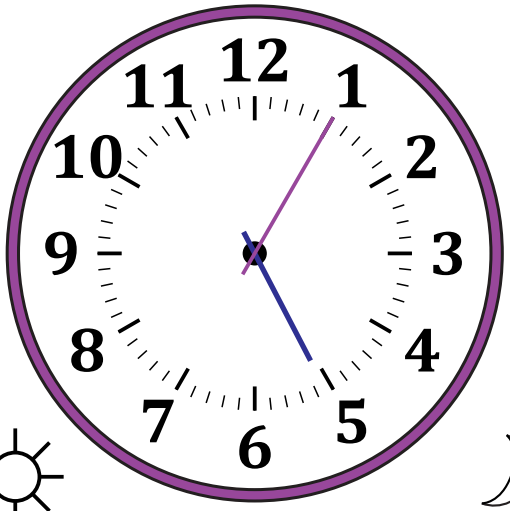

Mediodía Medianoche

5:05 PM

4.

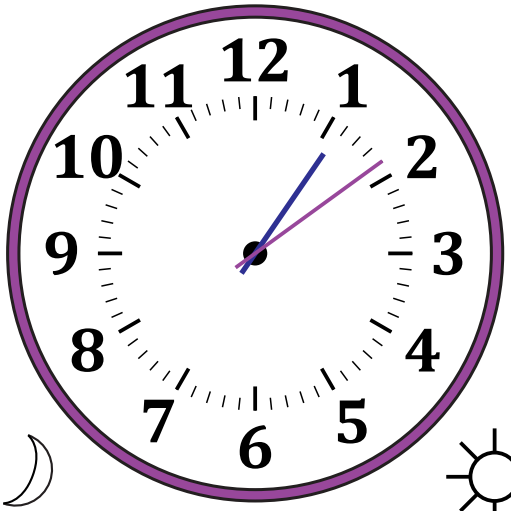

Medianoche Mediodía

1:09 AM

Dibujar la Hora en Relojes Analógicos (D)

Nombre: _____ Fecha: _____

Dibuje cada hora en el reloj que tiene encima.

1.

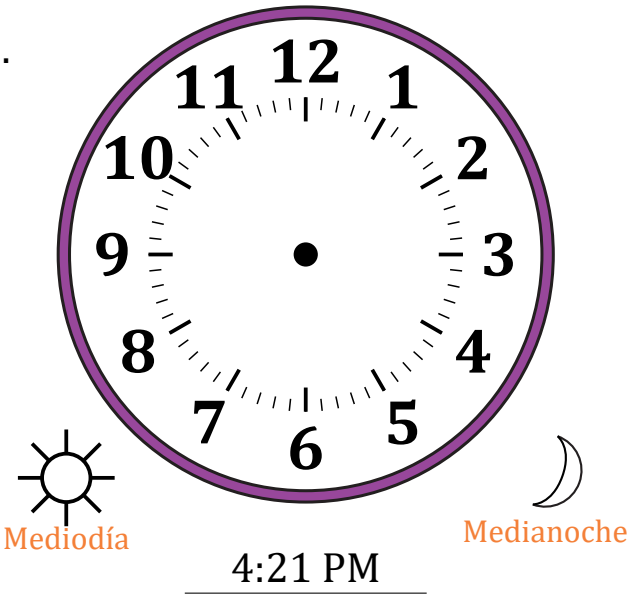

4:21 PM

2.

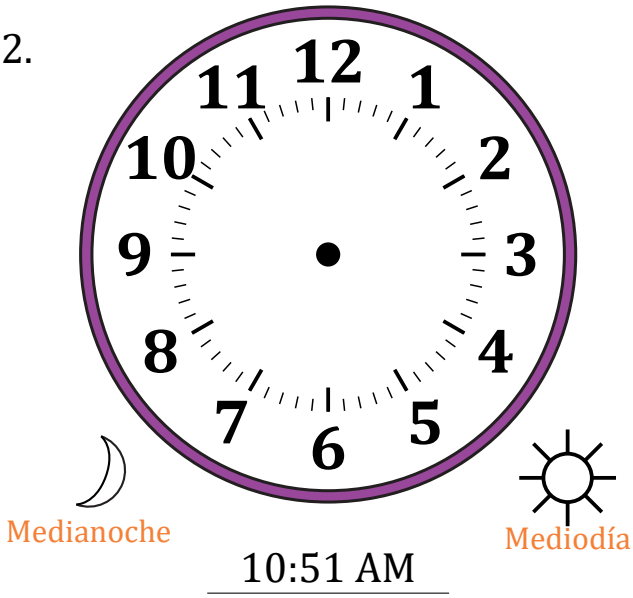

10:51 AM

3.

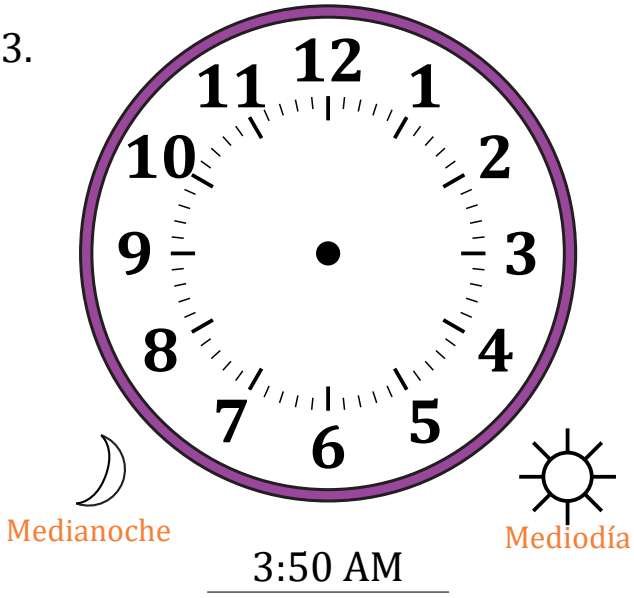

3:50 AM

4.

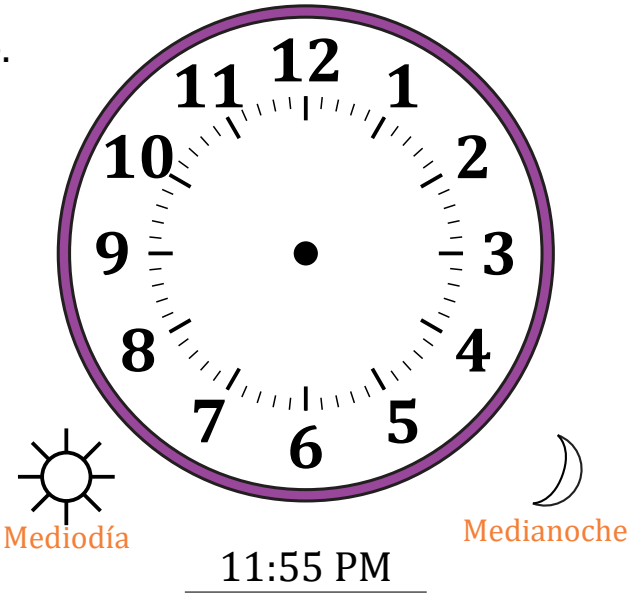

11:55 PM

Dibujar la Hora en Relojes Analógicos (D) Respuestas

Nombre: _____ Fecha: _____

Dibuje cada hora en el reloj que tiene encima.

1.

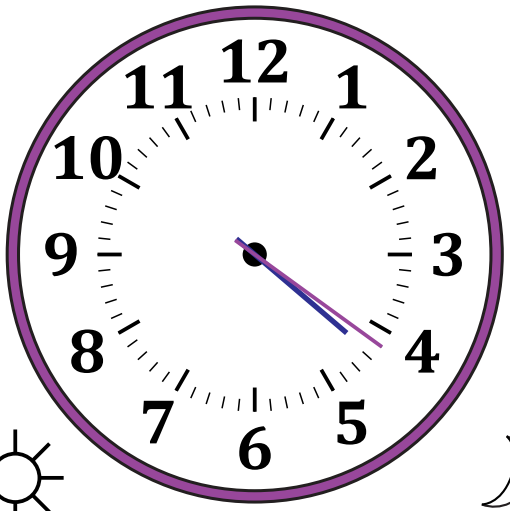

Mediodía Medianoche

4:21 PM

2.

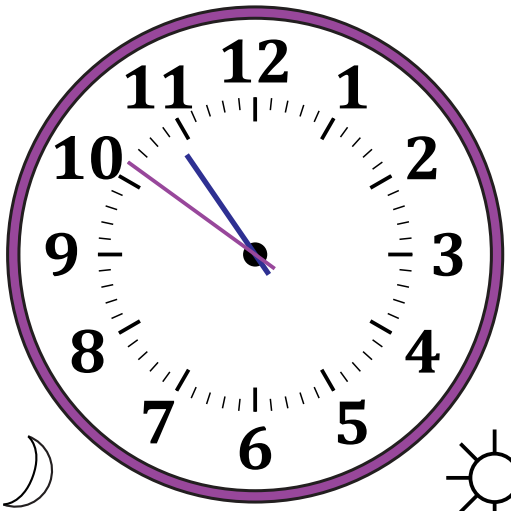

Medianoche Mediodía

10:51 AM

3.

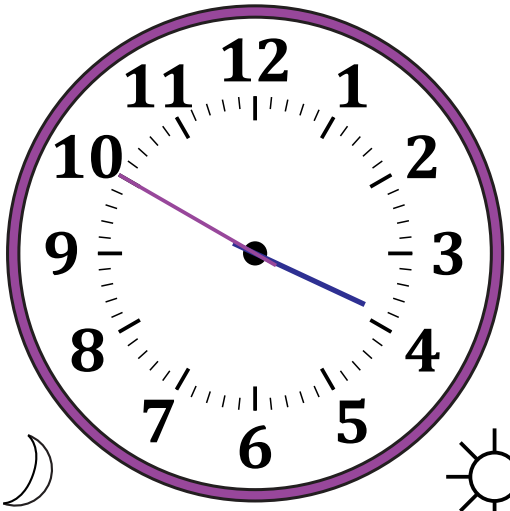

Medianoche Mediodía

3:50 AM

4.

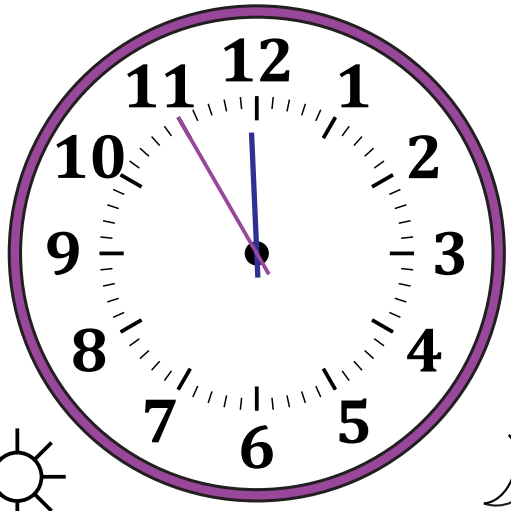

Mediodía Medianoche

11:55 PM

Dibujar la Hora en Relojes Analógicos (E)

Nombre: _____ Fecha: _____

Dibuje cada hora en el reloj que tiene encima.

1.

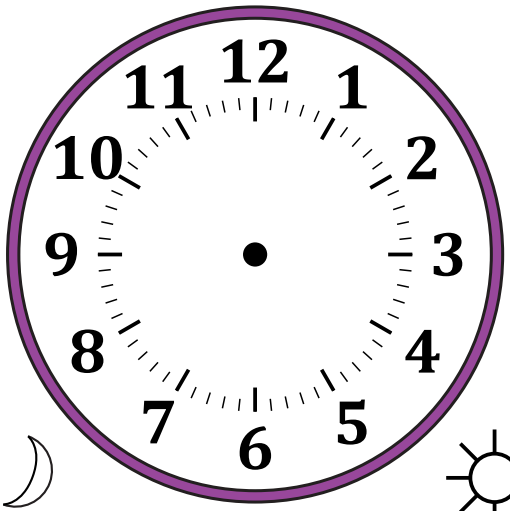

Medianoche Mediodía

7:02 AM

2.

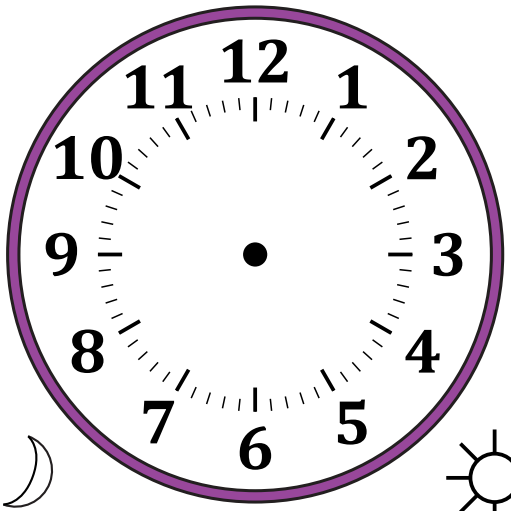

Medianoche Mediodía

5:25 AM

3.

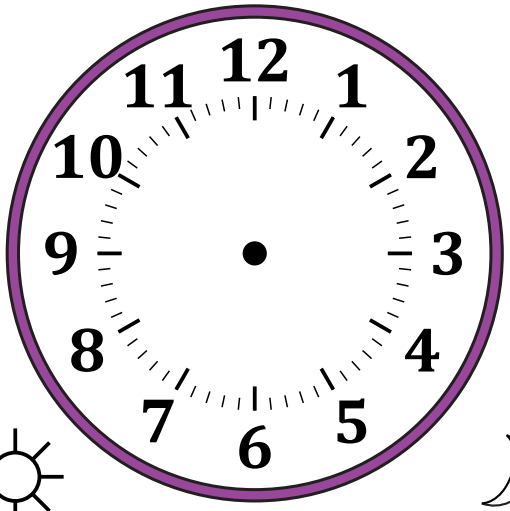

Mediodía Medianoche

10:38 PM

4.

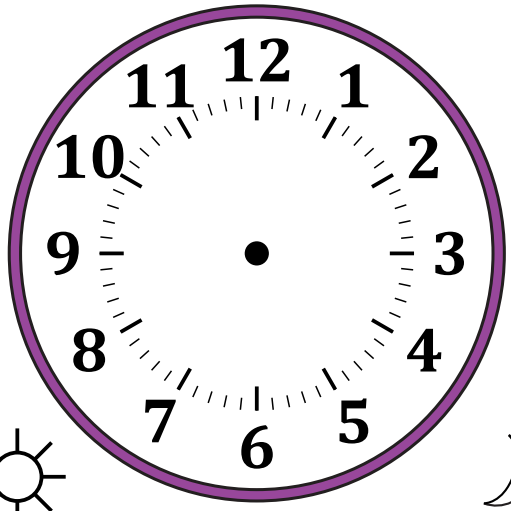

Mediodía Medianoche

2:06 PM

Dibujar la Hora en Relojes Analógicos (E) Respuestas

Nombre: _____ Fecha: _____

Dibuje cada hora en el reloj que tiene encima.

1.

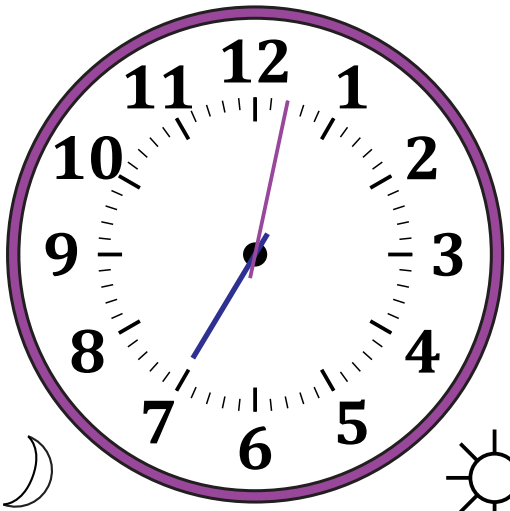

Medianoche Mediodía

7:02 AM

2.

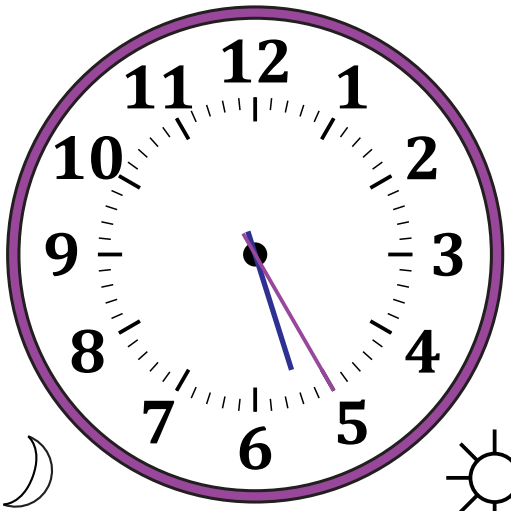

Medianoche Mediodía

5:25 AM

3.

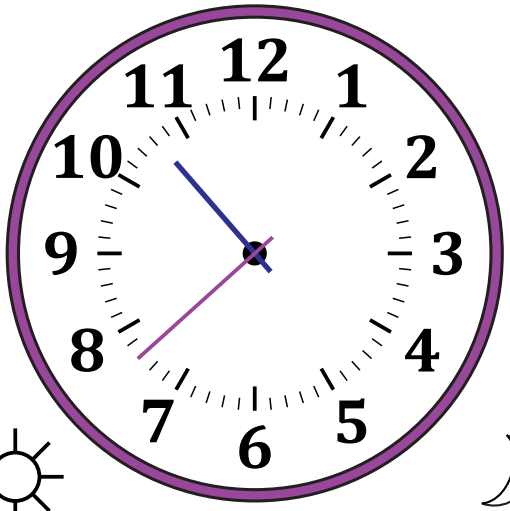

Mediodía Medianoche

10:38 PM

4.

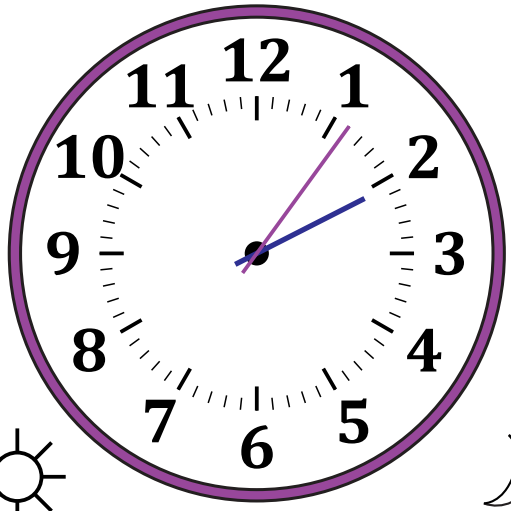

Mediodía Medianoche

2:06 PM

Dibujar la Hora en Relojes Analógicos (F)

Nombre: _____ Fecha: _____

Dibuje cada hora en el reloj que tiene encima.

1.

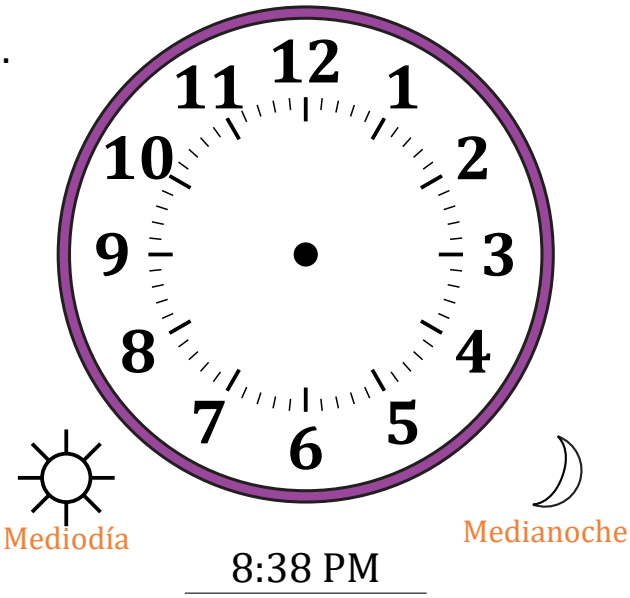

8:38 PM

2.

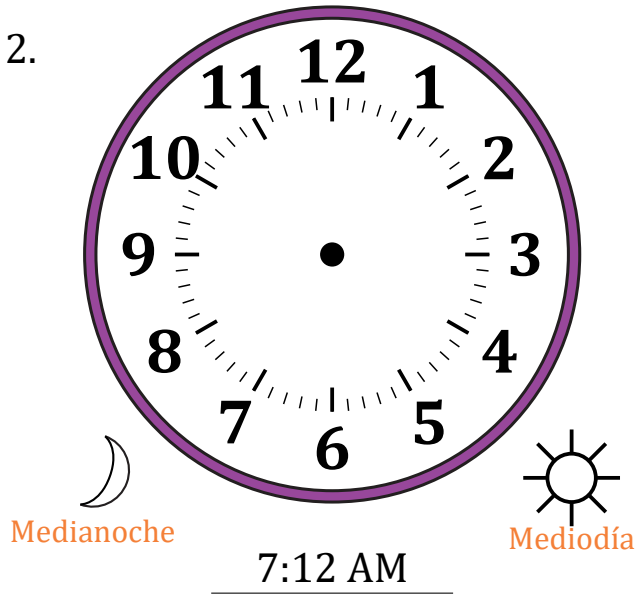

7:12 AM

3.

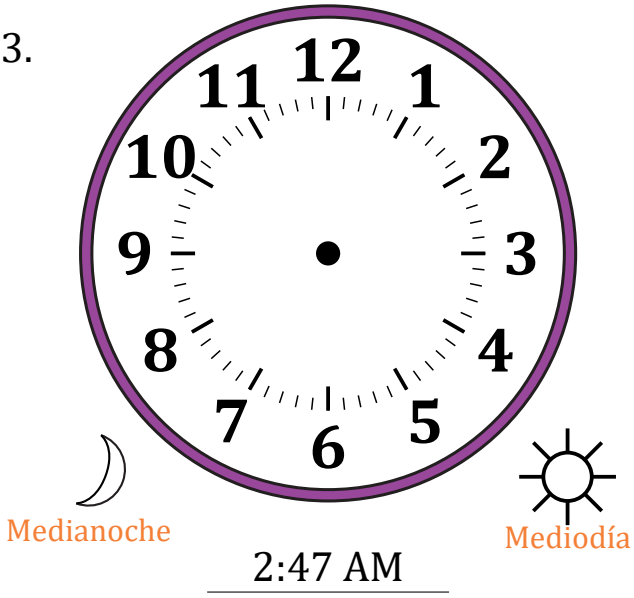

2:47 AM

4.

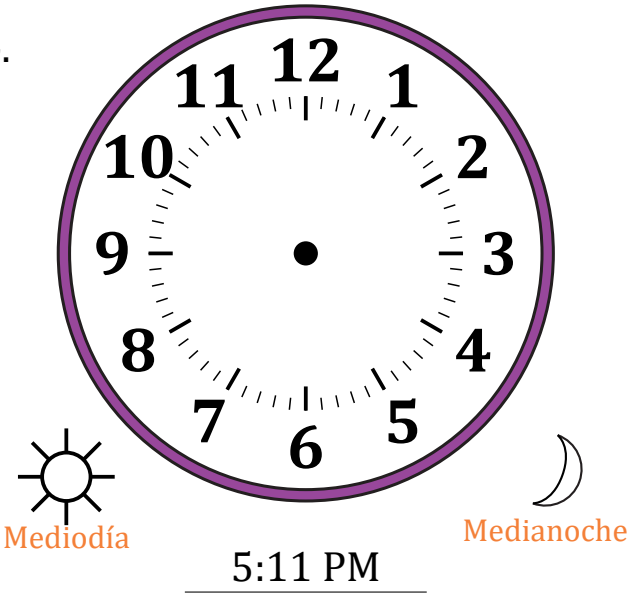

5:11 PM

Dibujar la Hora en Relojes Analógicos (F) Respuestas

Nombre: _____ Fecha: _____

Dibuje cada hora en el reloj que tiene encima.

1.

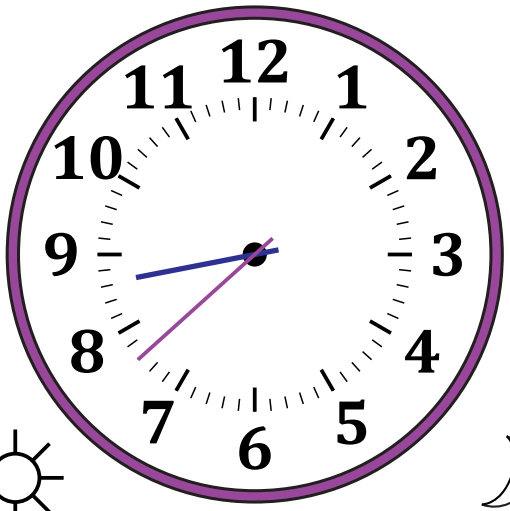

Mediodía Medianoche

8:38 PM

2.

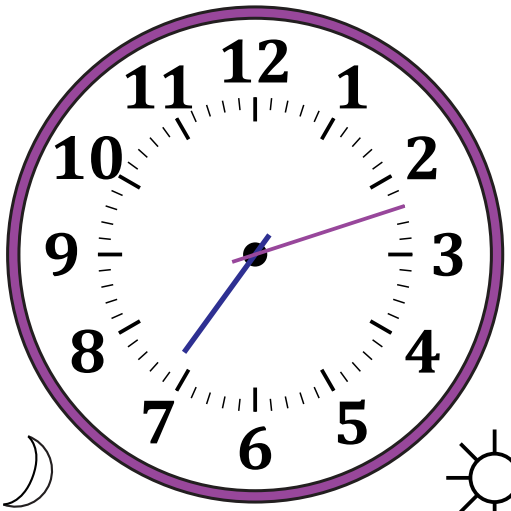

Medianoche Mediodía

7:12 AM

3.

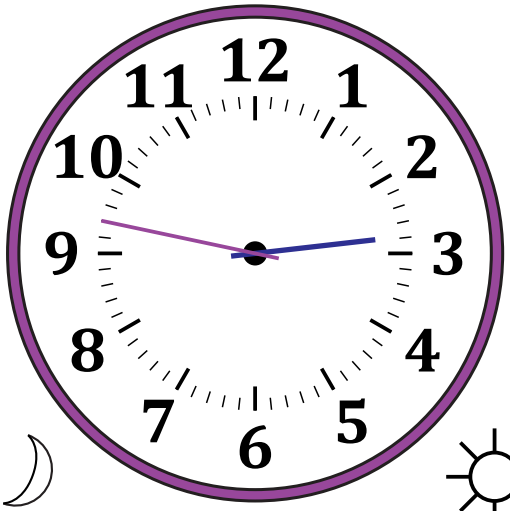

Medianoche Mediodía

2:47 AM

4.

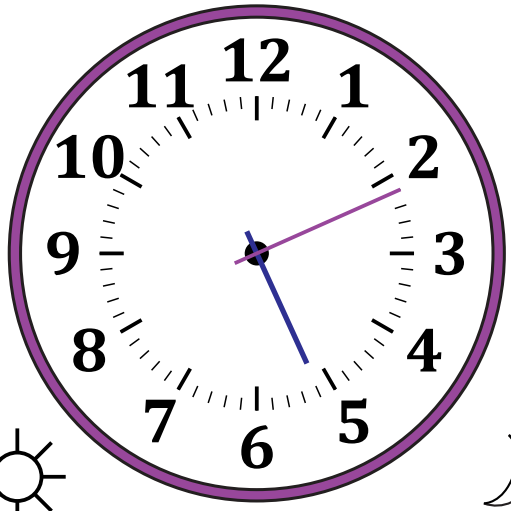

Mediodía Medianoche

5:11 PM

Dibujar la Hora en Relojes Analógicos (G)

Nombre: _____ Fecha: _____

Dibuje cada hora en el reloj que tiene encima.

1.

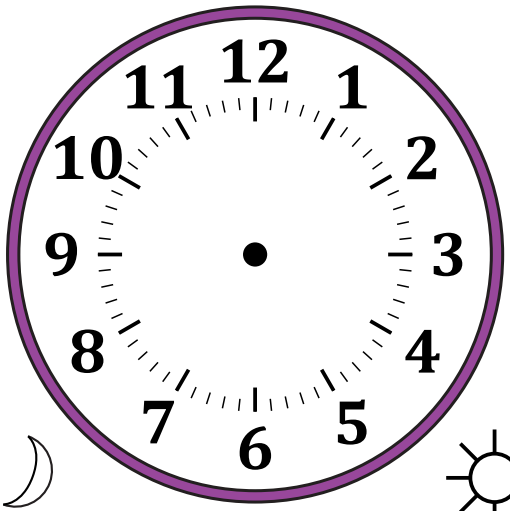

Medianoche Mediodía

3:22 AM

2.

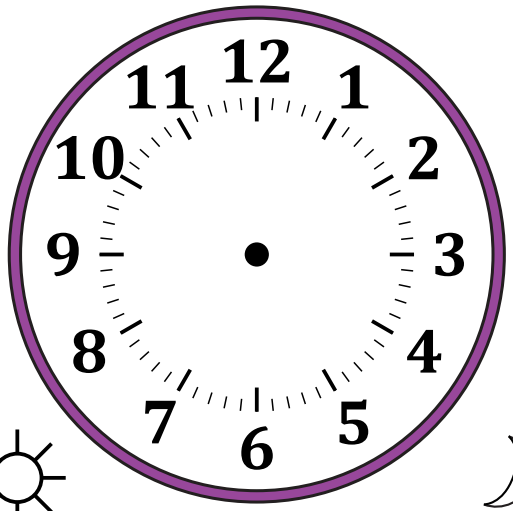

Mediodía Medianoche

9:51 PM

3.

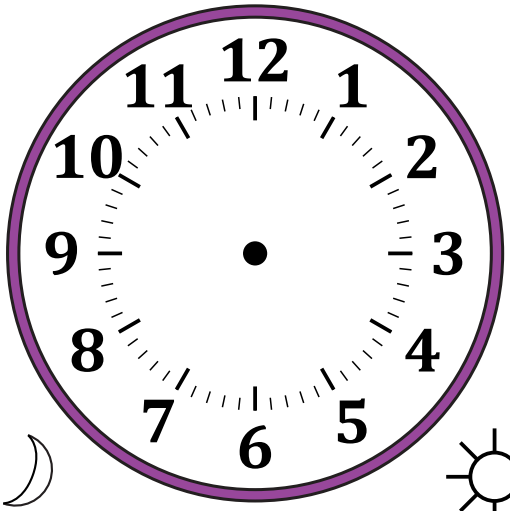

Medianoche Mediodía

10:34 AM

4.

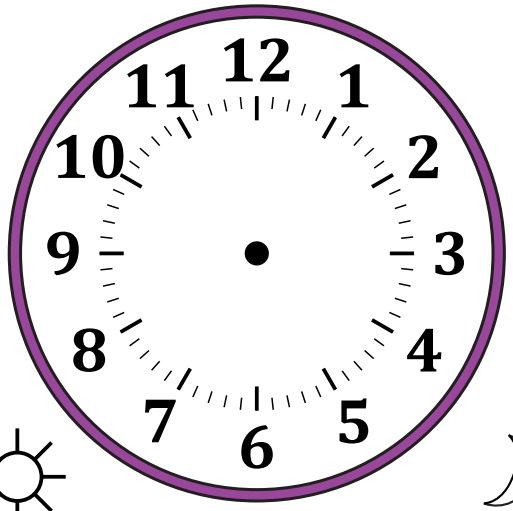

Mediodía Medianoche

4:59 PM

Dibujar la Hora en Relojes Analógicos (G) Respuestas

Nombre: _____ Fecha: _____

Dibuje cada hora en el reloj que tiene encima.

1.

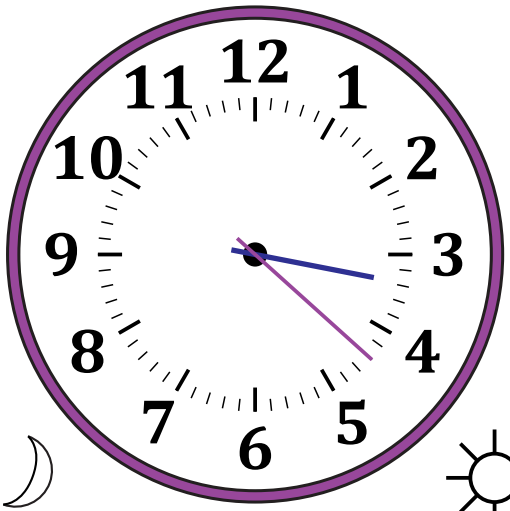

Medianoche Mediodía

3:22 AM

2.

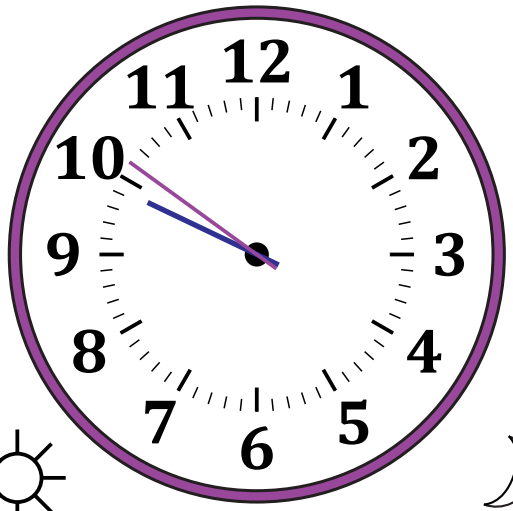

Mediodía Medianoche

9:51 PM

3.

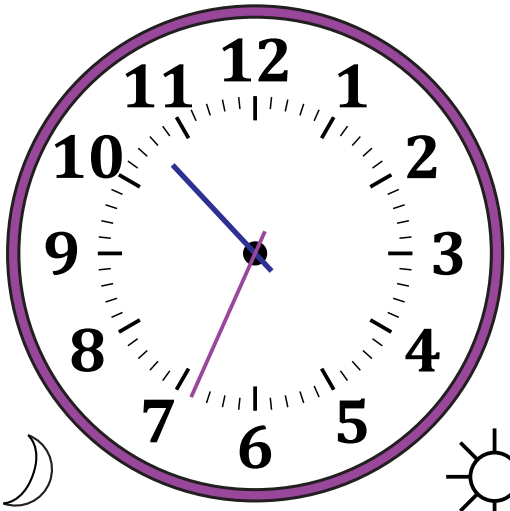

Medianoche Mediodía

10:34 AM

4.

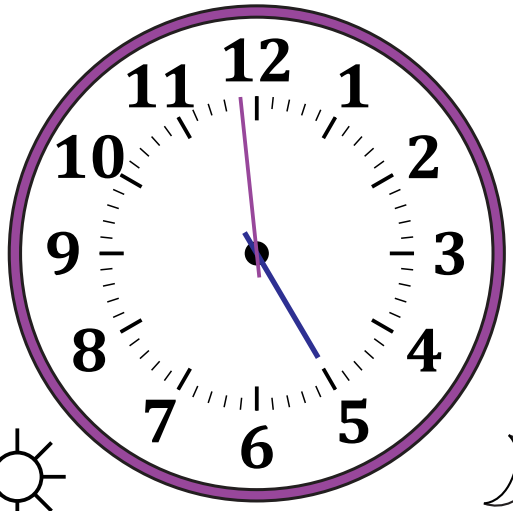

Mediodía Medianoche

4:59 PM

Dibujar la Hora en Relojes Analógicos (H)

Nombre: _____ Fecha: _____

Dibuje cada hora en el reloj que tiene encima.

1.

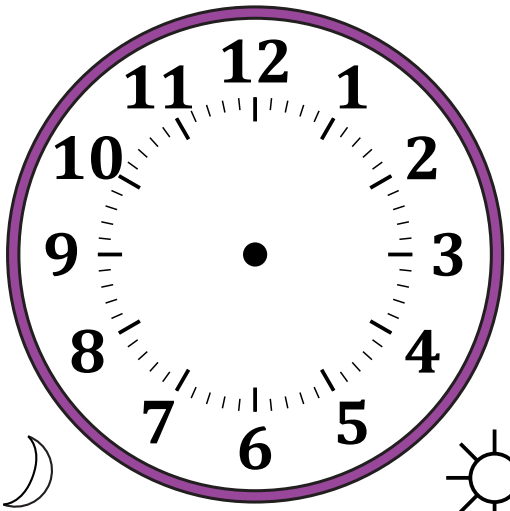

Medianoche Mediodía

1:41 AM

2.

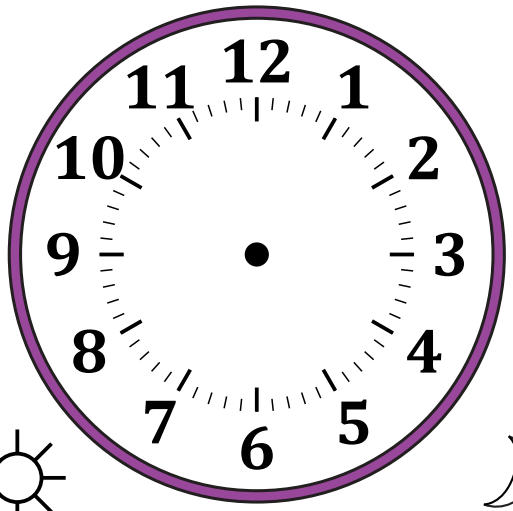

Mediodía Medianoche

7:27 PM

3.

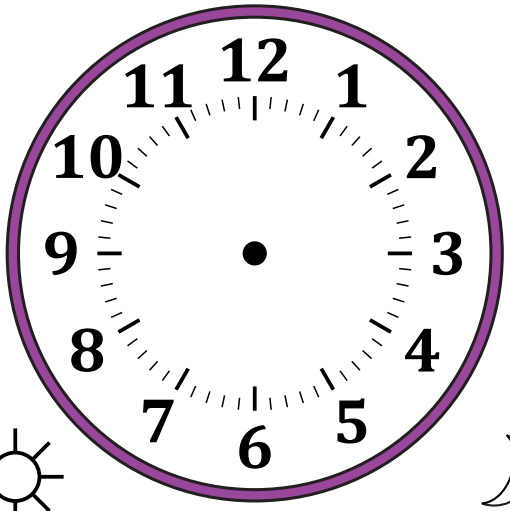

Mediodía Medianoche

5:21 PM

4.

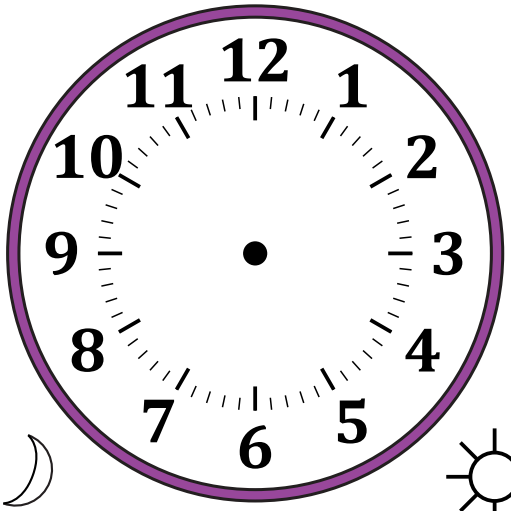

Medianoche Mediodía

6:12 AM

Dibujar la Hora en Relojes Analógicos (H) Respuestas

Nombre: _____ Fecha: _____

Dibuje cada hora en el reloj que tiene encima.

1.

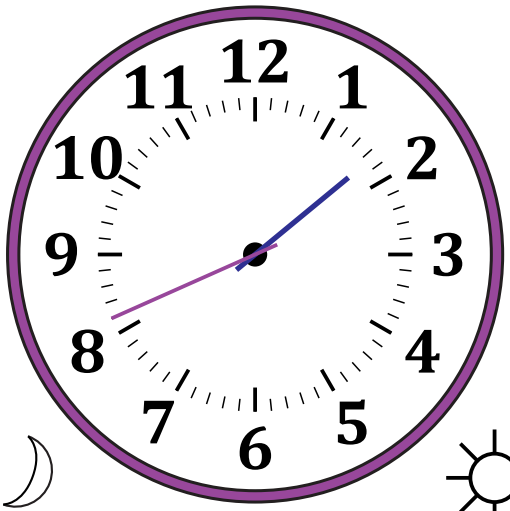

Medianoche Mediodía

1:41 AM

2.

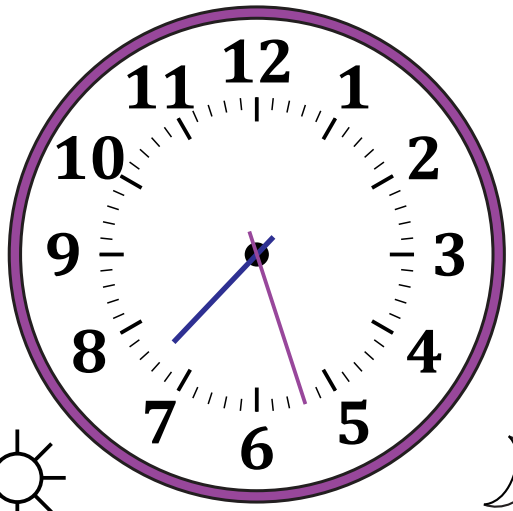

Mediodía Medianoche

7:27 PM

3.

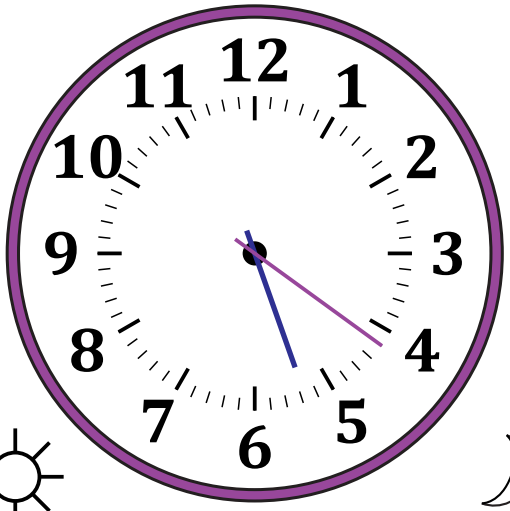

Mediodía Medianoche

5:21 PM

4.

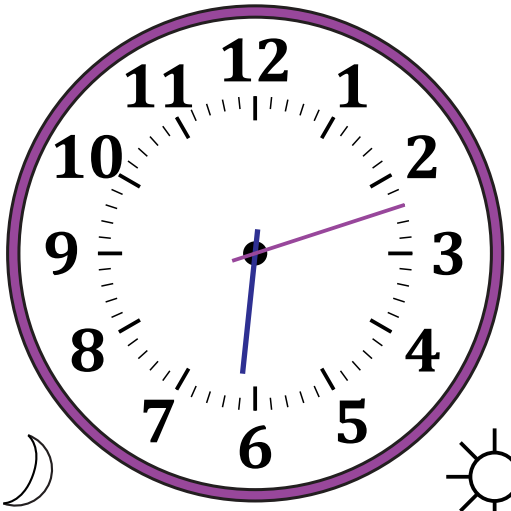

Medianoche Mediodía

6:12 AM

Dibujar la Hora en Relojes Analógicos (I)

Nombre: _____ Fecha: _____

Dibuje cada hora en el reloj que tiene encima.

1.

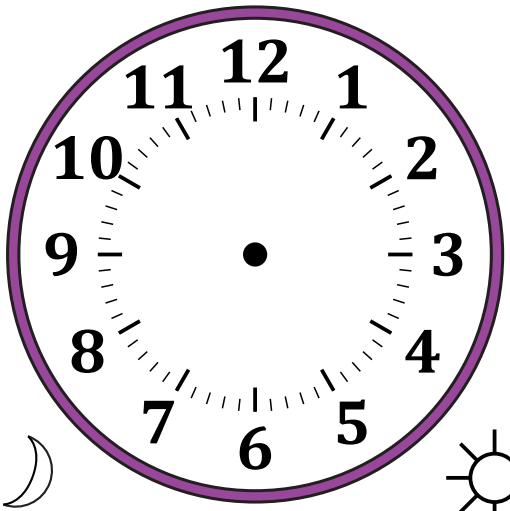

Medianoche Mediodía

2:25 AM

2.

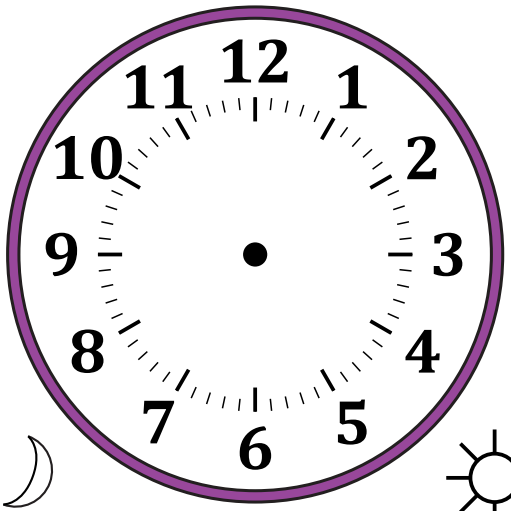

Medianoche Mediodía

6:40 AM

3.

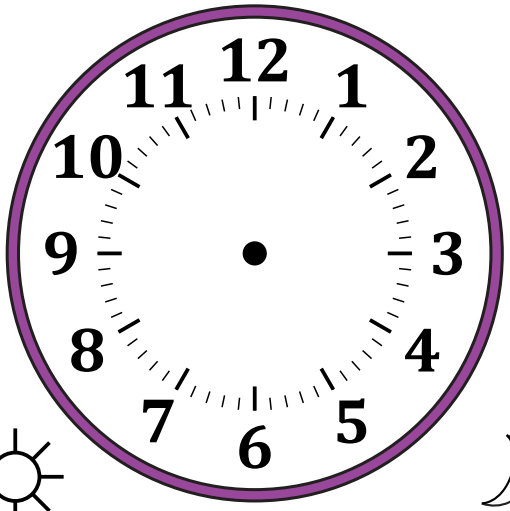

Mediodía Medianoche

8:15 PM

4.

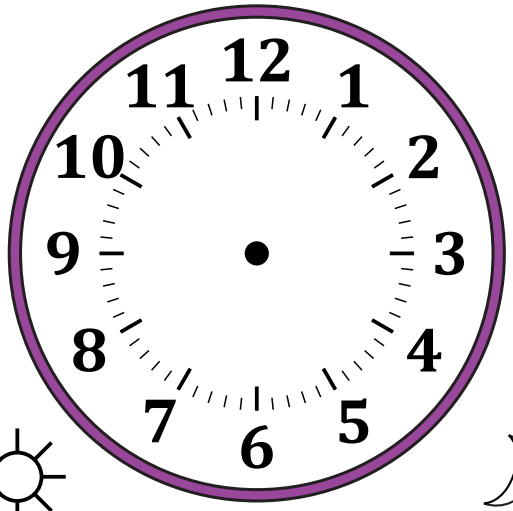

Mediodía Medianoche

12:36 PM

Dibujar la Hora en Relojes Analógicos (I) Respuestas

Nombre: _____ Fecha: _____

Dibuje cada hora en el reloj que tiene encima.

1.

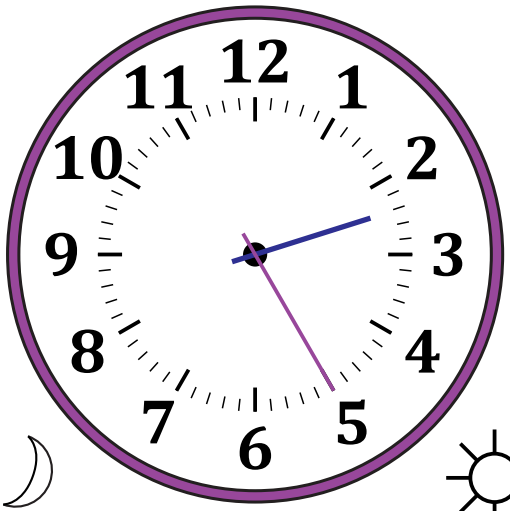

Medianoche Mediodía

2:25 AM

2.

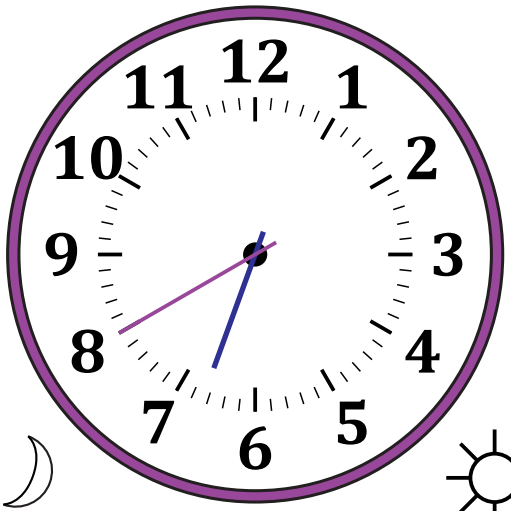

Medianoche Mediodía

6:40 AM

3.

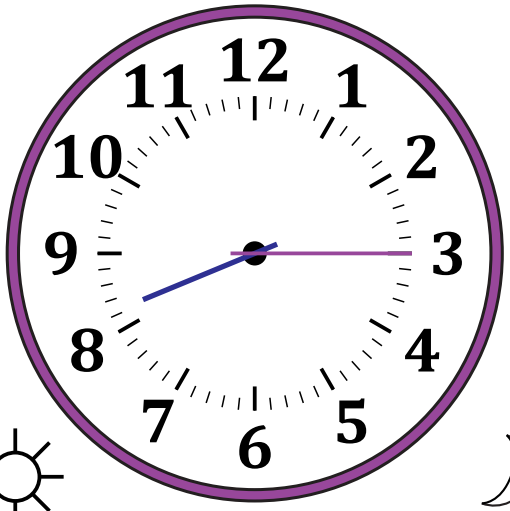

Mediodía Medianoche

8:15 PM

4.

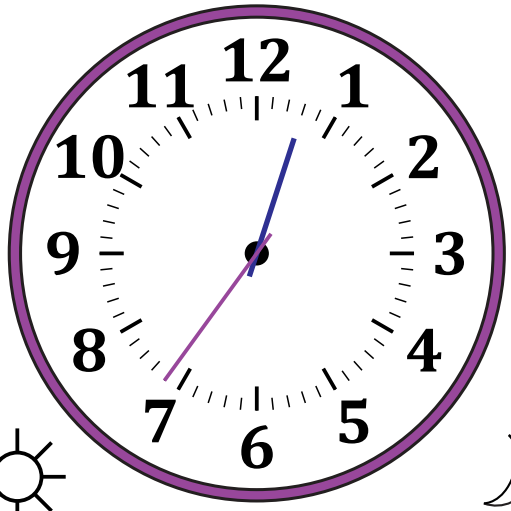

Mediodía Medianoche

12:36 PM

Dibujar la Hora en Relojes Analógicos (J)

Nombre: _____ Fecha: _____

Dibuje cada hora en el reloj que tiene encima.

1.

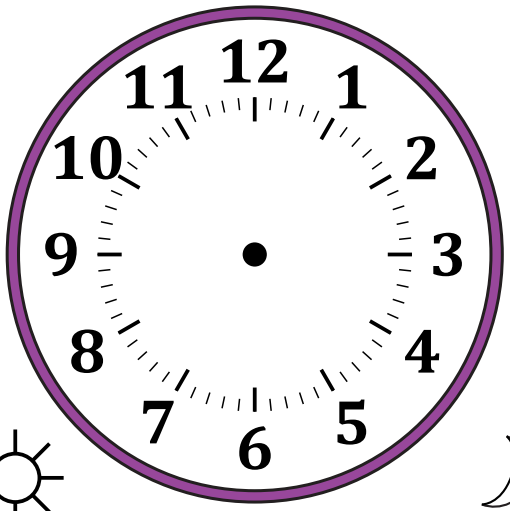

Mediodía Medianoche

12:46 PM

2.

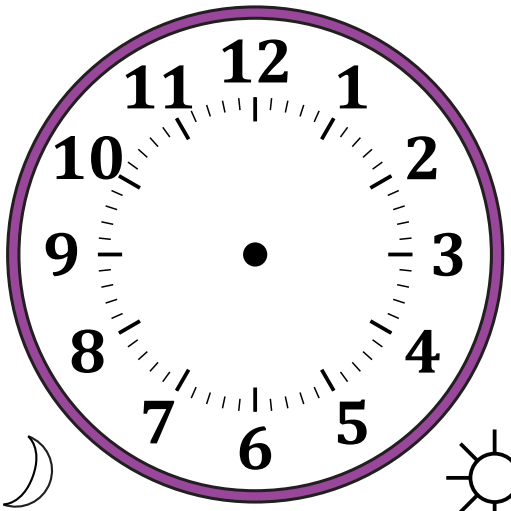

Medianoche Mediodía

2:53 AM

3.

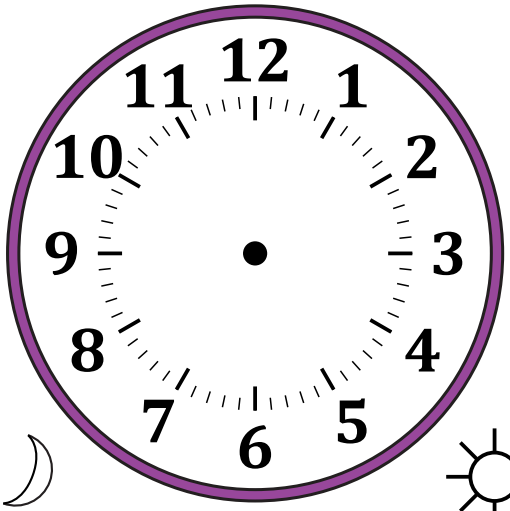

Medianoche Mediodía

10:47 AM

4.

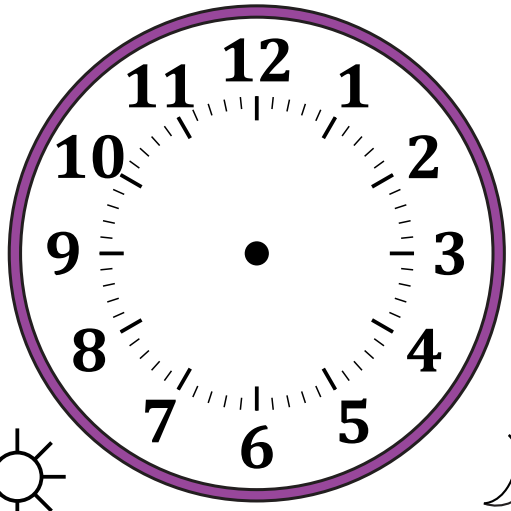

Mediodía Medianoche

11:43 PM

Dibujar la Hora en Relojes Analógicos (J) Respuestas

Nombre: _____ Fecha: _____

Dibuje cada hora en el reloj que tiene encima.

1.

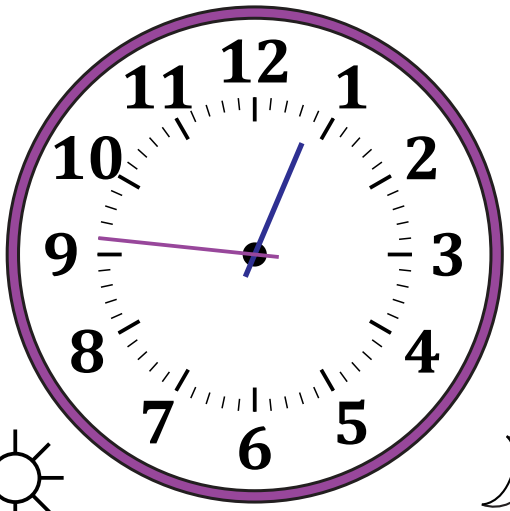

Mediodía Medianoche

12:46 PM

2.

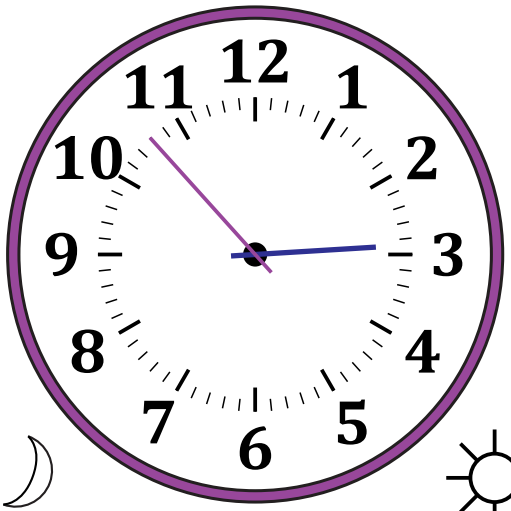

Medianoche Mediodía

2:53 AM

3.

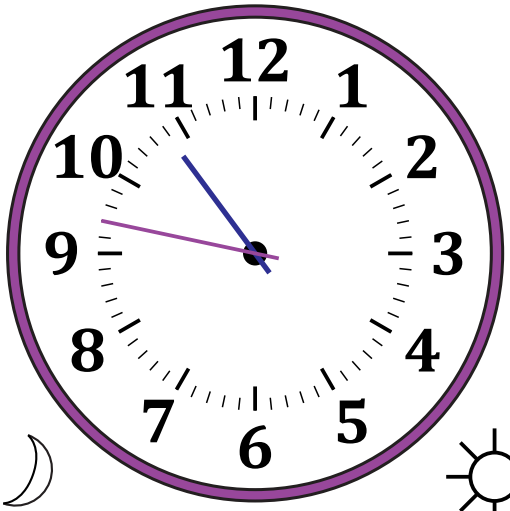

Medianoche Mediodía

10:47 AM

4.

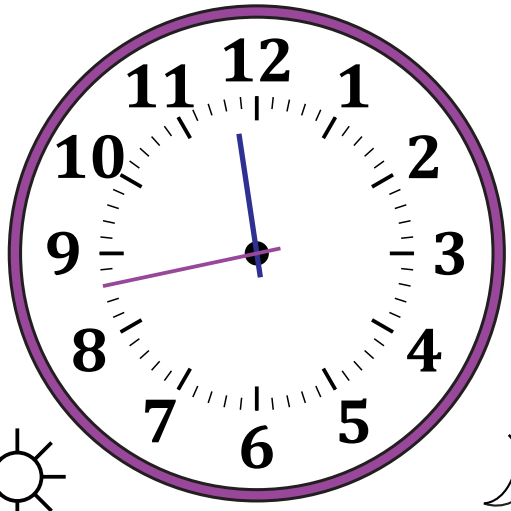

Mediodía Medianoche

11:43 PM