# Dibujar la Hora en Relojes Analógicos (D)

Nombre: _____ Fecha: _____

Dibuje cada hora en el reloj que tiene encima.

1.

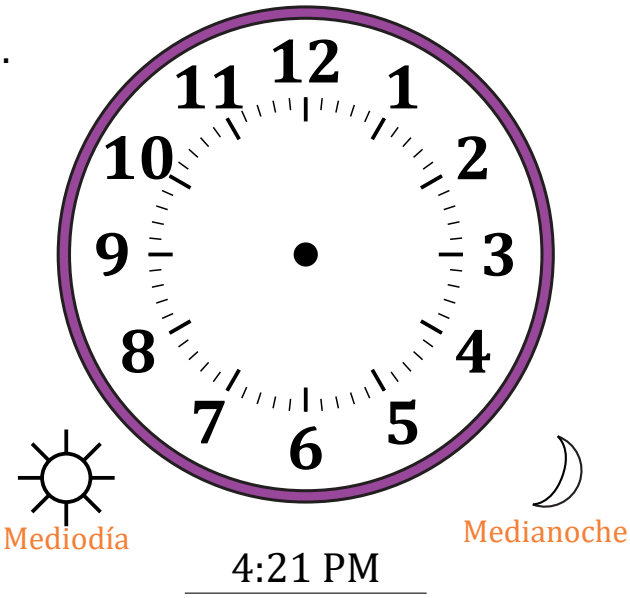


4:21 PM

2.

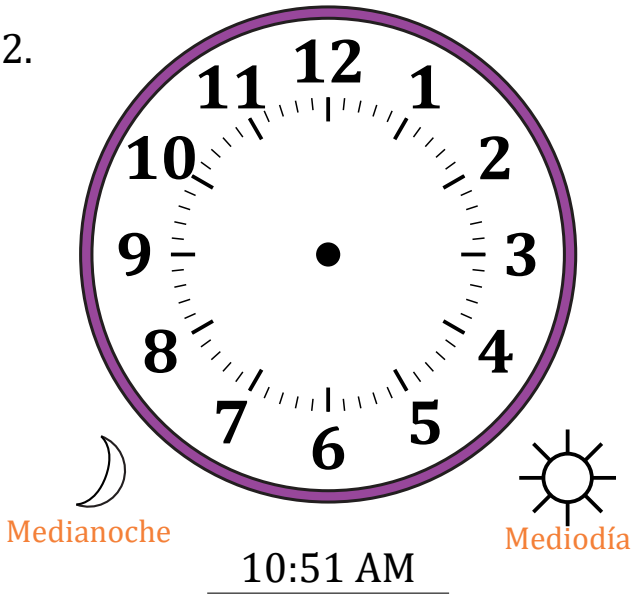


10:51 AM

3.

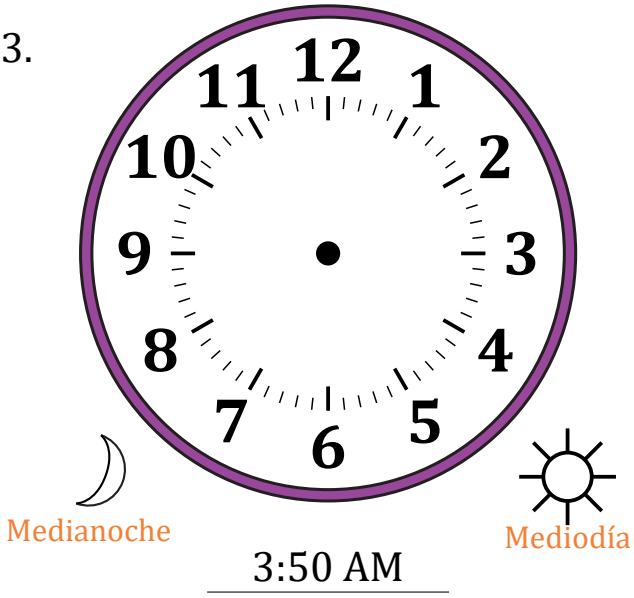


3:50 AM

4.

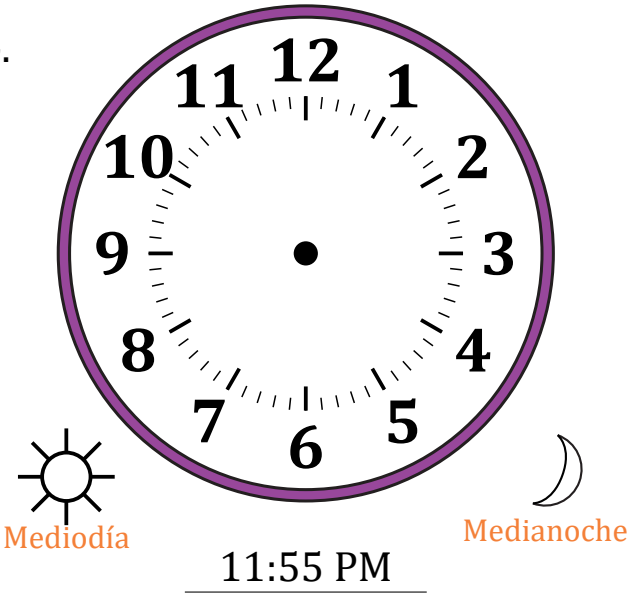


11:55 PM

# Dibujar la Hora en Relojes Analógicos (D) Respuestas

Nombre: _____ Fecha: _____

Dibuje cada hora en el reloj que tiene encima.

1.

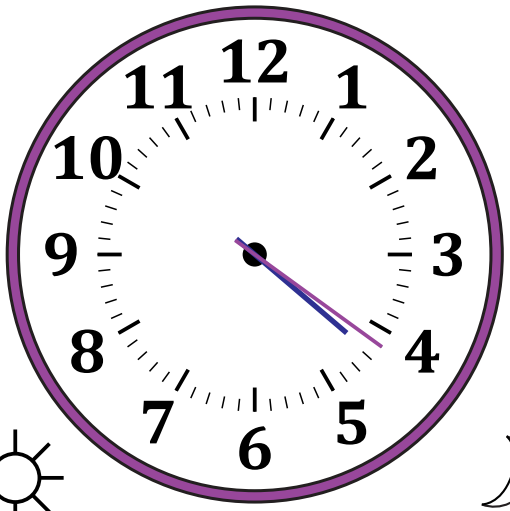


Mediodía Medianoche

4:21 PM

2.

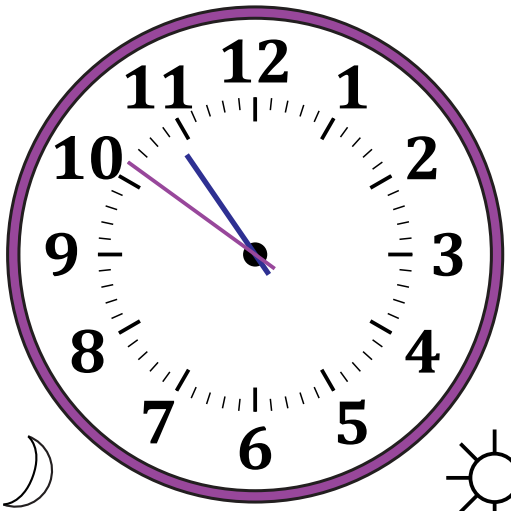


Medianoche Mediodía

10:51 AM

3.

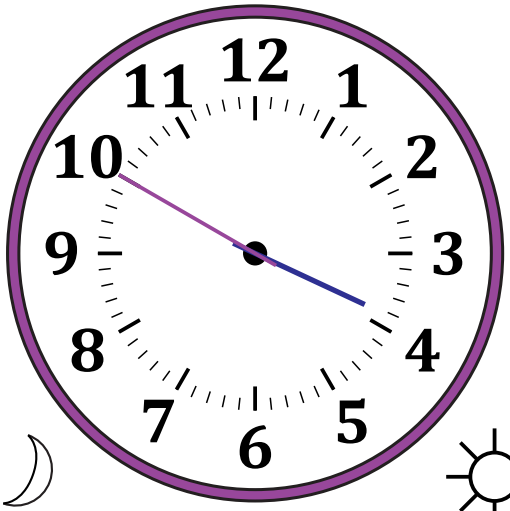


Medianoche Mediodía

3:50 AM

4.

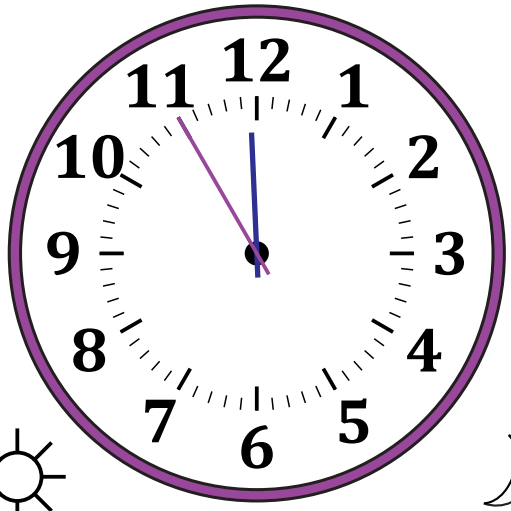


Mediodía Medianoche

11:55 PM