Contar Corazones de Dulce (F)

Nombre: _____ Fecha: _____

Cuente cuántos corazones de dulce hay en cada grupo.

1.

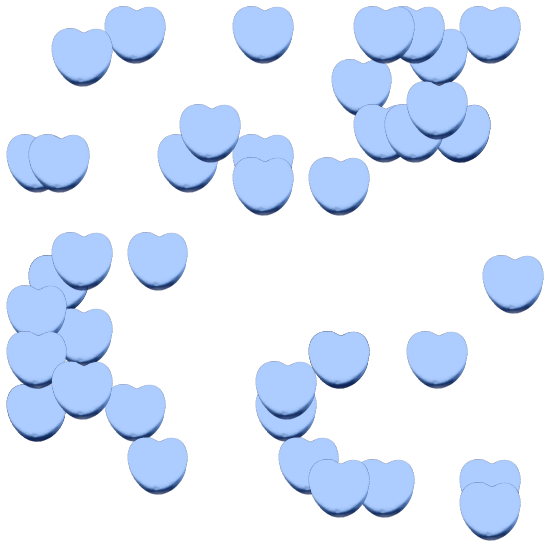

Hay _____ corazones azules en el grupo siguiente.

2.

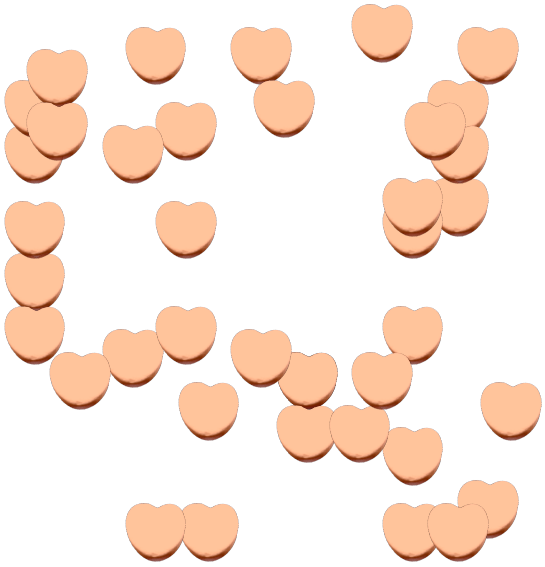

Hay _____ corazones naranja en el grupo siguiente.

3.

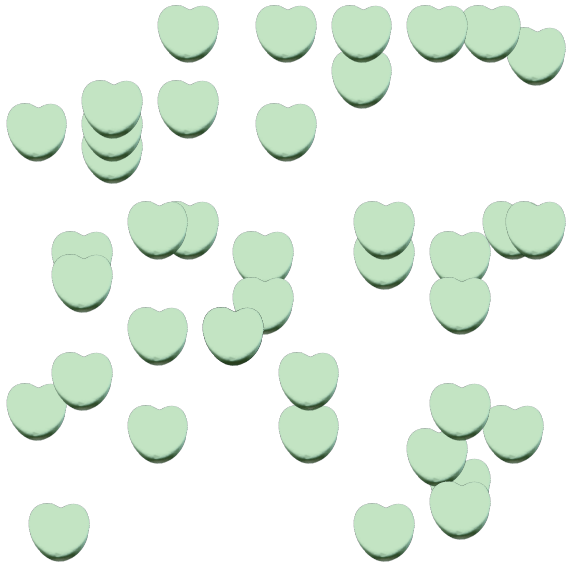

Hay _____ corazones verdes en el grupo siguiente.

4.

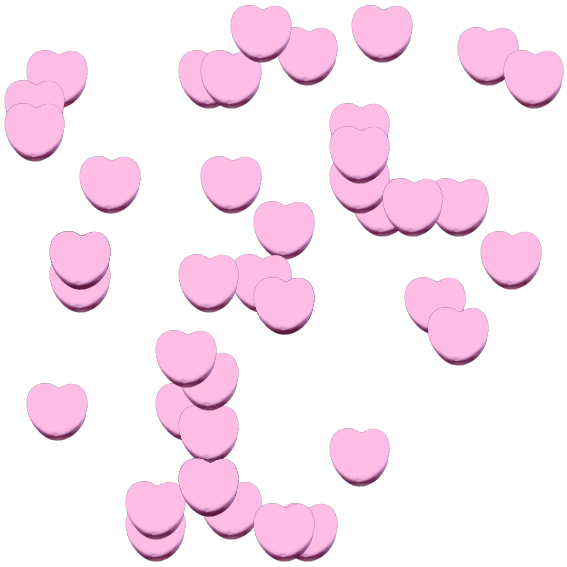

Hay _____ corazones rosa en el grupo siguiente.

Contar Corazones de Dulce (F) Respuestas

Nombre: _____ Fecha: _____

Cuente cuántos corazones de dulce hay en cada grupo.

1.

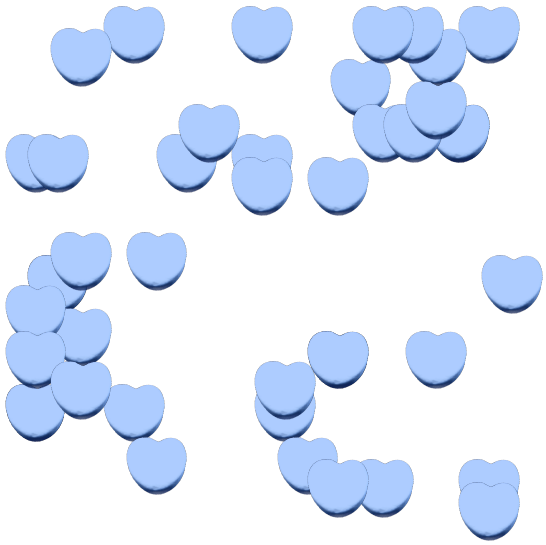

Hay 39 corazones azules en el grupo siguiente.

2.

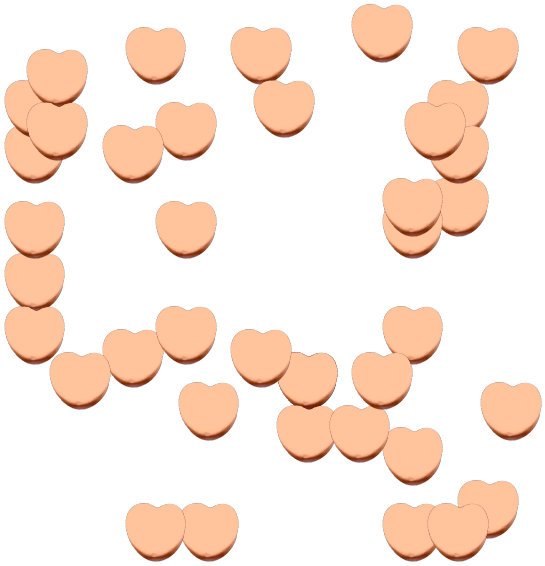

Hay 38 corazones naranja en el grupo siguiente.

3.

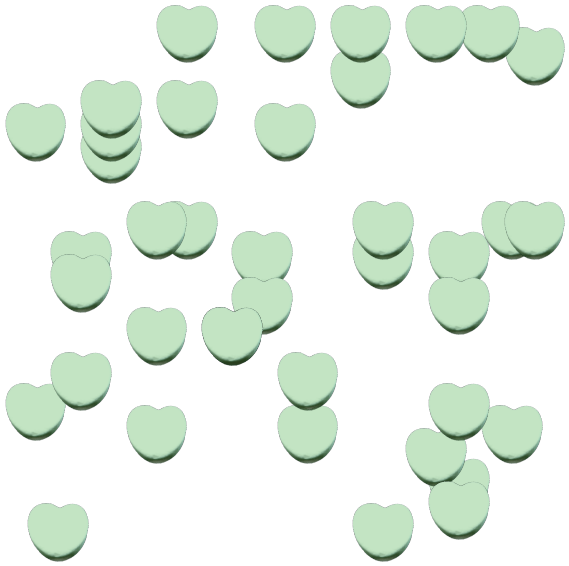

Hay 39 corazones verdes en el grupo siguiente.

4.

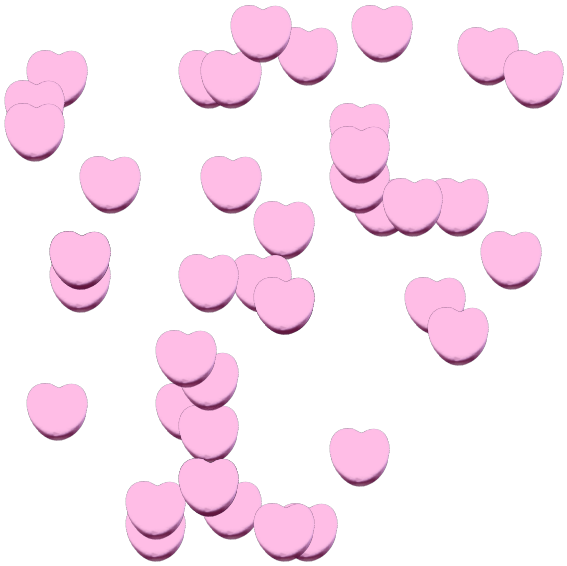

Hay 39 corazones rosa en el grupo siguiente.