Frecuencias de Objetos de Pascuas (A)

Nombre: _____ Fecha: _____ Puntuación: _____

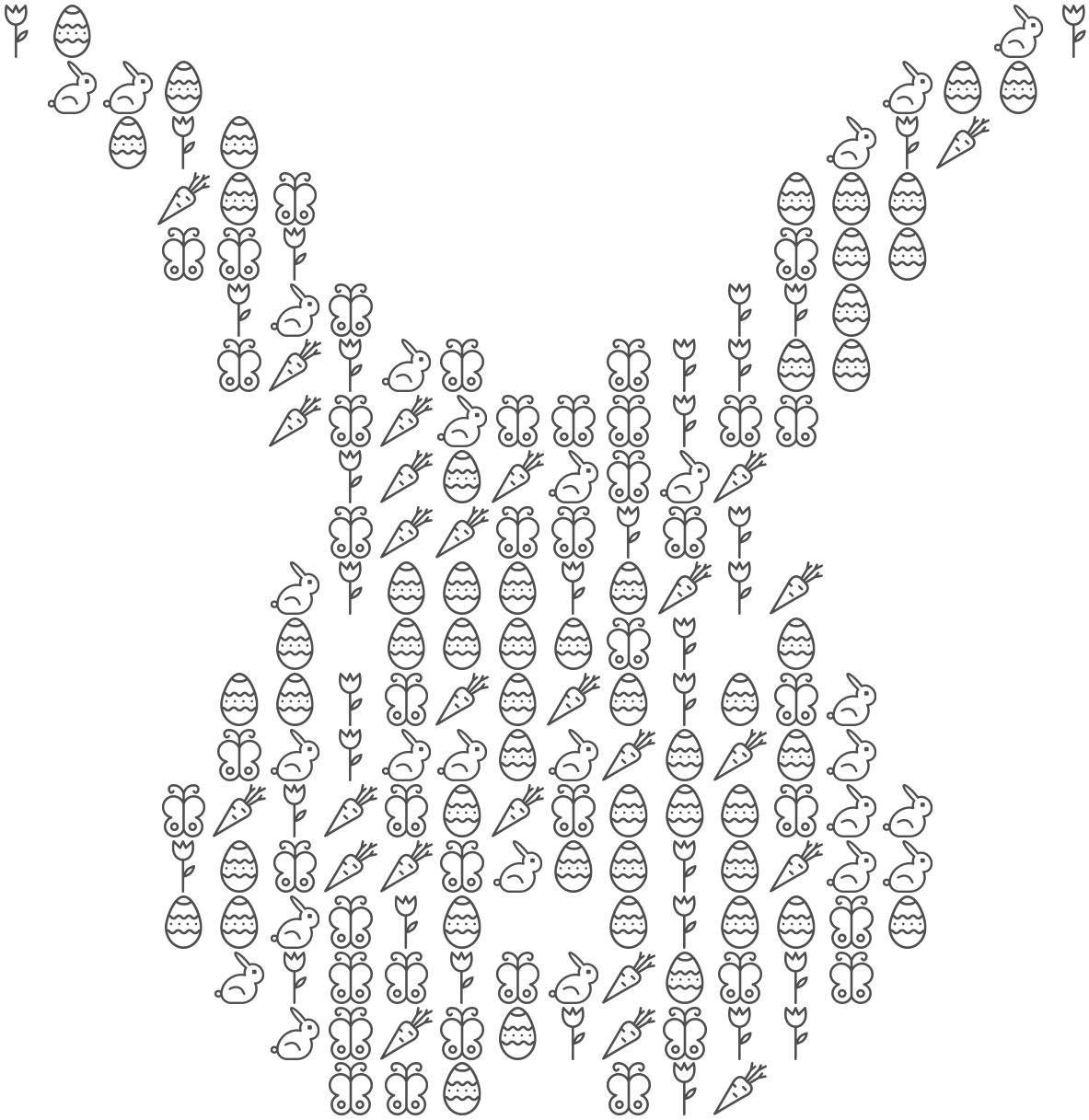

Determinen la frecuencia, la frecuencia relativa, y el porcentaje (hasta un lugar decimal) de cada elemento.

Objeto	Frecuencia	Frecuencia Relativa	Porcentaje

Frecuencias de Objetos de Pascuas (A) Respuestas

Nombre: _____ Fecha: _____ Puntuación: _____

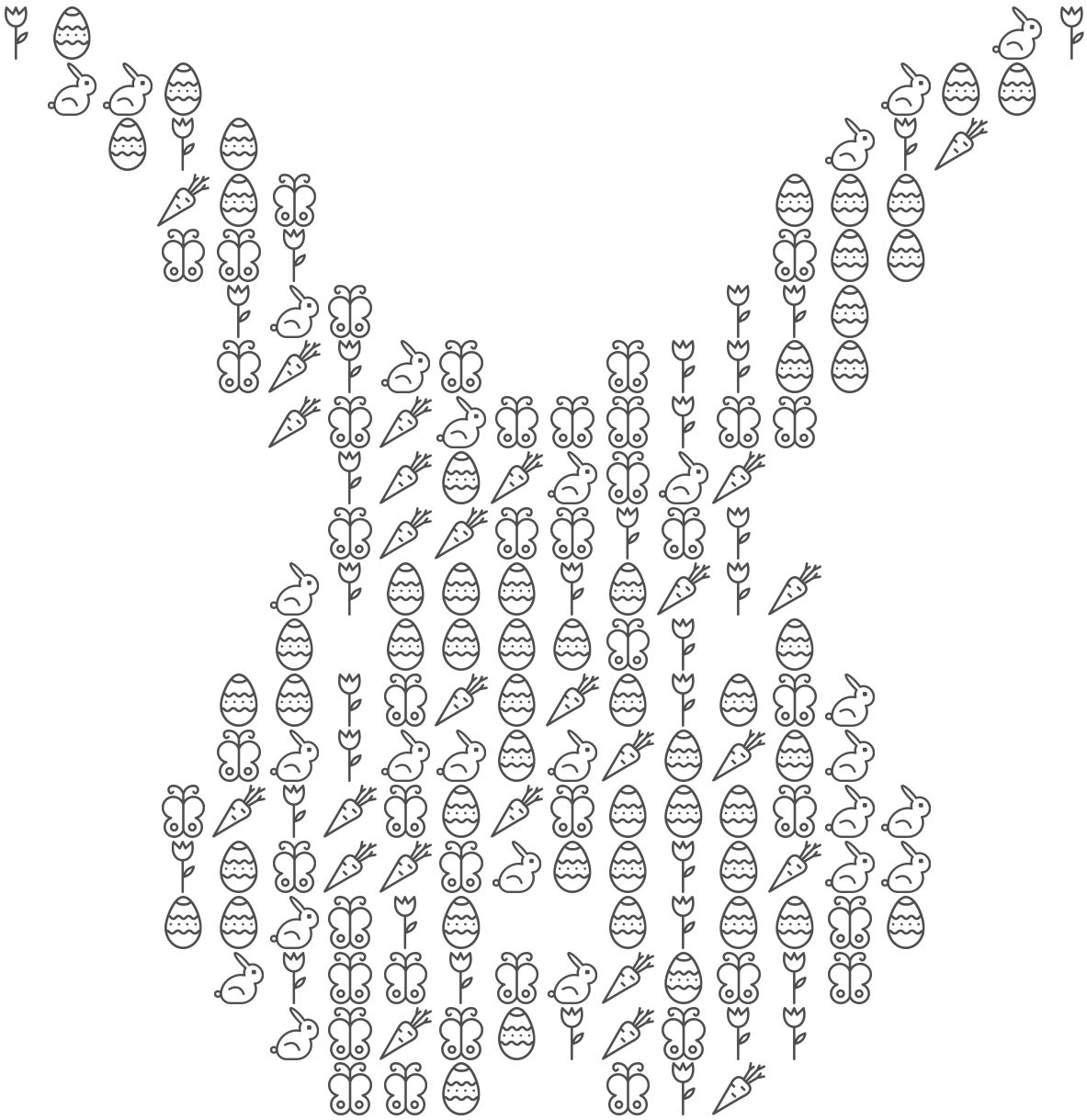

Determinen la frecuencia, la frecuencia relativa, y el porcentaje (hasta un lugar decimal) de cada elemento.

Objeto	Frecuencia	Frecuencia Relativa	Porcentaje
	42	$42/180 = 7/30$	23.3%
	26	$26/180 = 13/90$	14.4%
	52	$52/180 = 13/45$	28.9%
	26	$26/180 = 13/90$	14.4%
	34	$34/180 = 17/90$	18.9%