Contar Objetos de Navidad (A)

Nombre: _____ Fecha: _____

Cuenten cuántos objetos hay en cada grupo.

1.

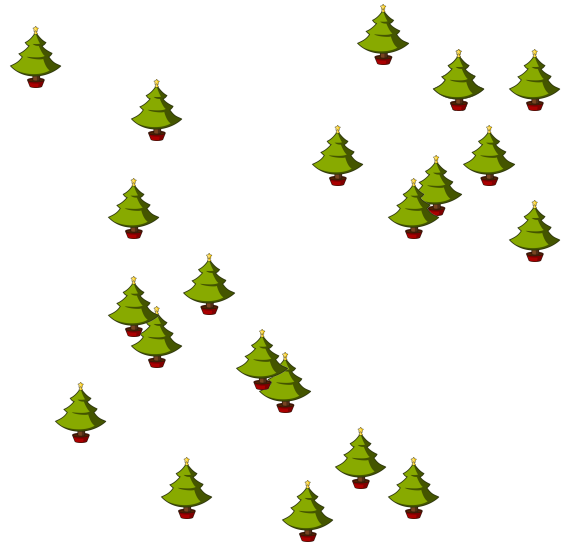

Hay _____ árboles de Navidad en el grupo.

2.

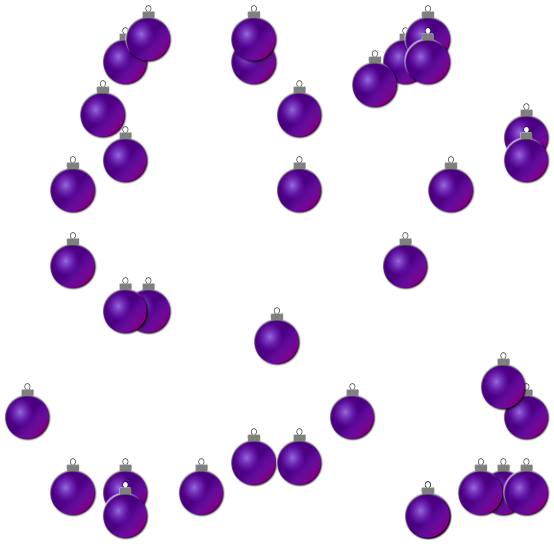

Hay _____ ornamentos en el grupo.

3.

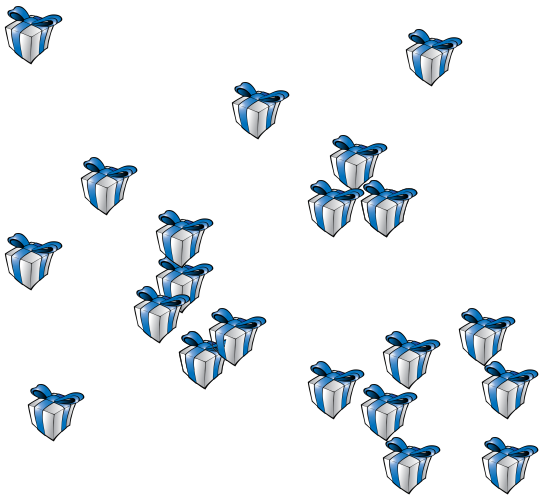

Hay _____ regalos en el grupo.

4.

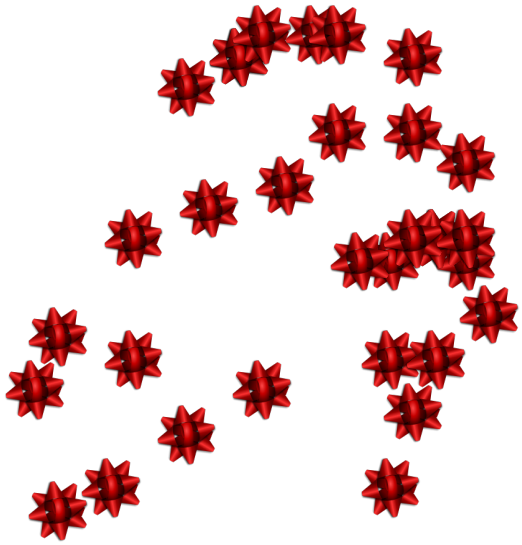

Hay _____ lazos en el grupo.

Contar Objetos de Navidad (A) Respuestas

Nombre: _____ Fecha: _____

Cuenten cuántos objetos hay en cada grupo.

1.

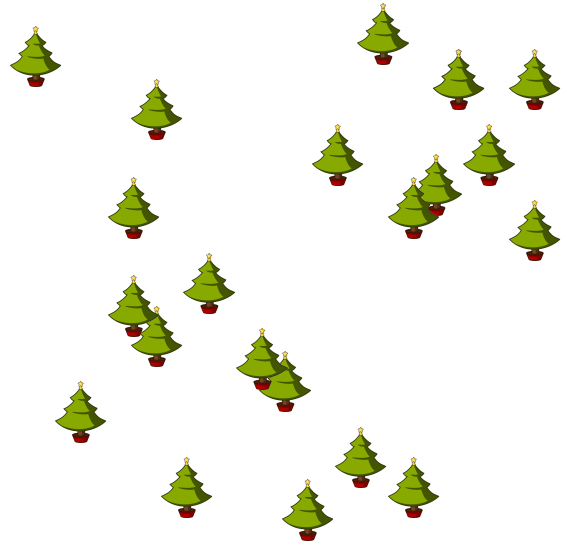

Hay __22__ árboles de Navidad en el grupo.

2.

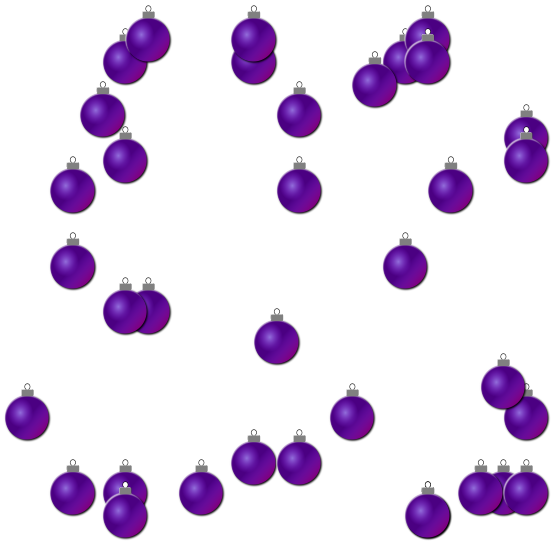

Hay __35__ ornamentos en el grupo.

3.

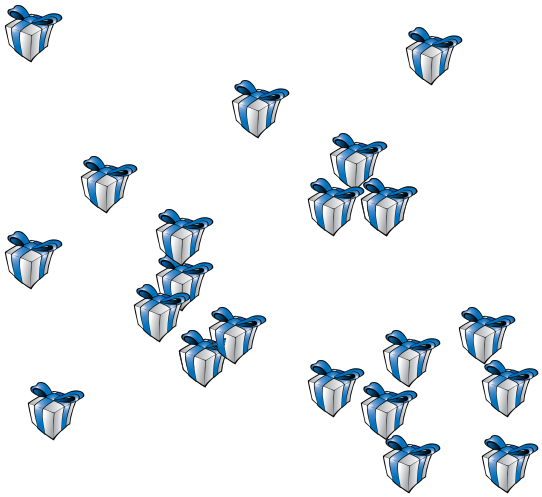

Hay __21__ regalos en el grupo.

4.

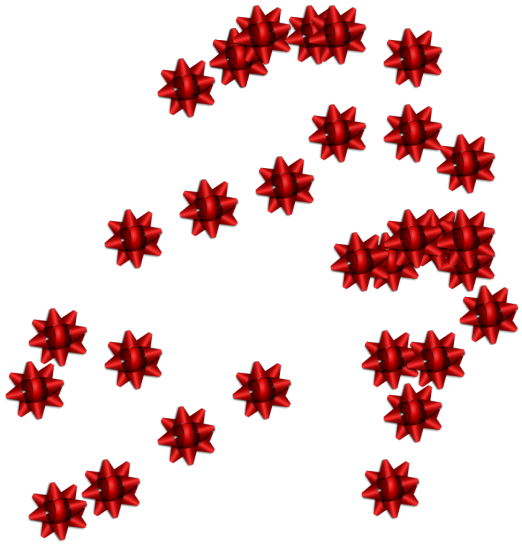

Hay __30__ lazos en el grupo.

Contar Objetos de Navidad (B)

Nombre: _____ Fecha: _____

Cuenten cuántos objetos hay en cada grupo.

1.

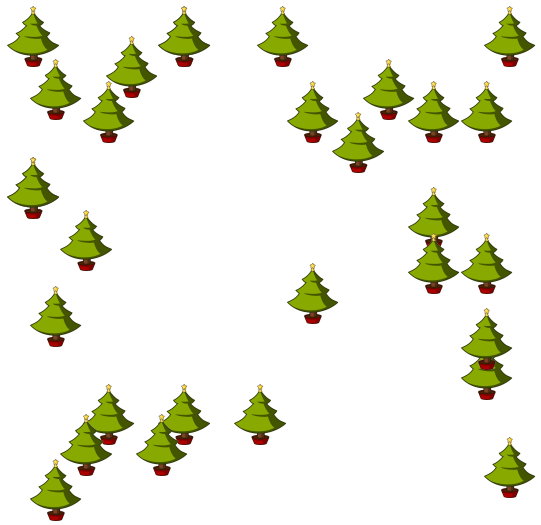

Hay _____ árboles de Navidad en el grupo.

2.

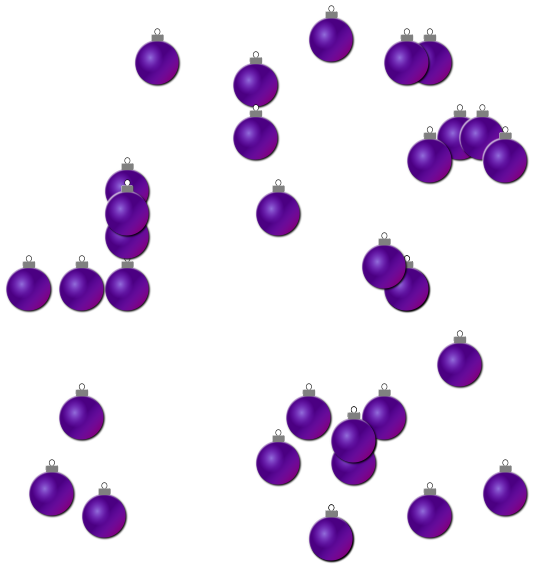

Hay _____ ornamentos en el grupo.

3.

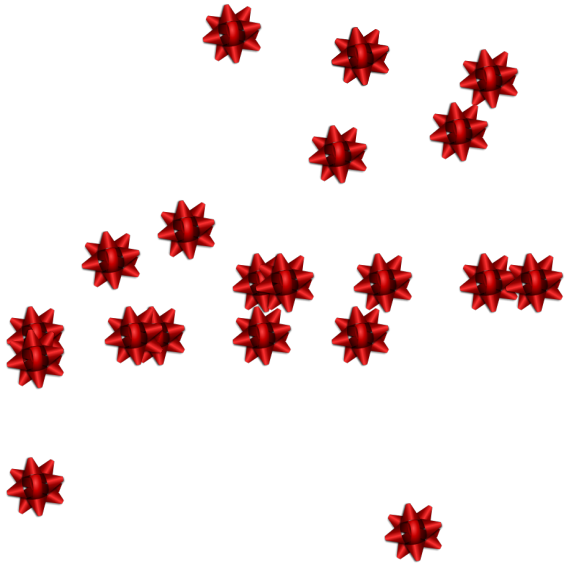

Hay _____ lazos en el grupo.

4.

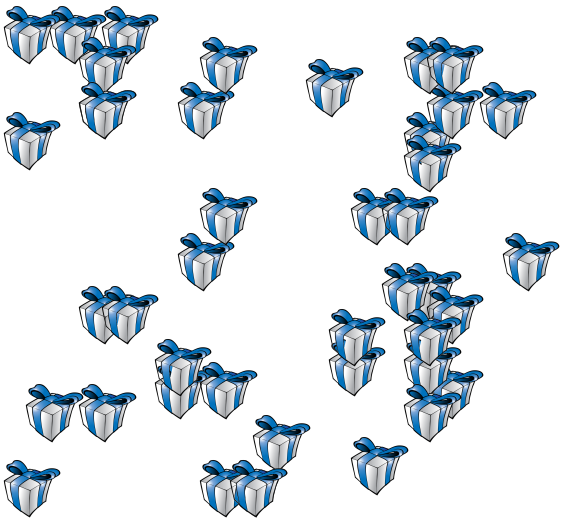

Hay _____ regalos en el grupo.

Contar Objetos de Navidad (B) Respuestas

Nombre: _____ Fecha: _____

Cuenten cuántos objetos hay en cada grupo.

1.

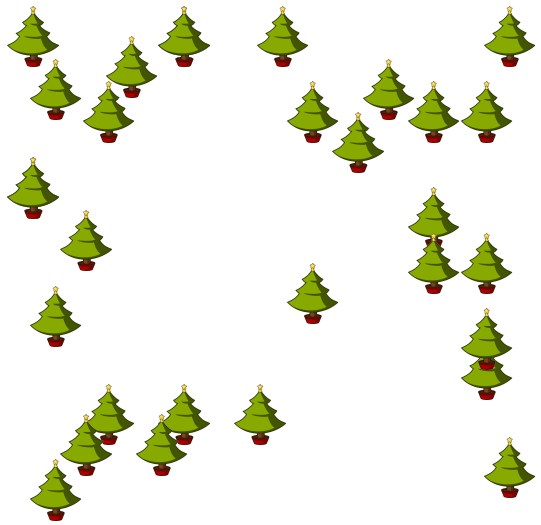

Hay __28__ árboles de Navidad en el grupo.

2.

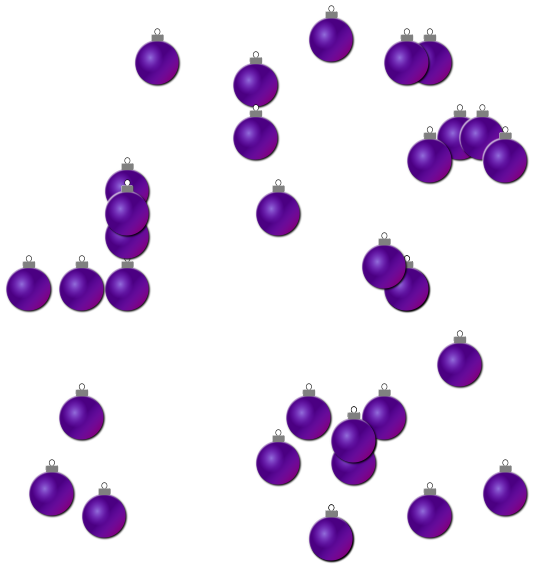

Hay __32__ ornamentos en el grupo.

3.

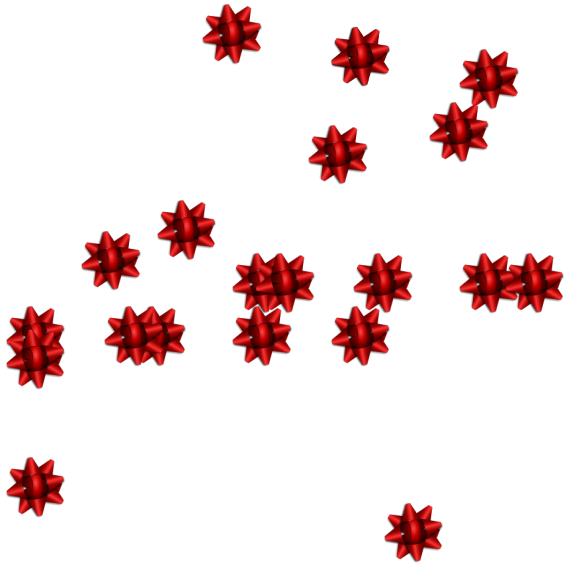

Hay __20__ lazos en el grupo.

4.

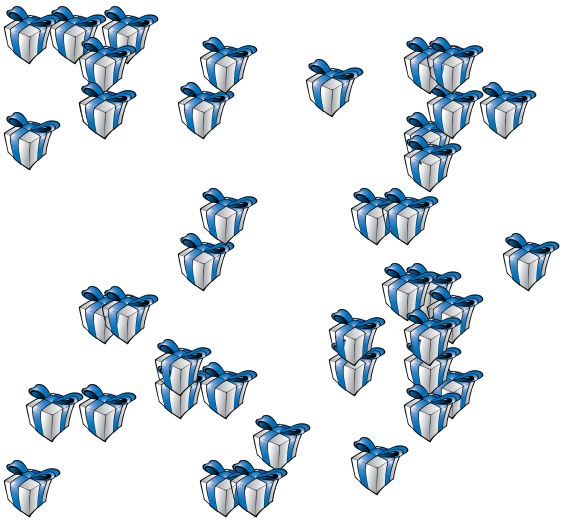

Hay __42__ regalos en el grupo.

Contar Objetos de Navidad (C)

Nombre: _____ Fecha: _____

Cuenten cuántos objetos hay en cada grupo.

1.

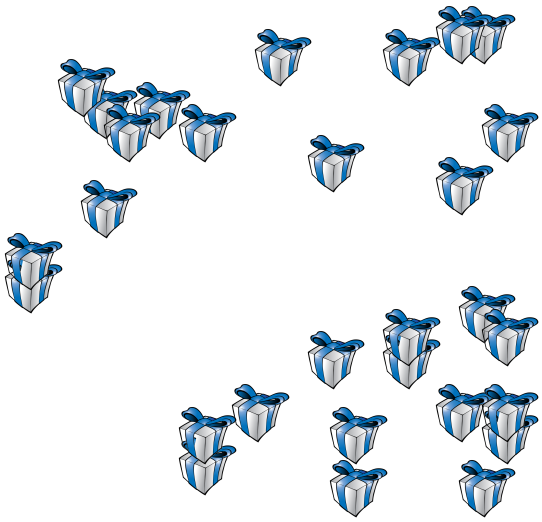

Hay _____ regalos en el grupo.

2.

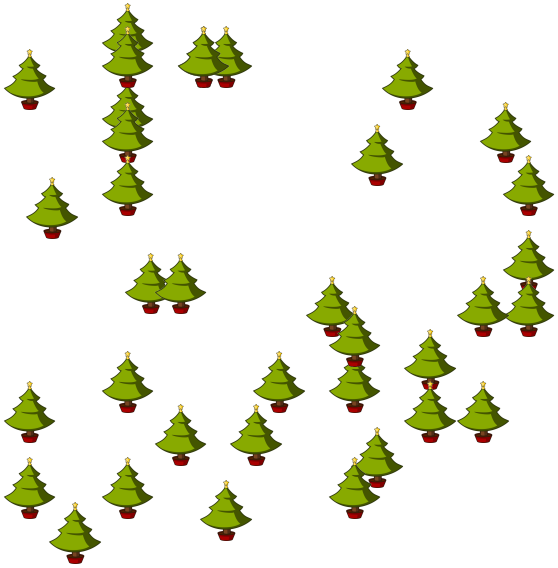

Hay _____ árboles de Navidad en el grupo.

3.

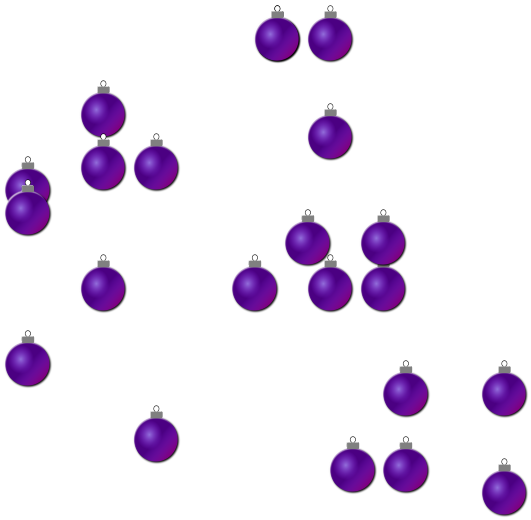

Hay _____ ornamentos en el grupo.

4.

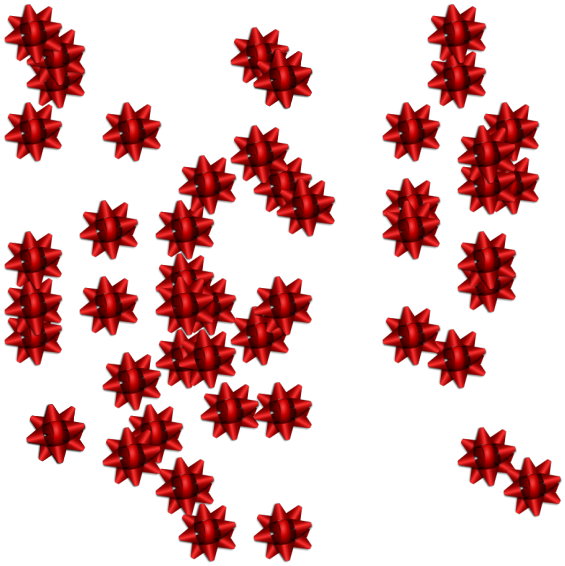

Hay _____ lazos en el grupo.

Contar Objetos de Navidad (C) Respuestas

Nombre: _____ Fecha: _____

Cuenten cuántos objetos hay en cada grupo.

1.

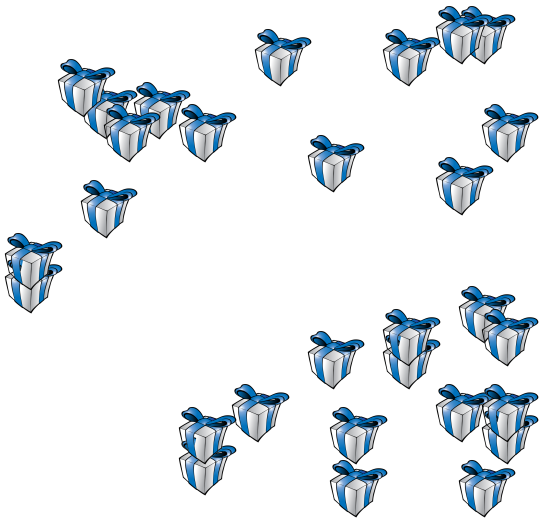

Hay 29 regalos en el grupo.

2.

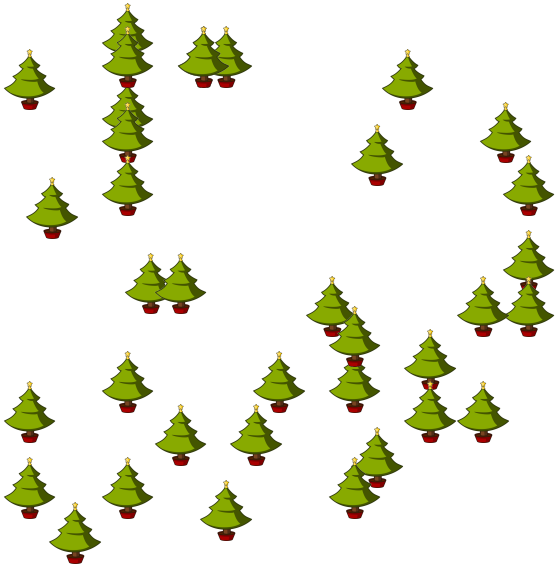

Hay 35 árboles de Navidad en el grupo.

3.

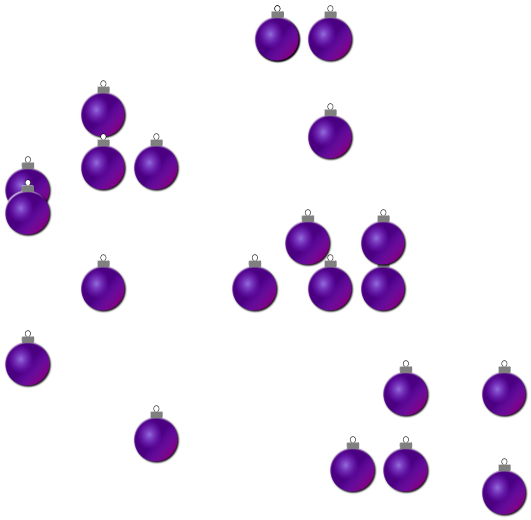

Hay 21 ornamentos en el grupo.

4.

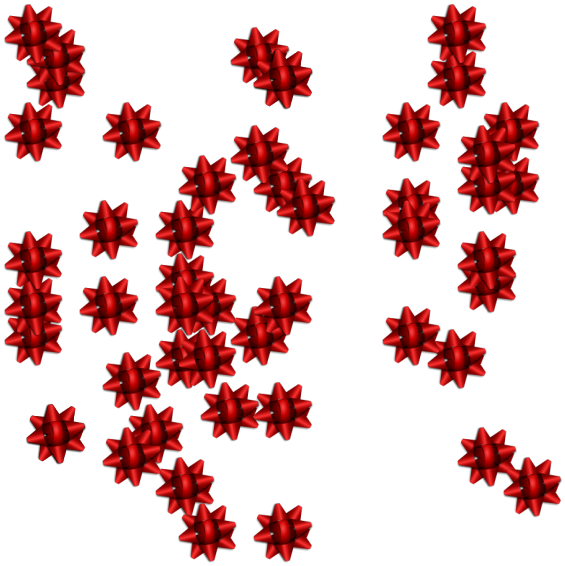

Hay 48 lazos en el grupo.

Contar Objetos de Navidad (D)

Nombre: _____ Fecha: _____

Cuenten cuántos objetos hay en cada grupo.

1.

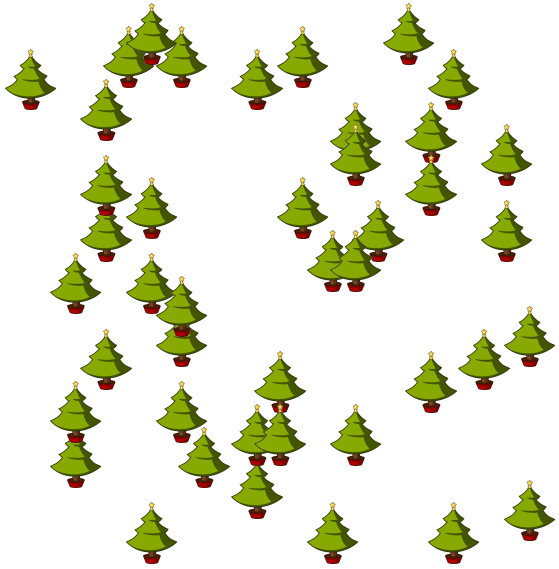

Hay _____ árboles de Navidad en el grupo.

2.

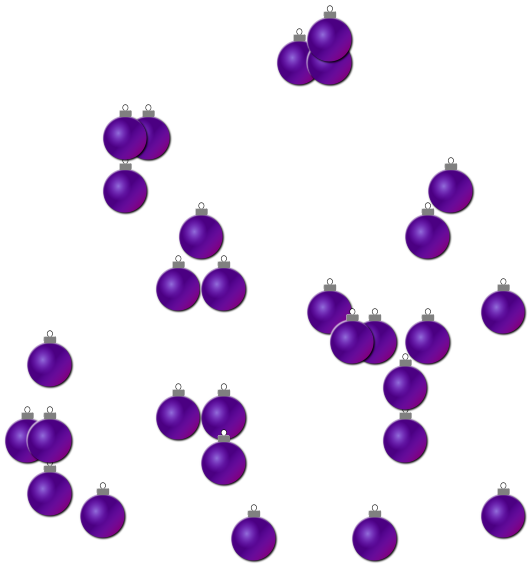

Hay _____ ornamentos en el grupo.

3.

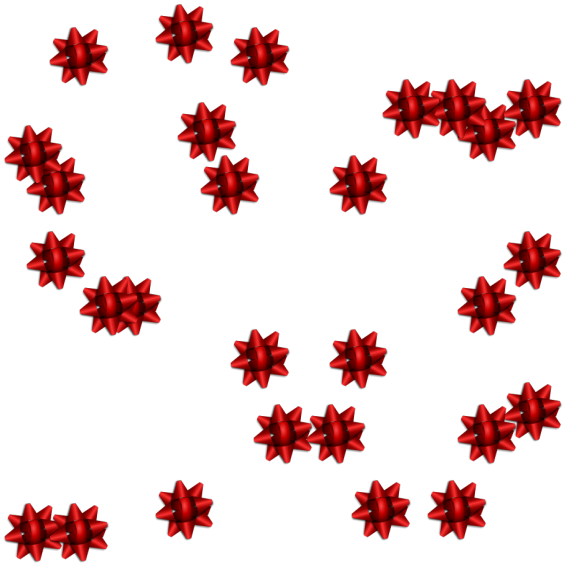

Hay _____ lazos en el grupo.

4.

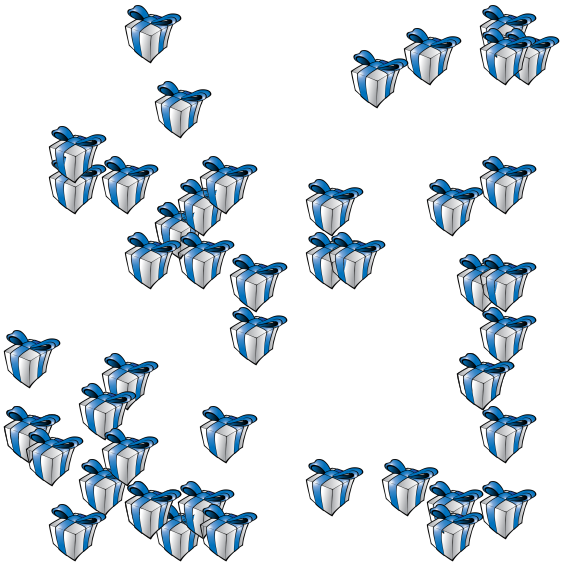

Hay _____ regalos en el grupo.

Contar Objetos de Navidad (D) Respuestas

Nombre: _____ Fecha: _____

Cuenten cuántos objetos hay en cada grupo.

1.

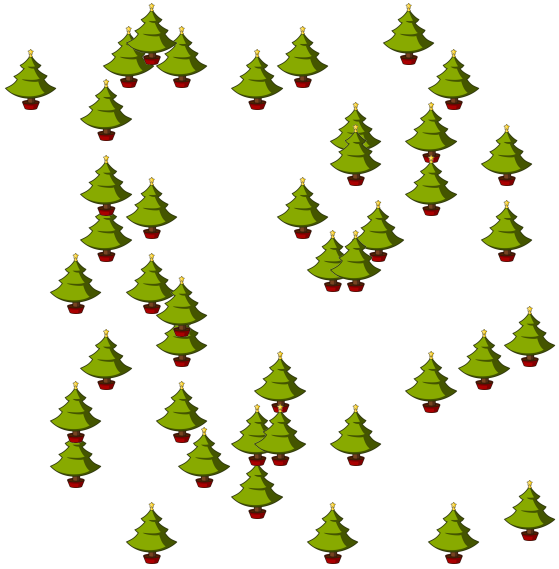

Hay 43 árboles de Navidad en el grupo.

2.

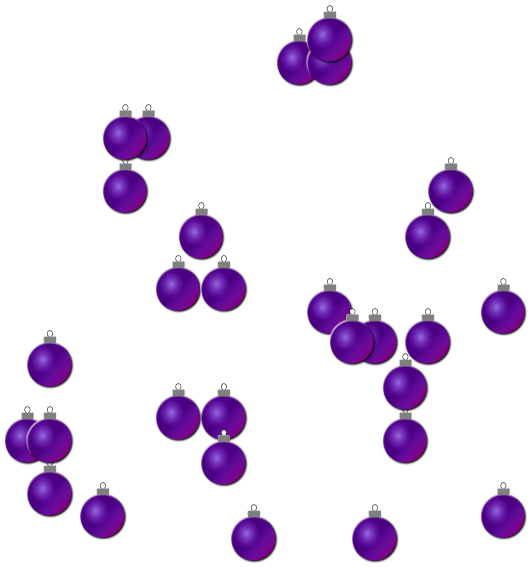

Hay 29 ornamentos en el grupo.

3.

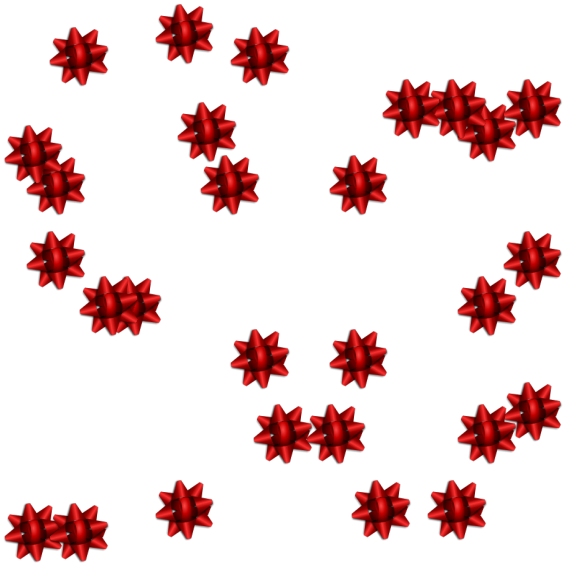

Hay 28 lazos en el grupo.

4.

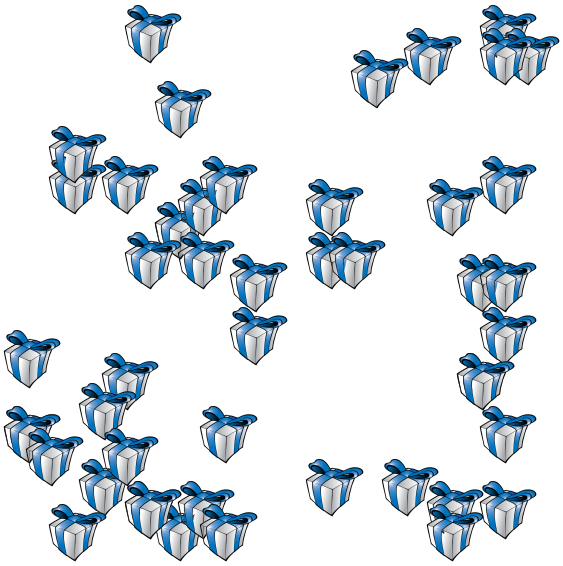

Hay 45 regalos en el grupo.

Contar Objetos de Navidad (E)

Nombre: _____ Fecha: _____

Cuenten cuántos objetos hay en cada grupo.

1.

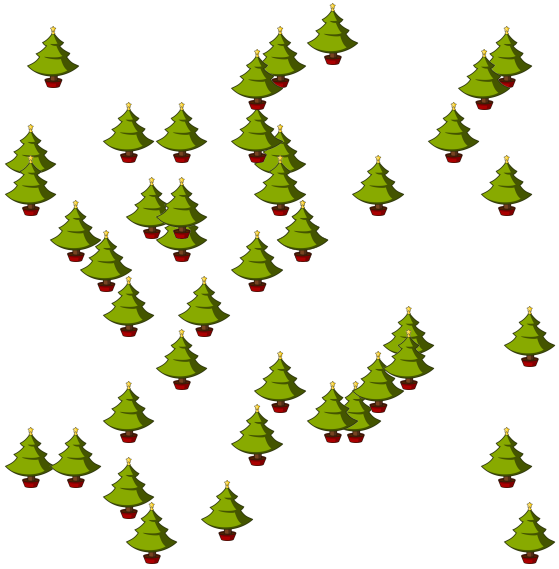

Hay _____ árboles de Navidad en el grupo.

2.

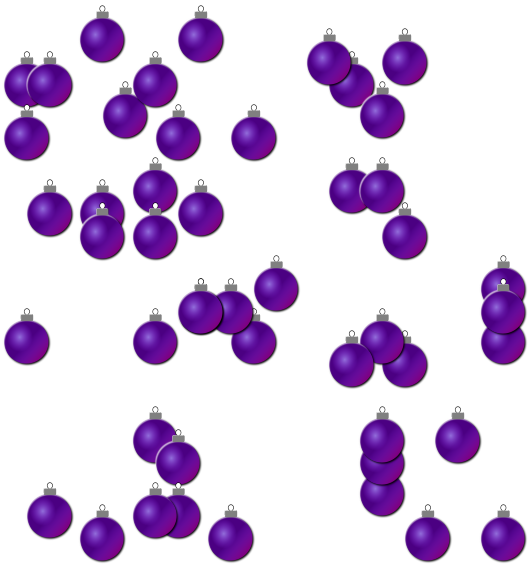

Hay _____ ornamentos en el grupo.

3.

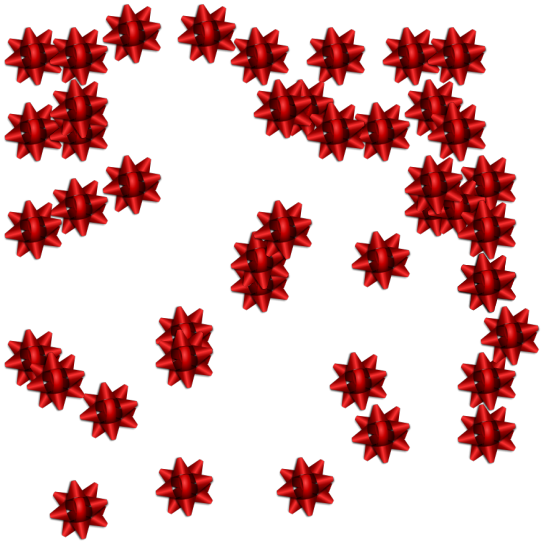

Hay _____ lazos en el grupo.

4.

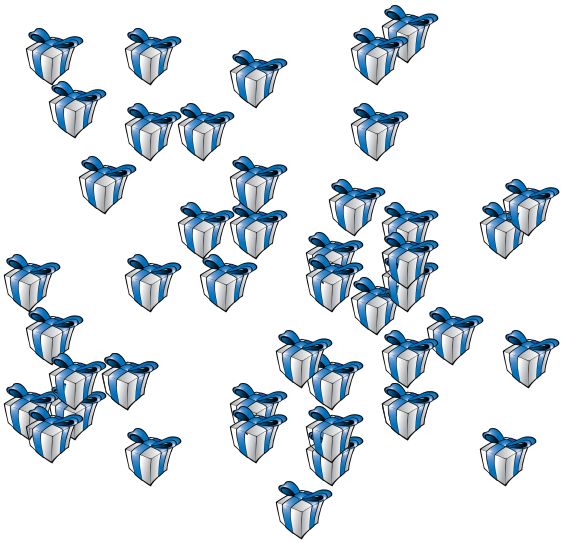

Hay _____ regalos en el grupo.

Contar Objetos de Navidad (E) Respuestas

Nombre: _____ Fecha: _____

Cuenten cuántos objetos hay en cada grupo.

1.

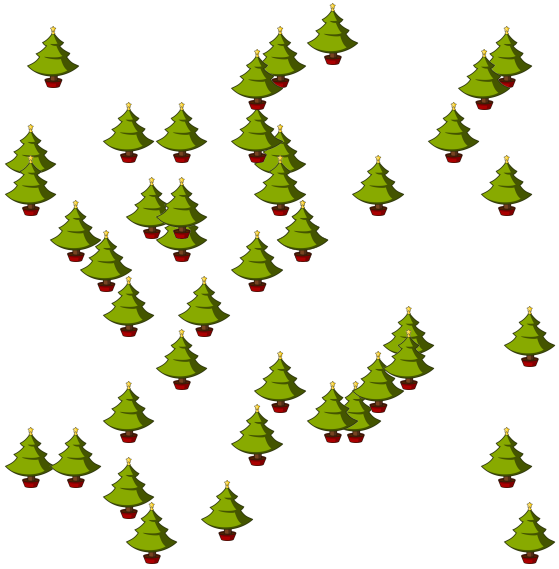

Hay __42__ árboles de Navidad en el grupo.

2.

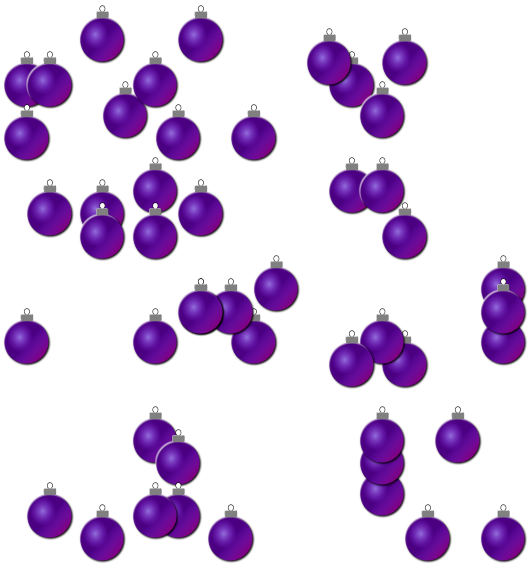

Hay __47__ ornamentos en el grupo.

3.

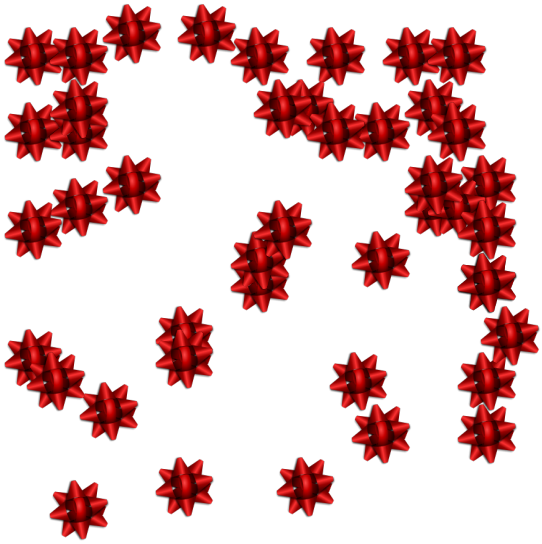

Hay __43__ lazos en el grupo.

4.

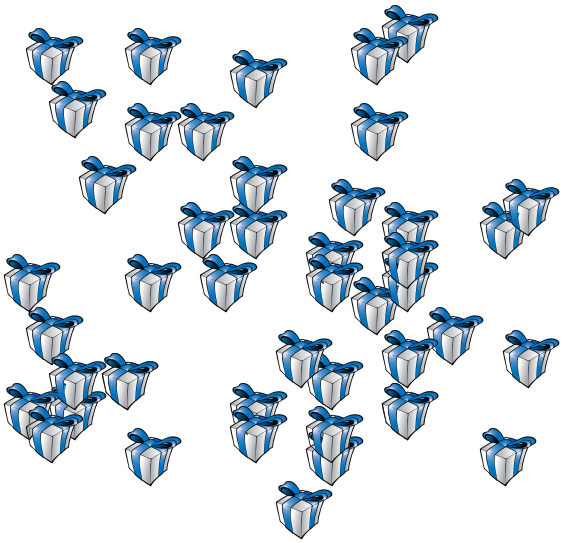

Hay __44__ regalos en el grupo.

Contar Objetos de Navidad (F)

Nombre: _____ Fecha: _____

Cuenten cuántos objetos hay en cada grupo.

1.

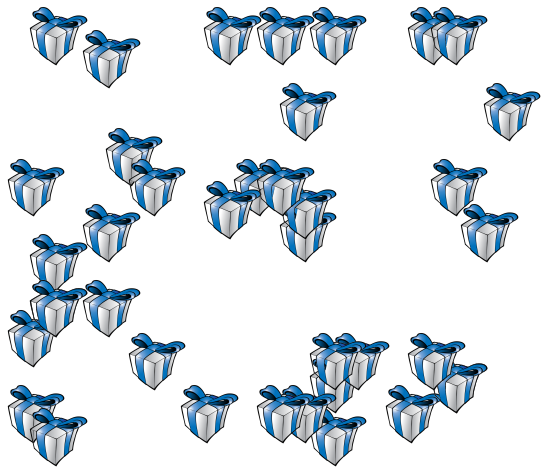

Hay _____ regalos en el grupo.

2.

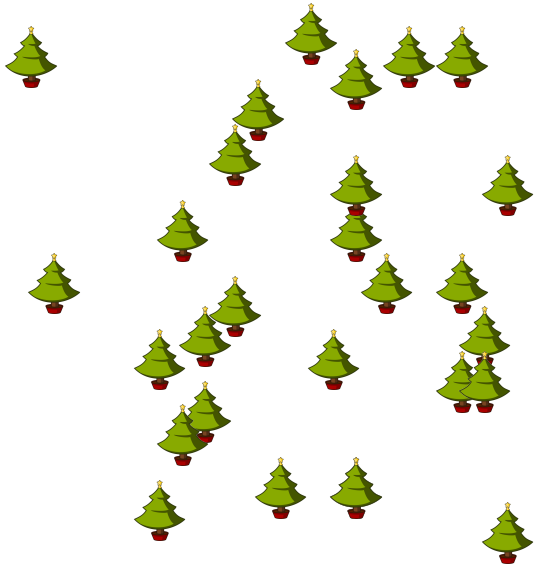

Hay _____ árboles de Navidad en el grupo.

3.

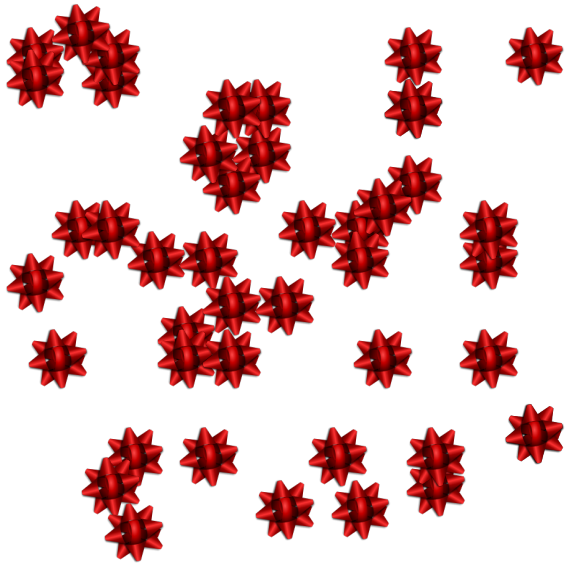

Hay _____ lazos en el grupo.

4.

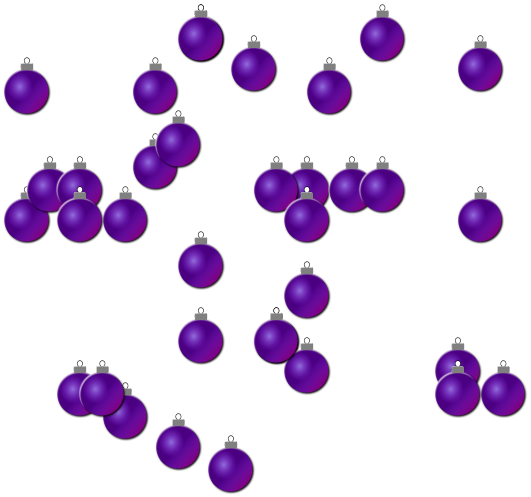

Hay _____ ornamentos en el grupo.

Contar Objetos de Navidad (F) Respuestas

Nombre: _____ Fecha: _____

Cuenten cuántos objetos hay en cada grupo.

1.

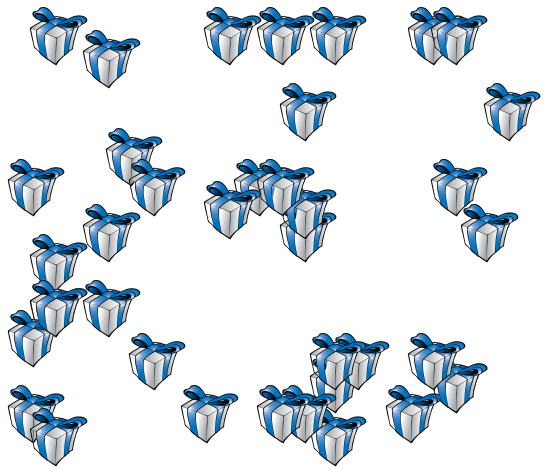

Hay 37 regalos en el grupo.

2.

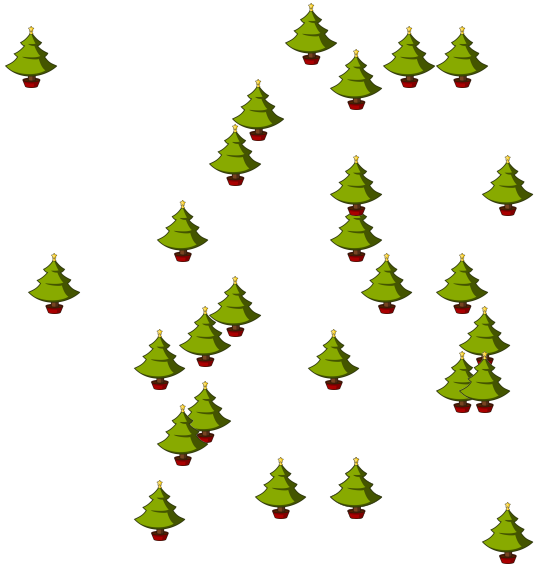

Hay 27 árboles de Navidad en el grupo.

3.

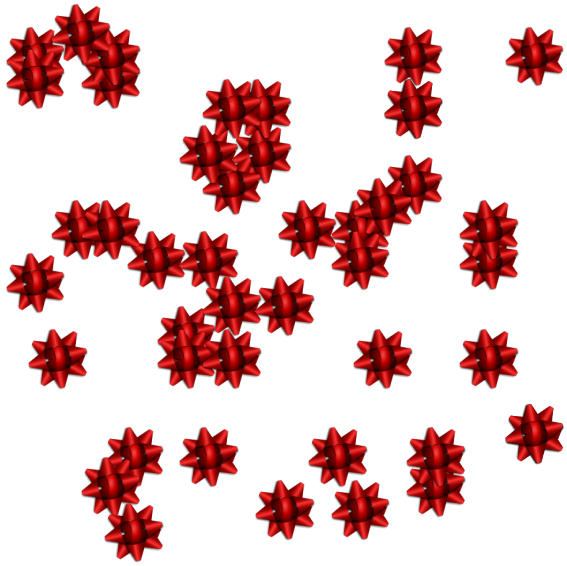

Hay 43 lazos en el grupo.

4.

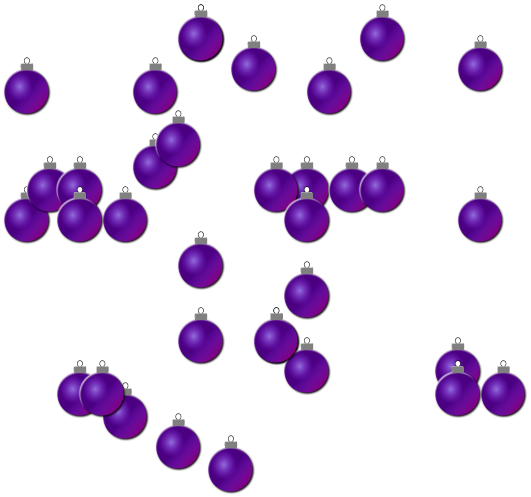

Hay 33 ornamentos en el grupo.

Contar Objetos de Navidad (G)

Nombre: _____ Fecha: _____

Cuenten cuántos objetos hay en cada grupo.

1.

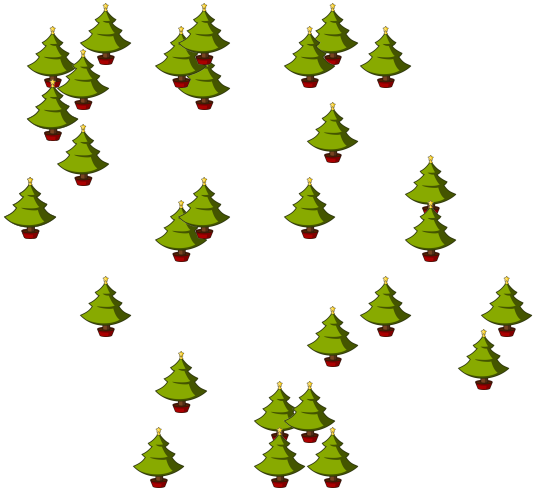

Hay _____ árboles de Navidad en el grupo.

2.

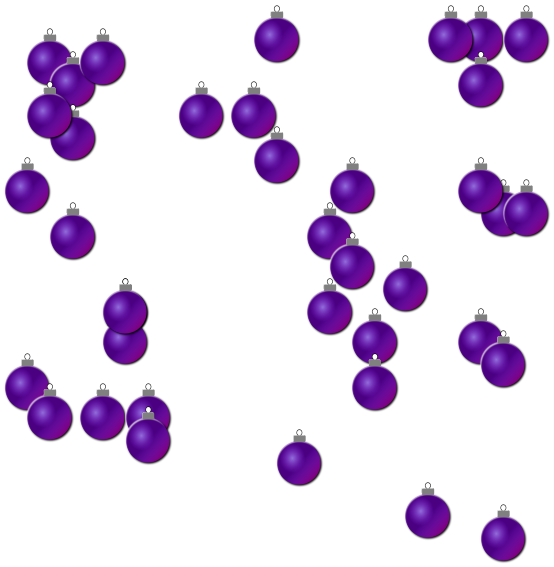

Hay _____ ornamentos en el grupo.

3.

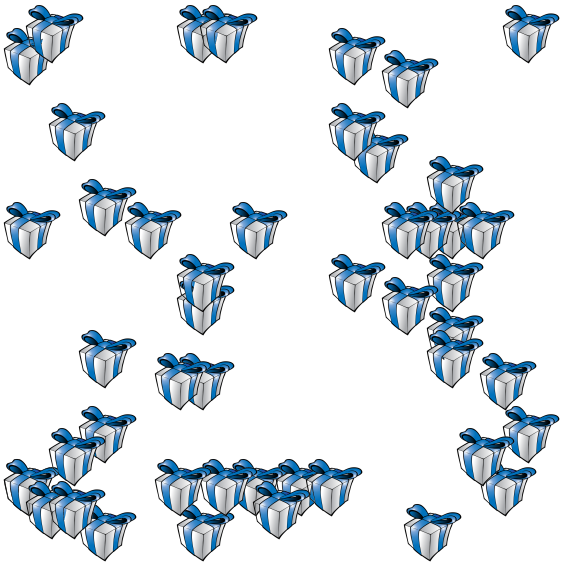

Hay _____ regalos en el grupo.

4.

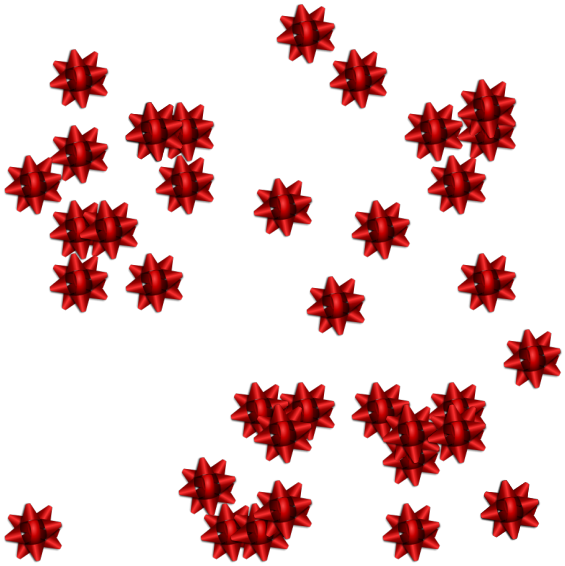

Hay _____ lazos en el grupo.

Contar Objetos de Navidad (G) Respuestas

Nombre: _____ Fecha: _____

Cuenten cuántos objetos hay en cada grupo.

1.

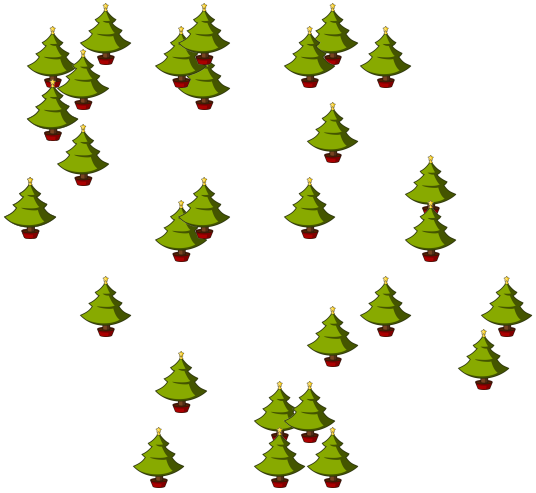

Hay __29__ árboles de Navidad en el grupo.

2.

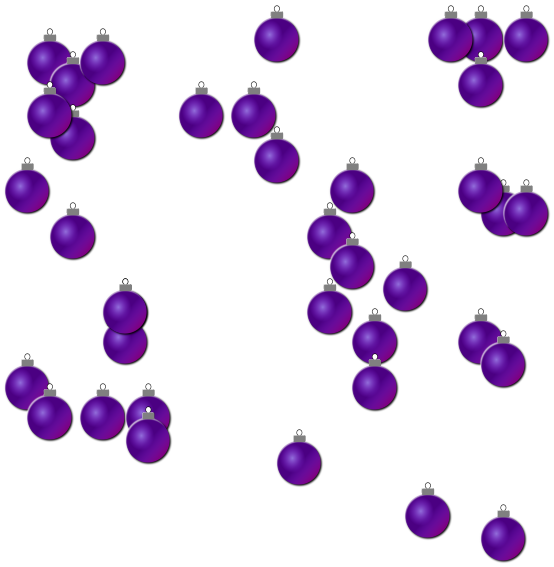

Hay __37__ ornamentos en el grupo.

3.

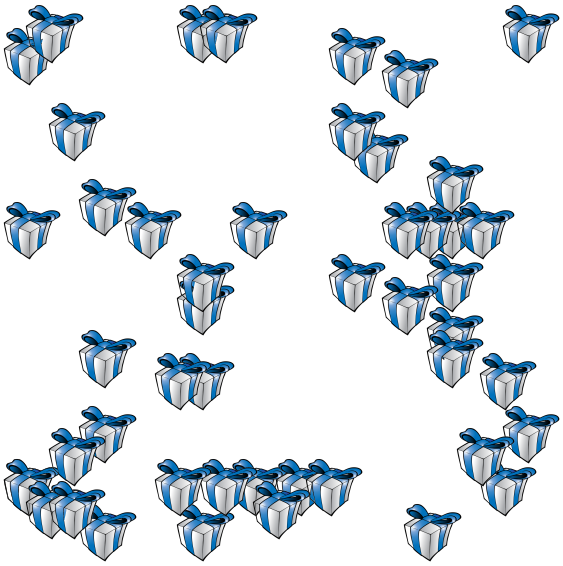

Hay __47__ regalos en el grupo.

4.

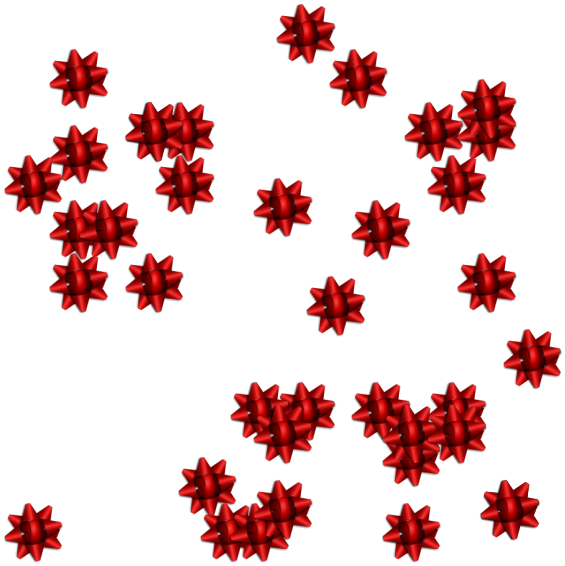

Hay __37__ lazos en el grupo.

Contar Objetos de Navidad (H)

Nombre: _____ Fecha: _____

Cuenten cuántos objetos hay en cada grupo.

1.

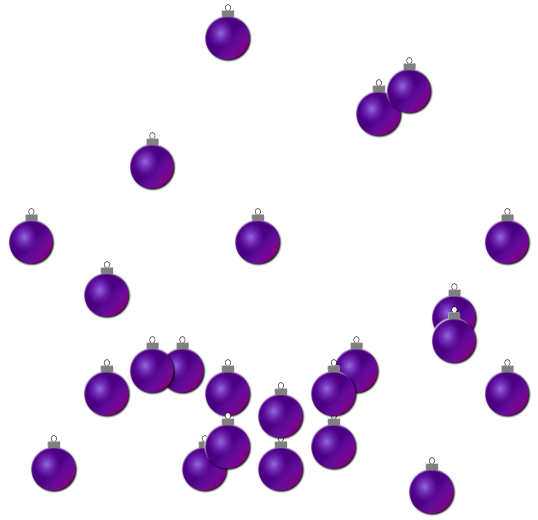

Hay _____ ornamentos en el grupo.

2.

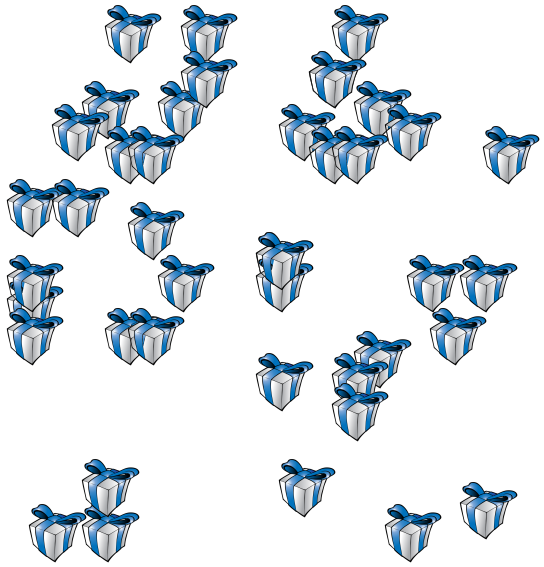

Hay _____ regalos en el grupo.

3.

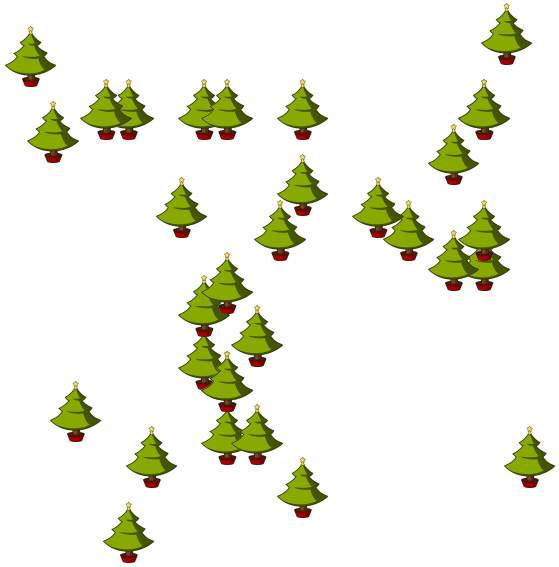

Hay _____ árboles de Navidad en el grupo.

4.

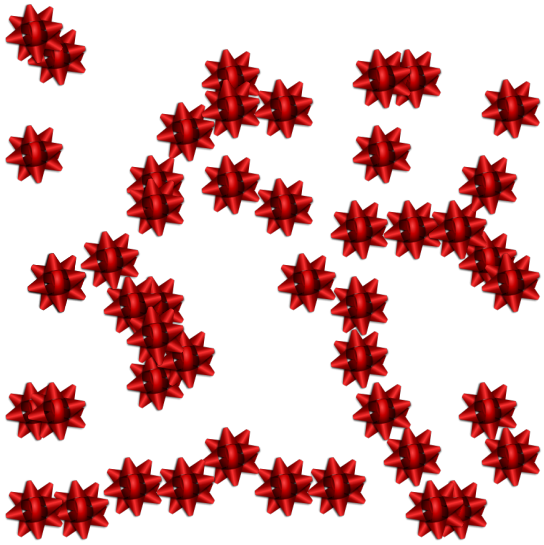

Hay _____ lazos en el grupo.

Contar Objetos de Navidad (H) Respuestas

Nombre: _____ Fecha: _____

Cuenten cuántos objetos hay en cada grupo.

1.

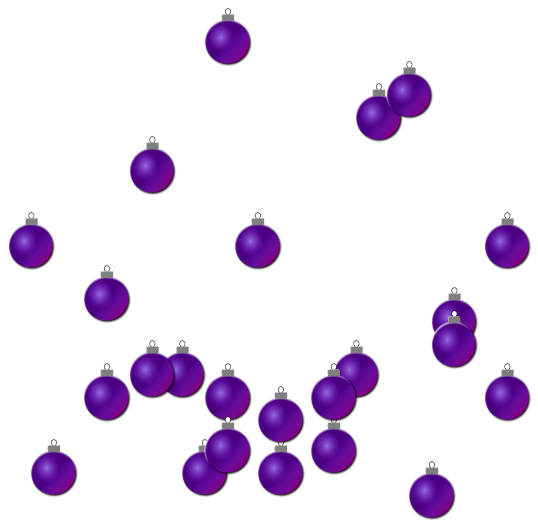

Hay __24__ ornamentos en el grupo.

2.

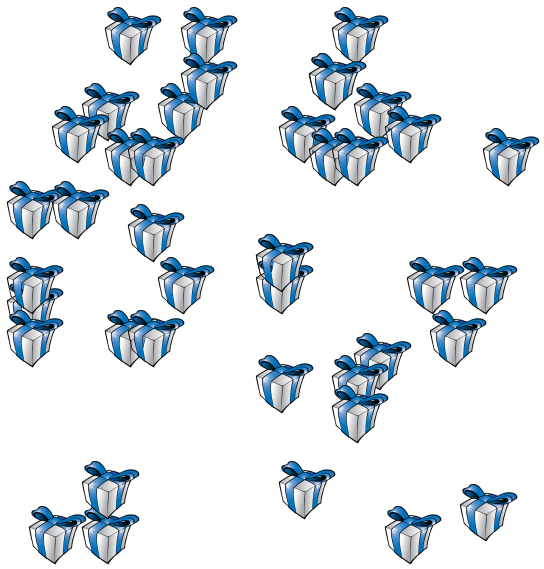

Hay __40__ regalos en el grupo.

3.

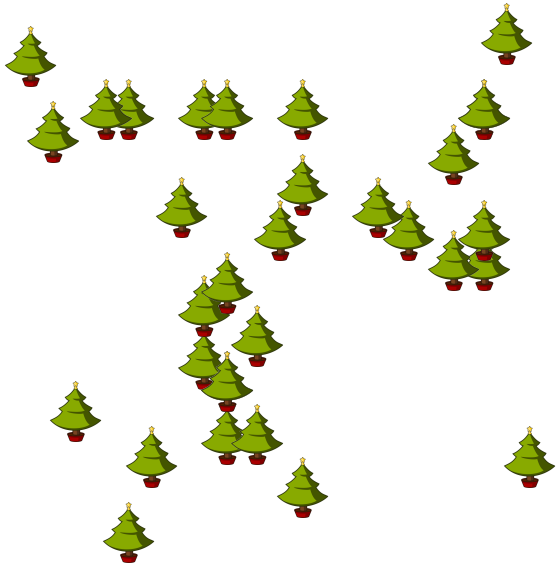

Hay __31__ árboles de Navidad en el grupo.

4.

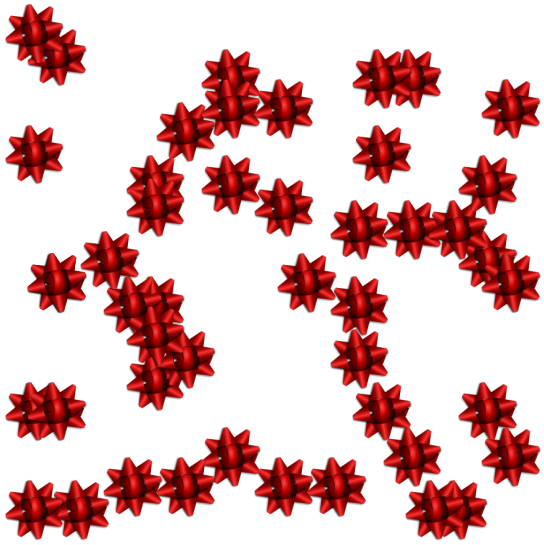

Hay __46__ lazos en el grupo.

Contar Objetos de Navidad (I)

Nombre: _____ Fecha: _____

Cuenten cuántos objetos hay en cada grupo.

1.

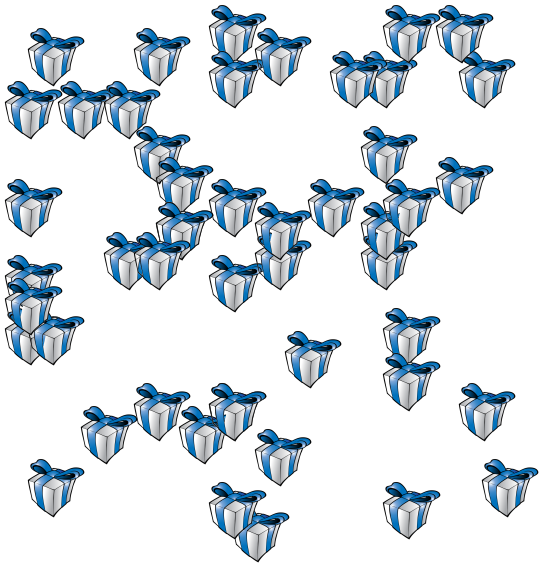

Hay _____ regalos en el grupo.

2.

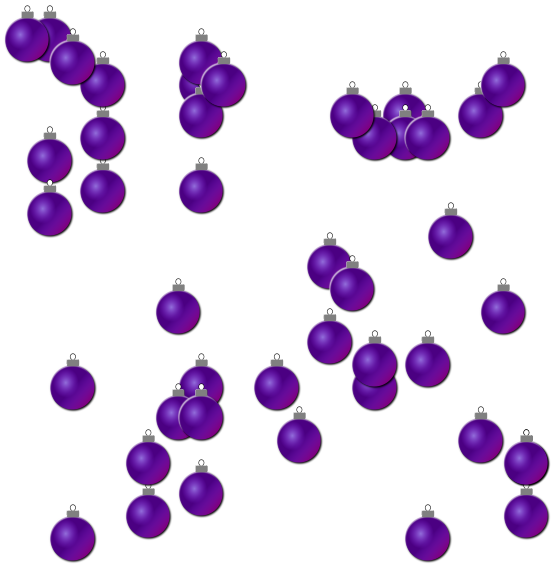

Hay _____ ornamentos en el grupo.

3.

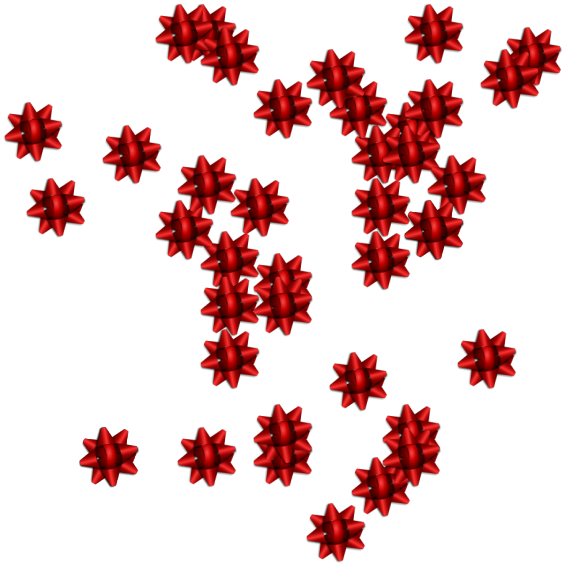

Hay _____ lazos en el grupo.

4.

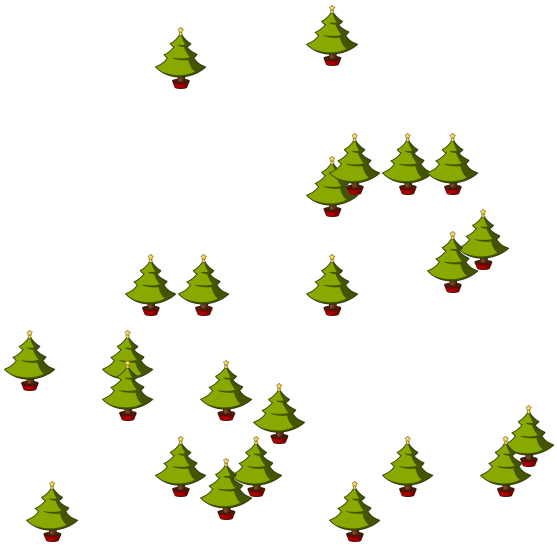

Hay _____ árboles de Navidad en el grupo.

Contar Objetos de Navidad (I) Respuestas

Nombre: _____ Fecha: _____

Cuenten cuántos objetos hay en cada grupo.

1.

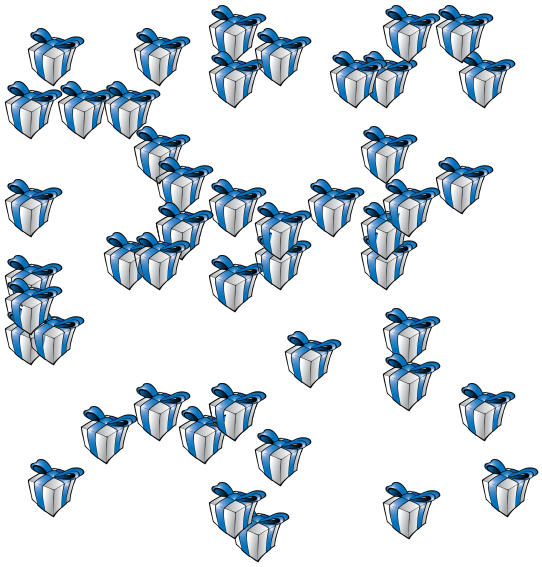

Hay 47 regalos en el grupo.

2.

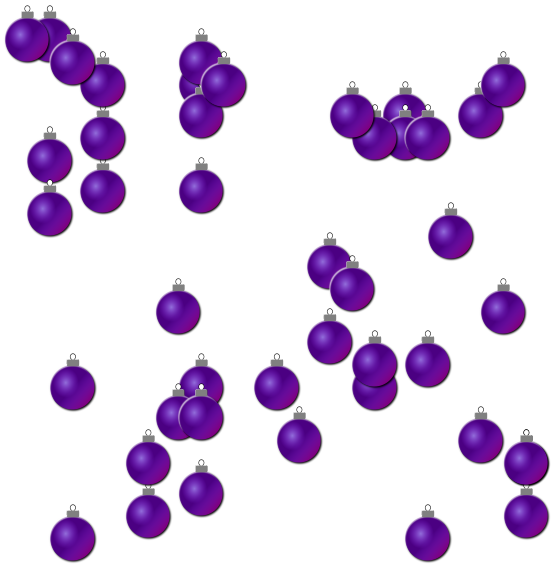

Hay 43 ornamentos en el grupo.

3.

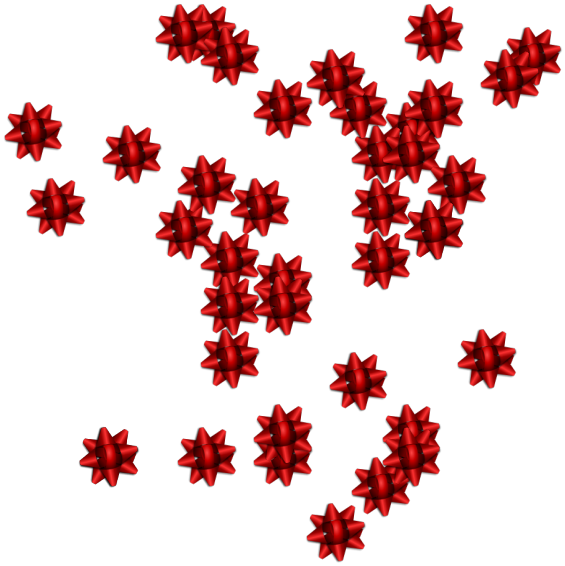

Hay 38 lazos en el grupo.

4.

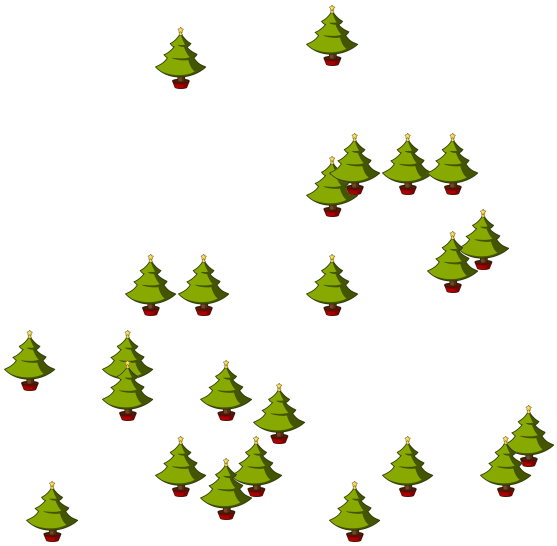

Hay 24 árboles de Navidad en el grupo.

Contar Objetos de Navidad (J)

Nombre: _____ Fecha: _____

Cuenten cuántos objetos hay en cada grupo.

1.

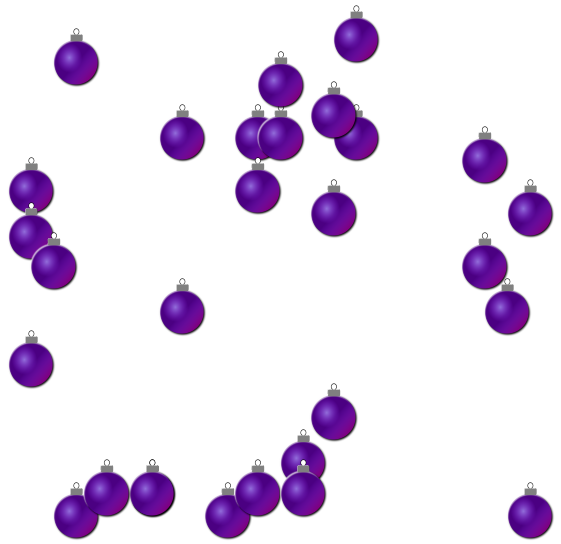

Hay _____ ornamentos en el grupo.

2.

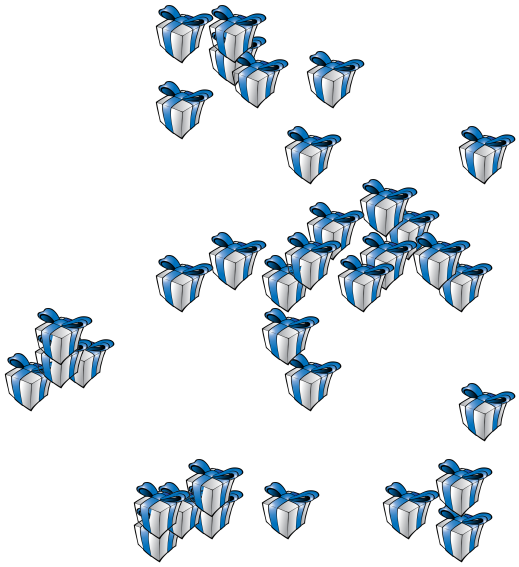

Hay _____ regalos en el grupo.

3.

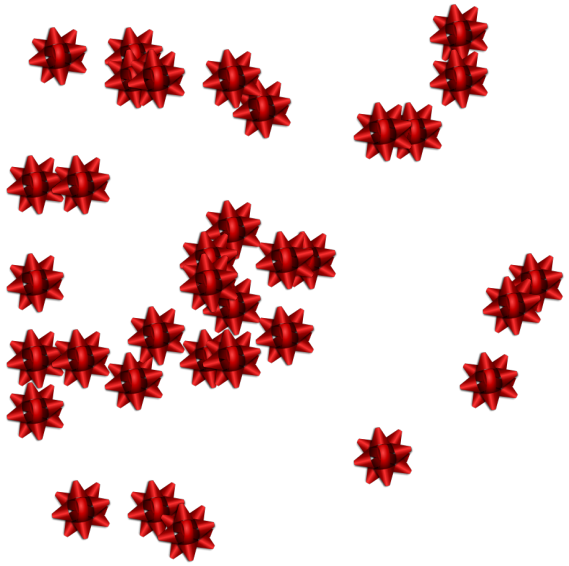

Hay _____ lazos en el grupo.

4.

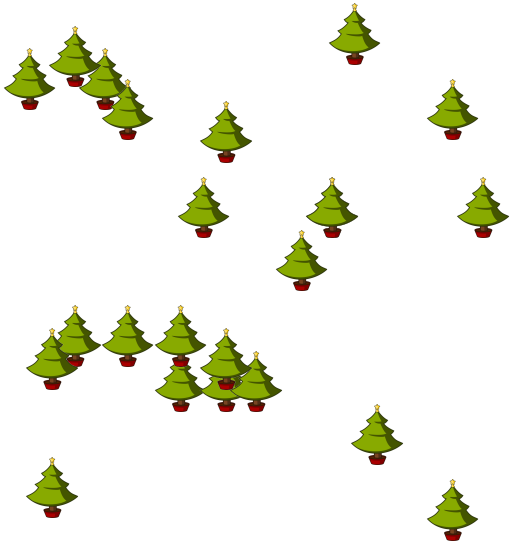

Hay _____ árboles de Navidad en el grupo.

Contar Objetos de Navidad (J) Respuestas

Nombre: _____ Fecha: _____

Cuenten cuántos objetos hay en cada grupo.

1.

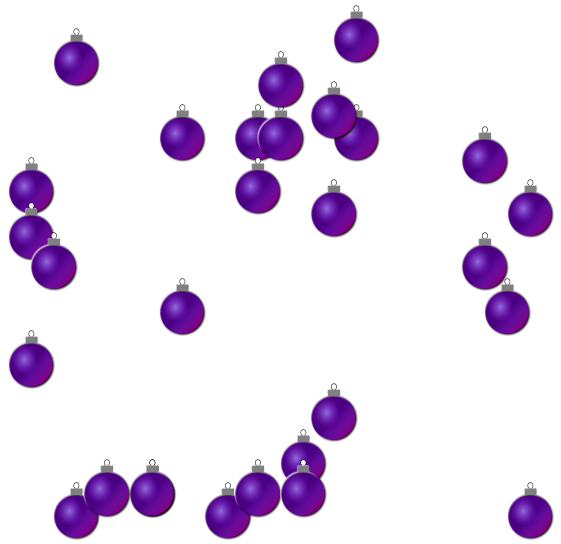

Hay 28 ornamentos en el grupo.

2.

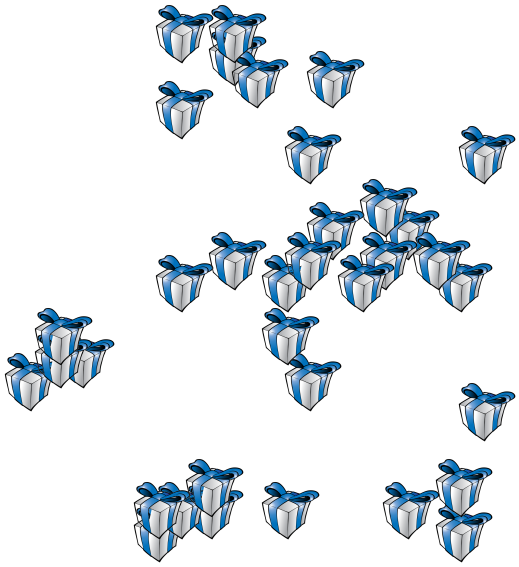

Hay 35 regalos en el grupo.

3.

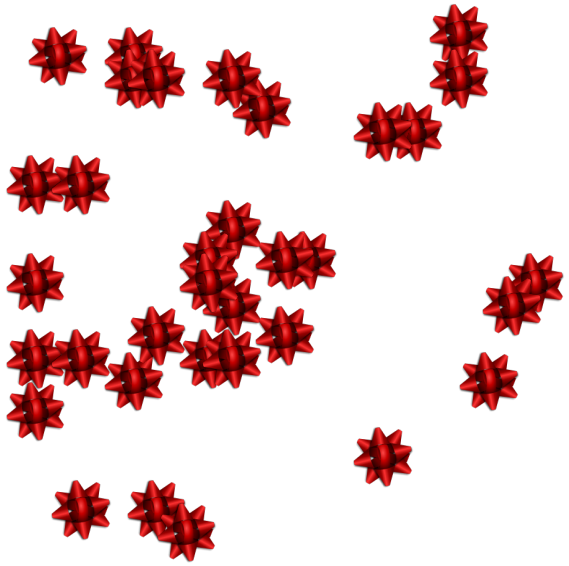

Hay 34 lazos en el grupo.

4.

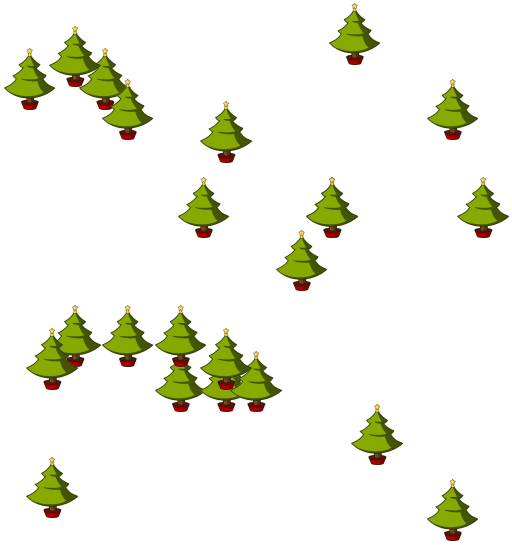

Hay 22 árboles de Navidad en el grupo.