Proporciones de Verano (J)

Escriba cada proporción en números, y simplifique de ser necesario.

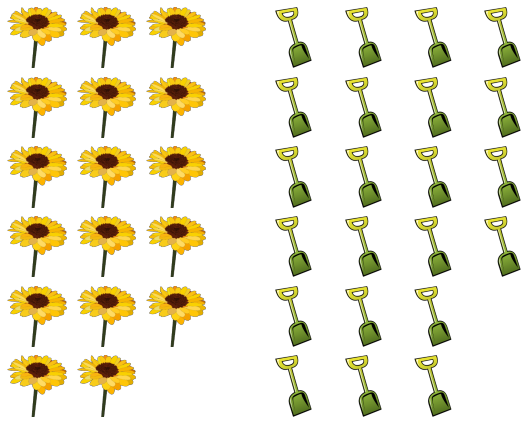

: =

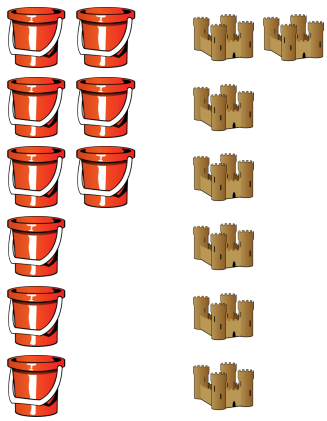

: =

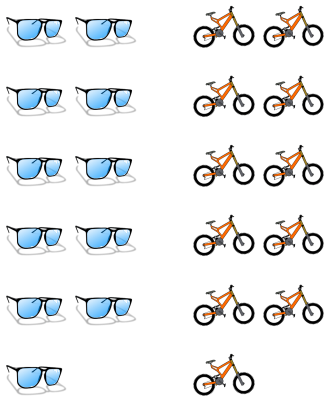

: =

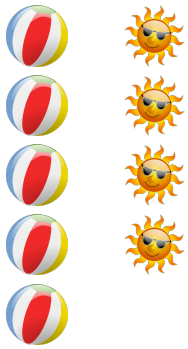

: =

Proporciones de Verano (J) Respuestas

Escriba cada proporción en números, y simplifique de ser necesario.

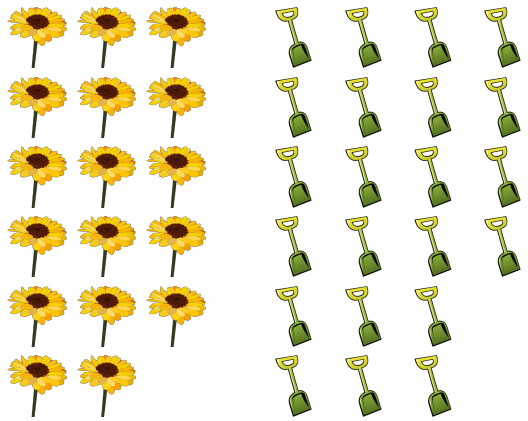

: = 17 : 22

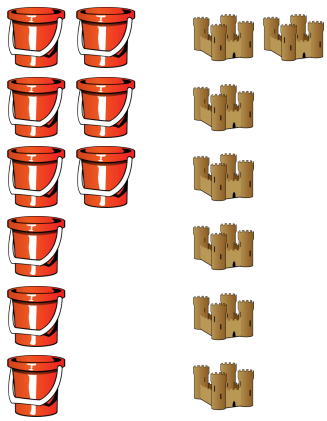

: = 9 : 7

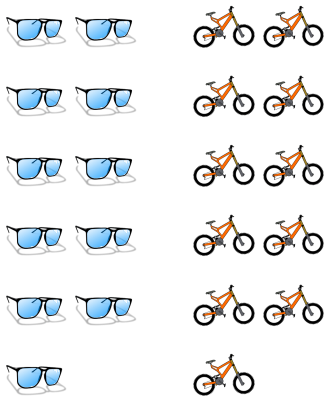

: = 11 : 11
= 1 : 1

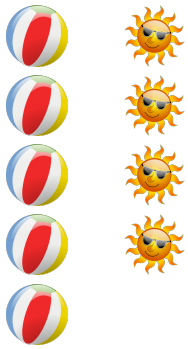

: = 5 : 4